PHÒNG GIÁO DỤC VÀ ĐÀO TẠO QUẬN LONG BIÊN
TRƯỜNG MẦM NON SƠN CA

Lĩnh vực phát triển nhận thức

LÀM QUEN VỚI TOÁN

Đề tài: Nhận biết, phân biệt hình tròn - hình tam giác

Lứa tuổi: 3 - 4 tuổi

Năm học: 2022 - 2023

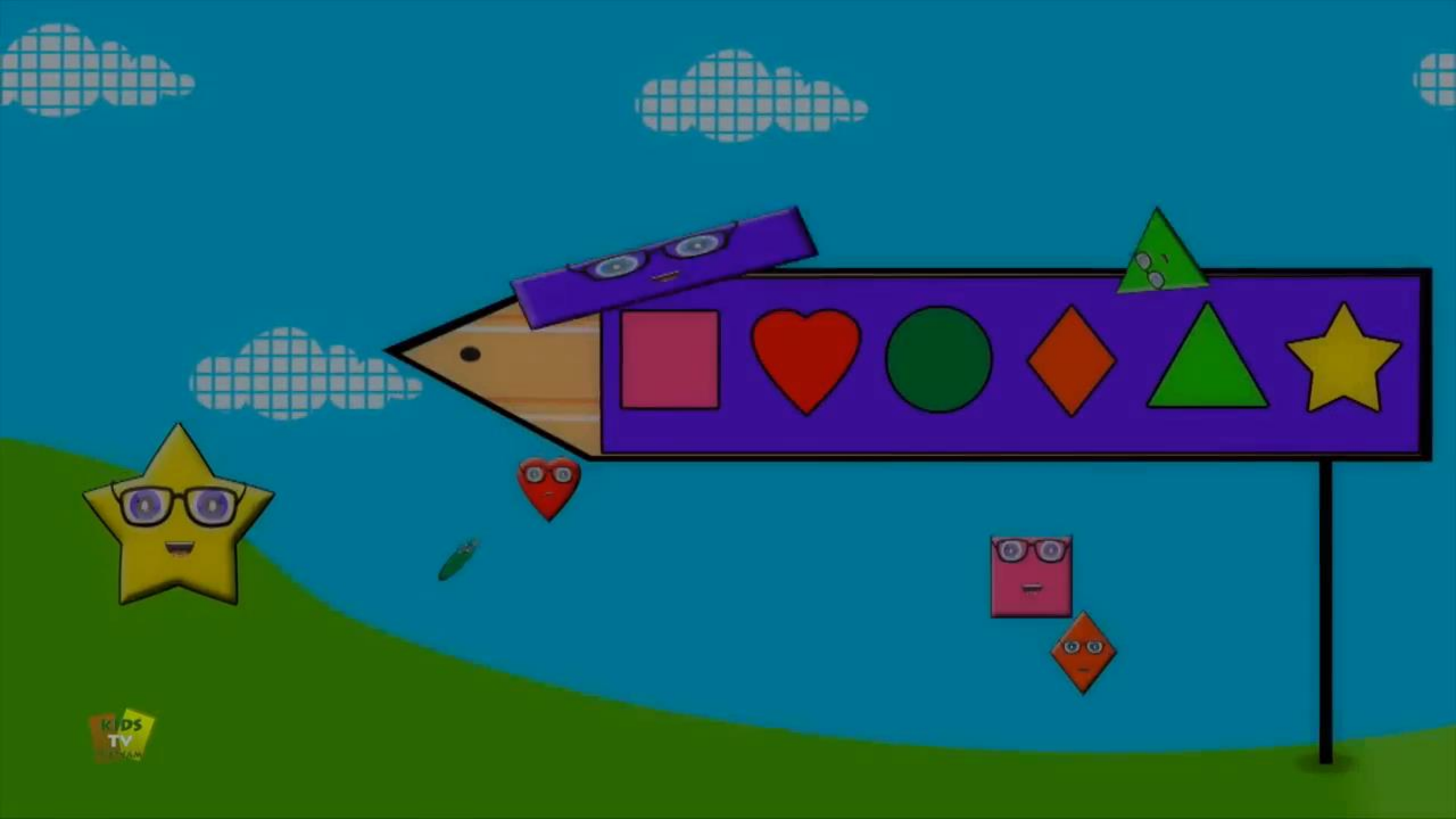
KIDS
TV

HÌNH HỌC BÉ YÊU

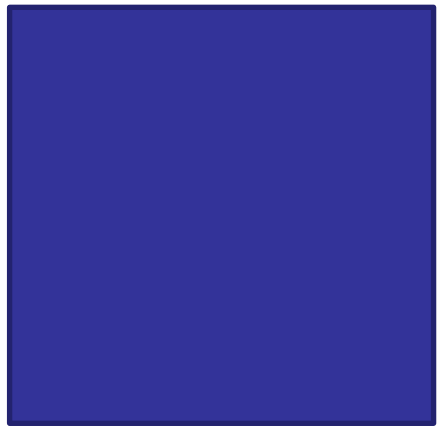

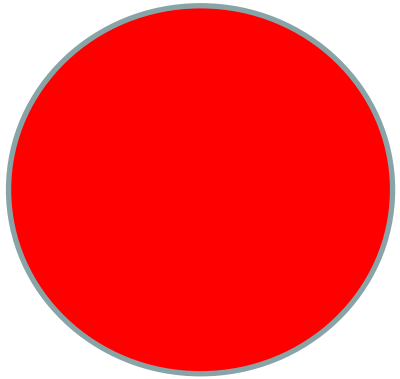

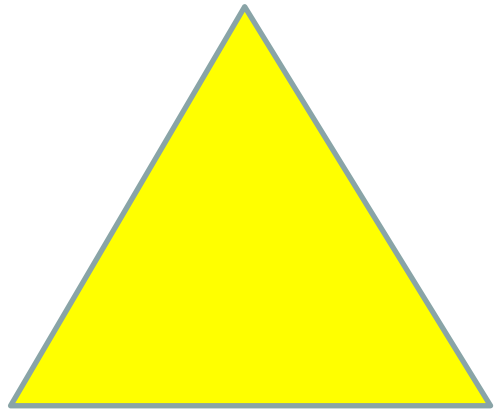

Ôn nhận biết hình tròn, hình tam giác.

Bé hãy tìm đồ vật có dạng hình tròn nhé.

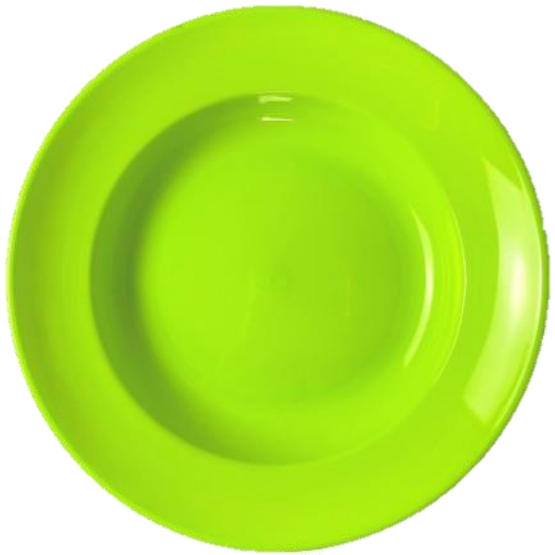

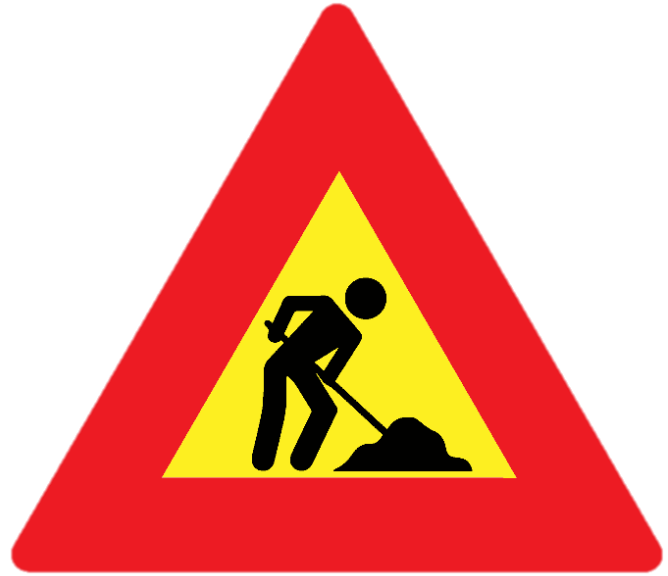

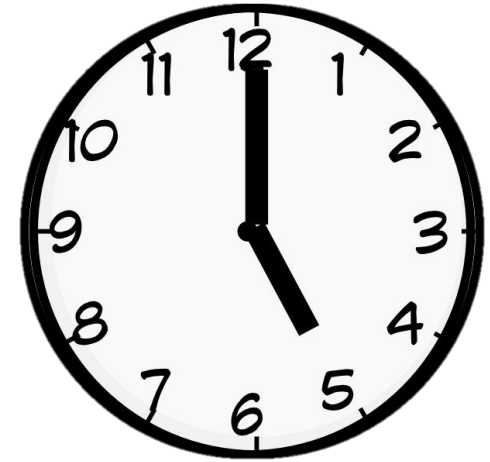

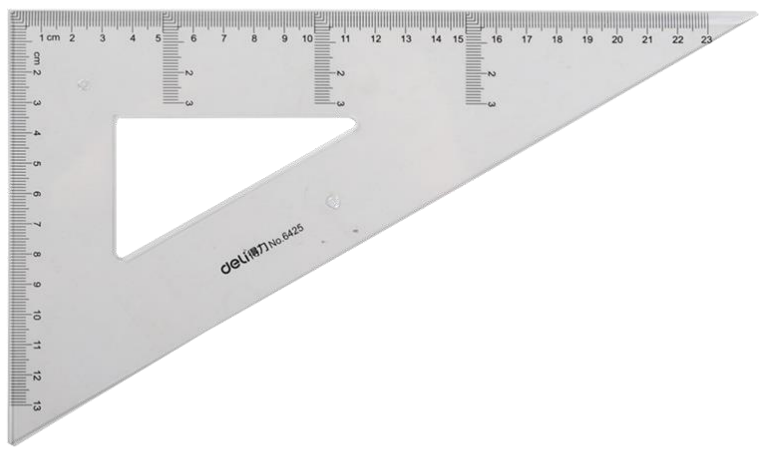

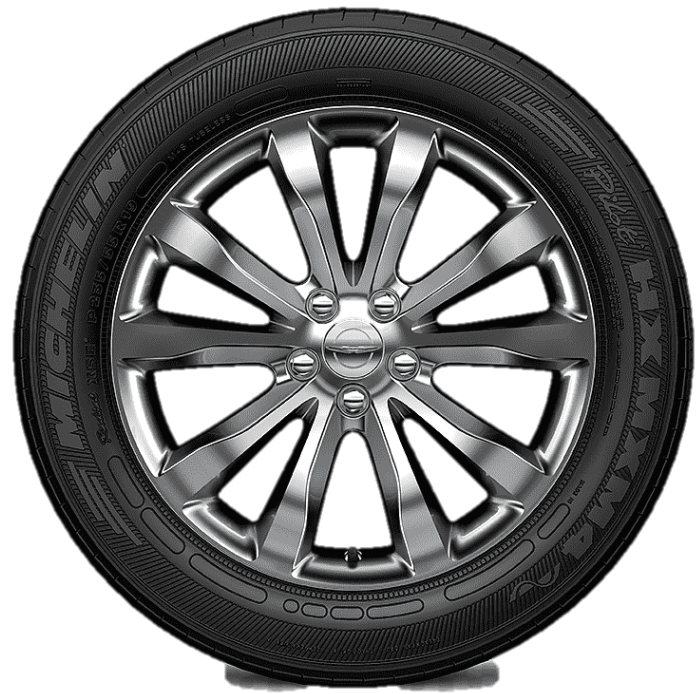

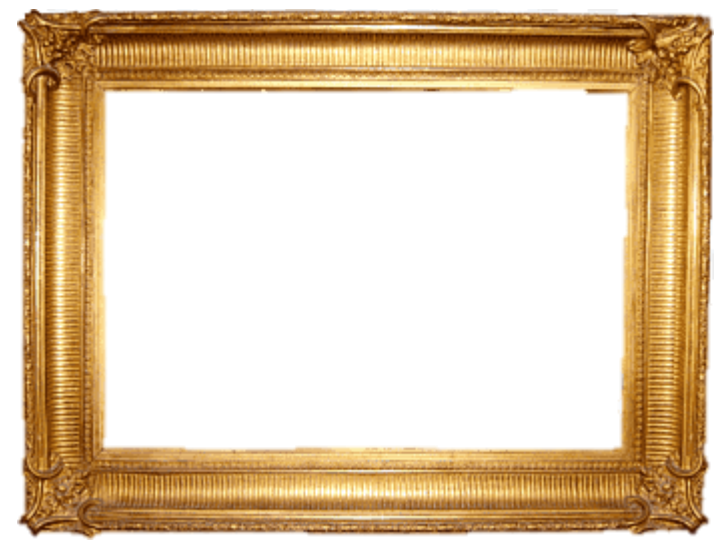

Đồ vật có dạng hình tròn là:

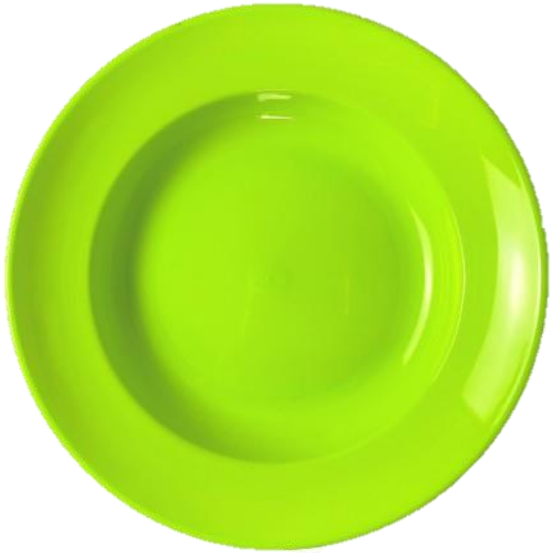

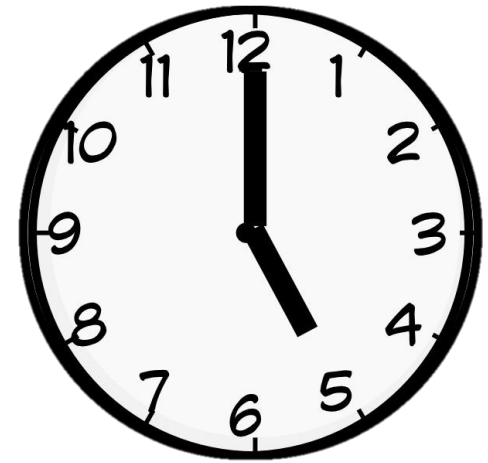

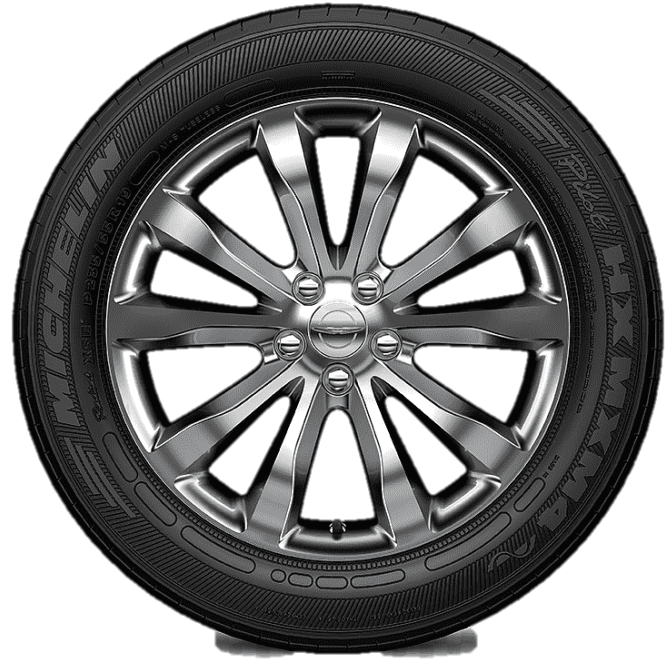

Bé hãy tìm đồ vật có dạng hình tam giác.

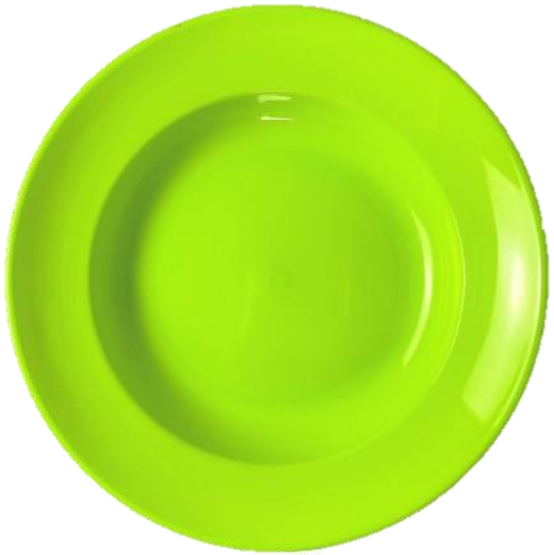

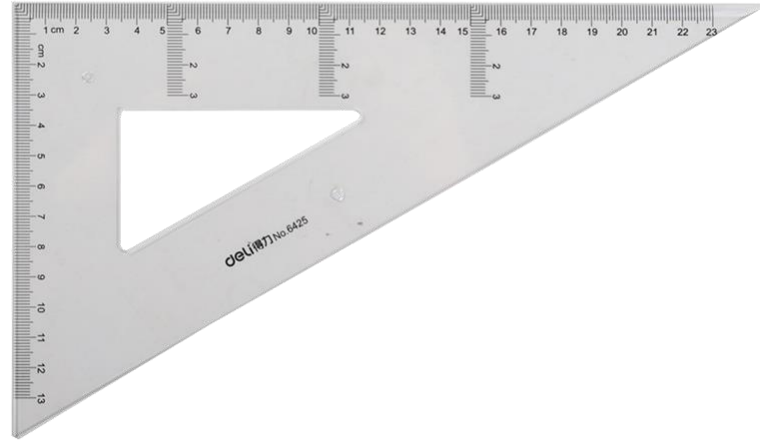

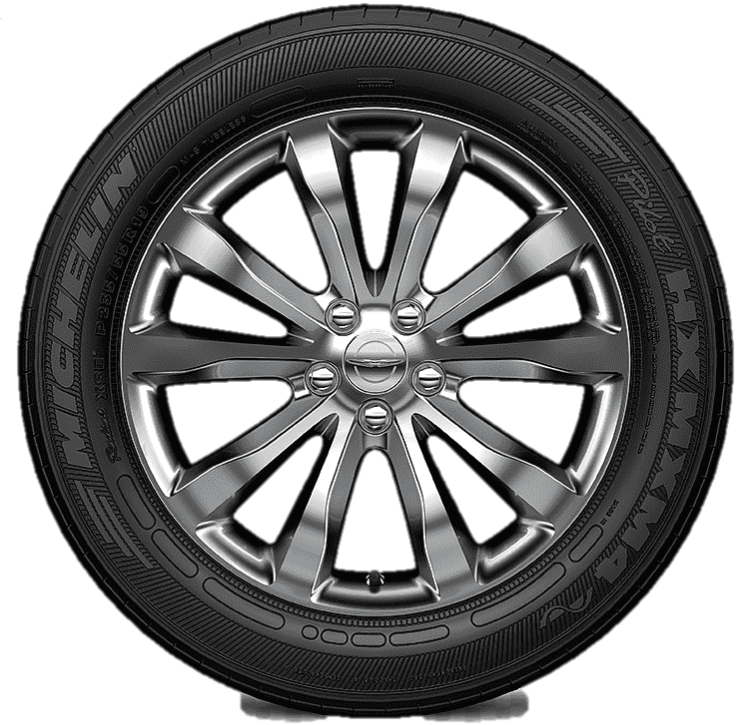

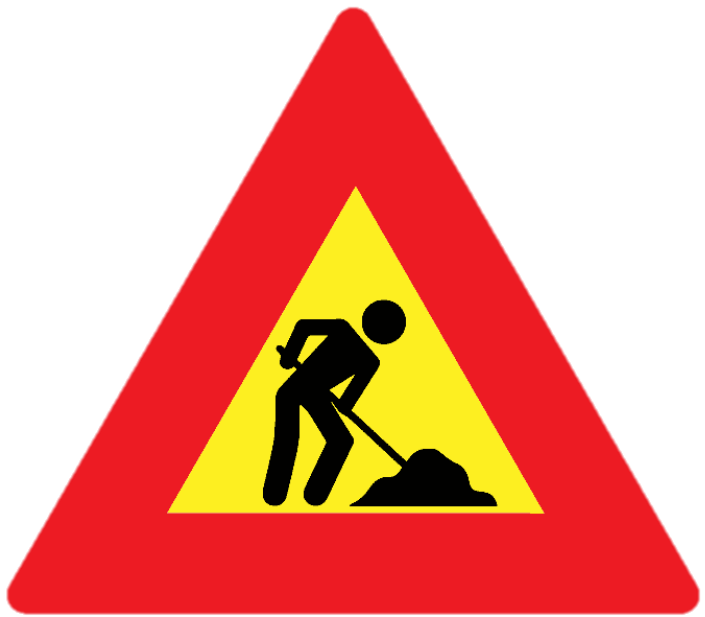

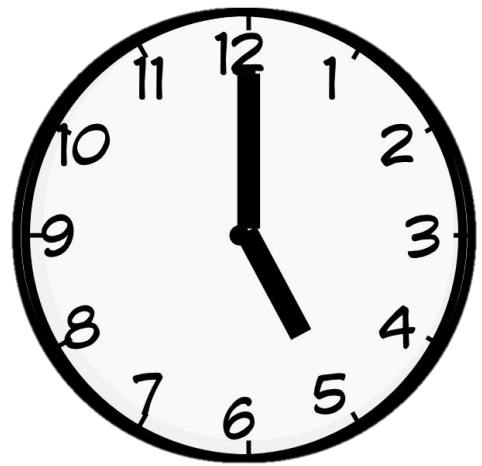

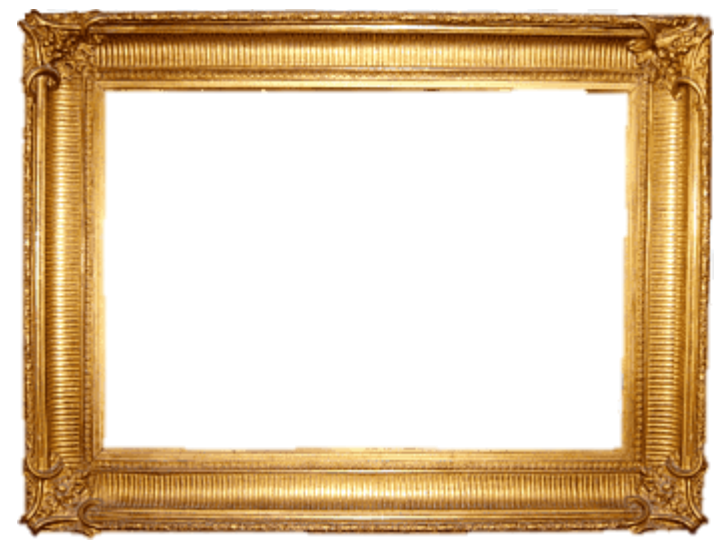

Đồ vật có dạng hình tam giác là:

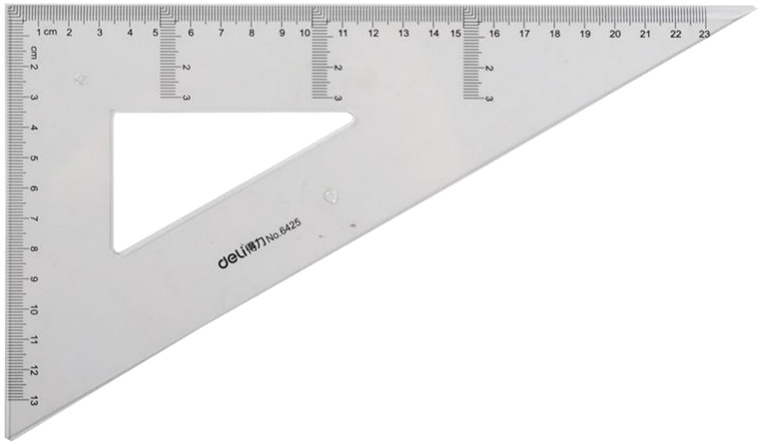

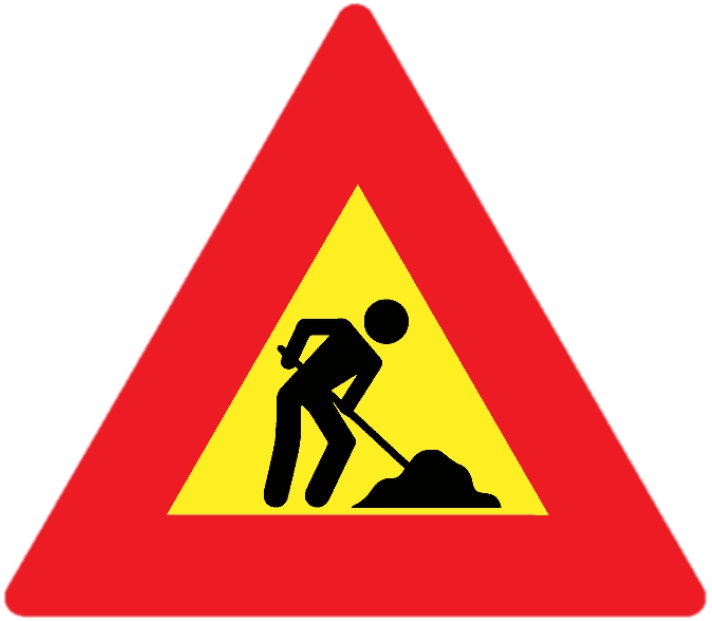

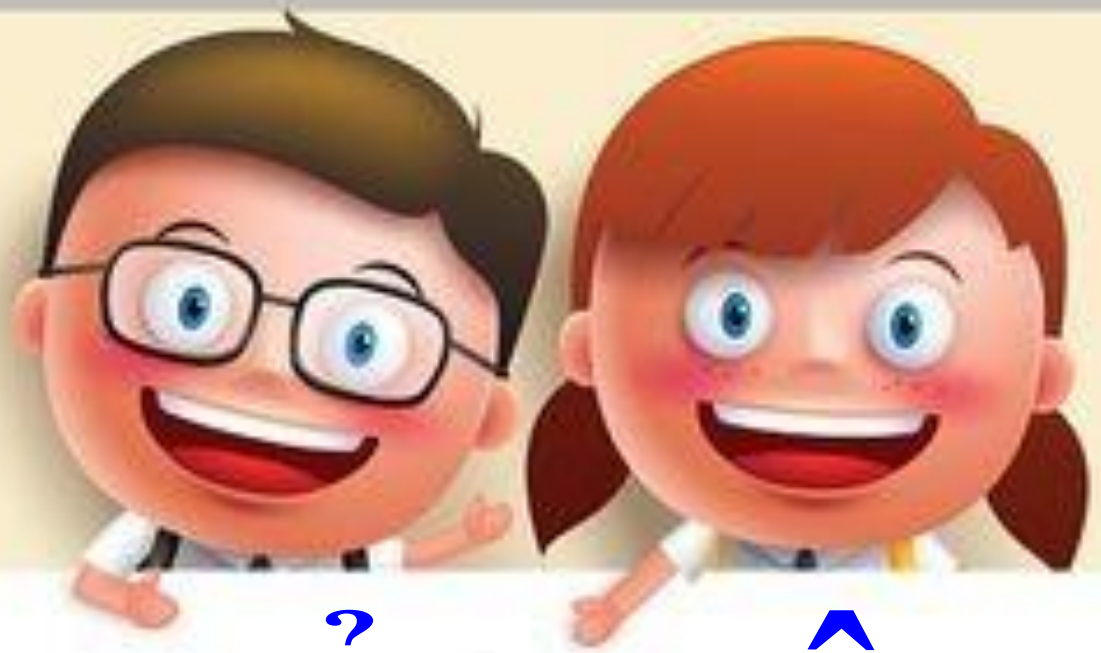

DẠY TRẺ PHÂN BIỆT

HÌNH TRÒN, HÌNH TAM GIÁC

msofficeskills.com

ĐÂY LÀ HÌNH GÌ ?

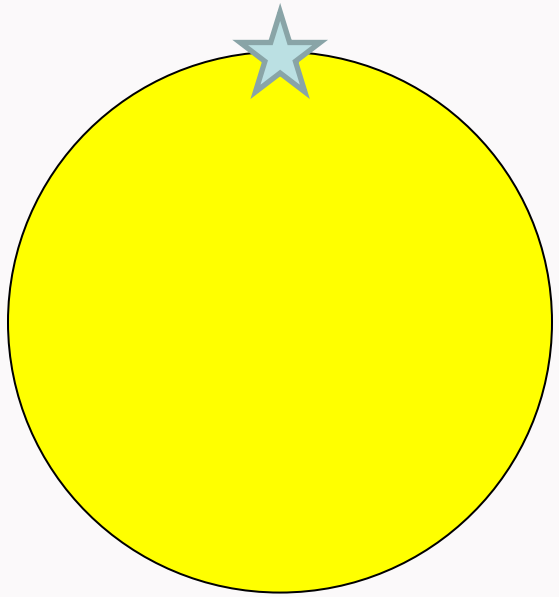

HÌNH TRÒN

xxjxsj.cn

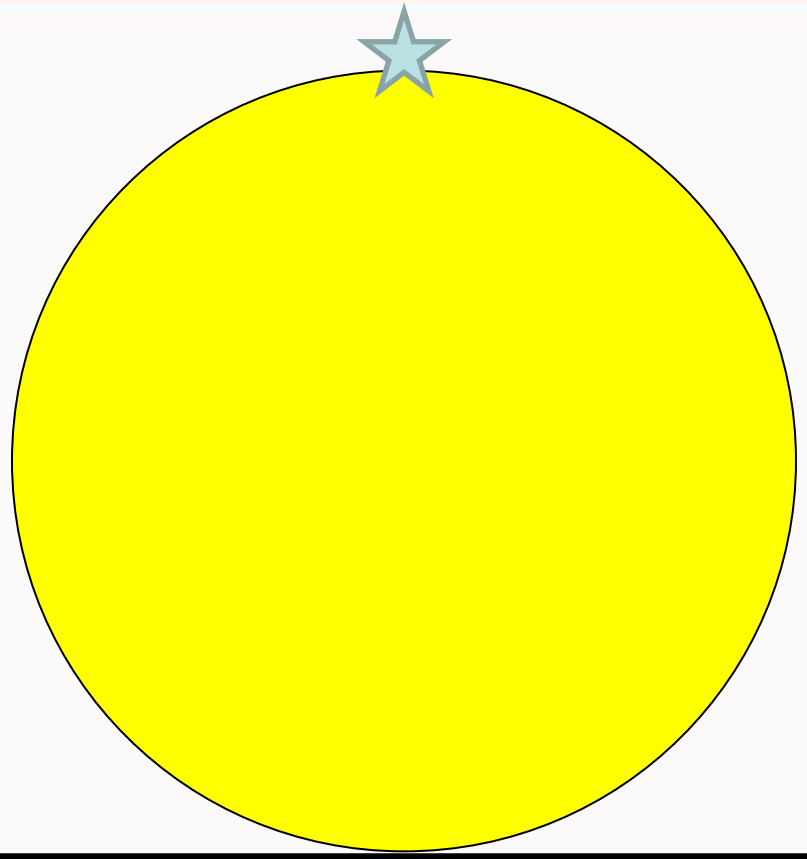

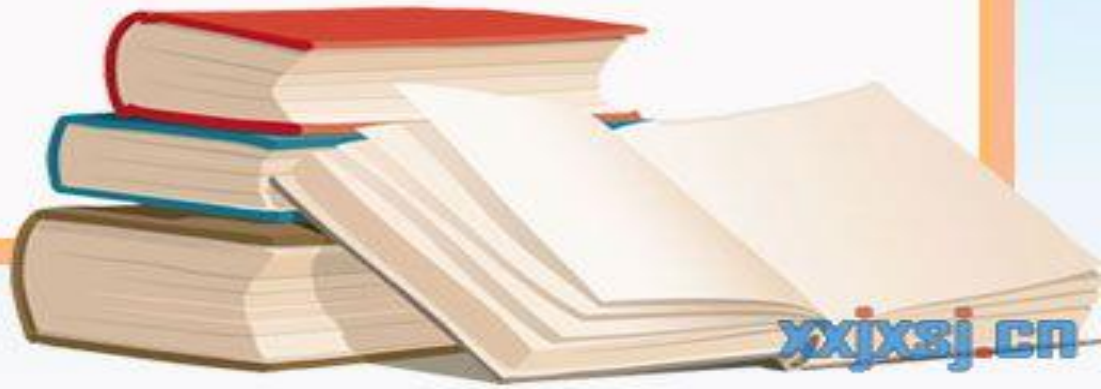
xxjxsj.cn

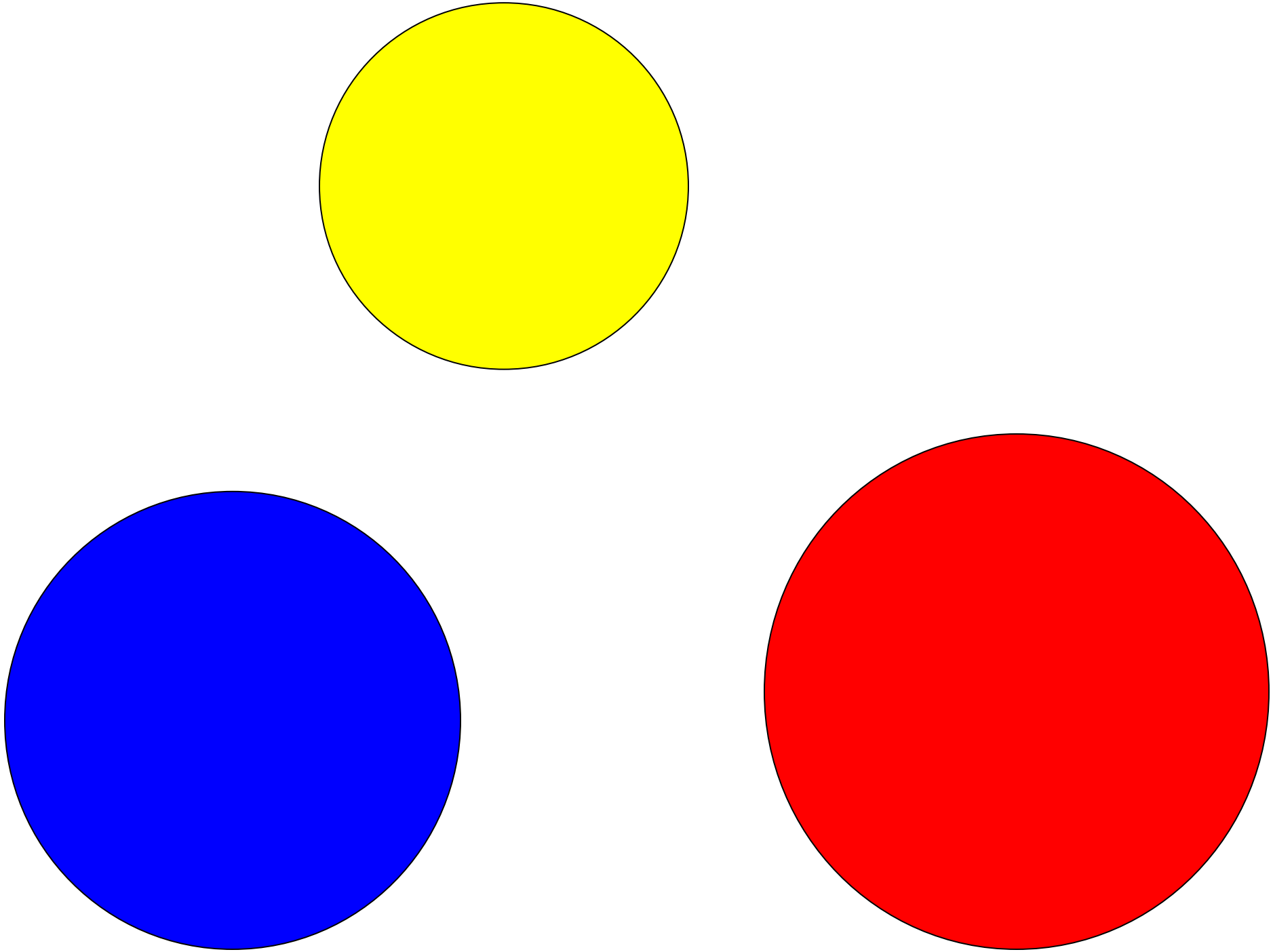

CÂU ĐỐ

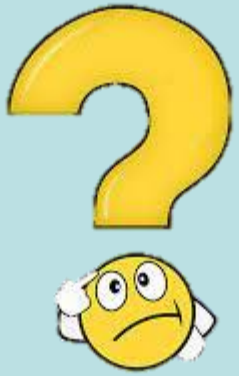

Ba que tính nhỏ.
Xếp thành một hình.
Ba cạnh xinh xinh.
Trông giống mái nhà.
Là hình gì nhỉ?

HÌNH TAM GIÁC

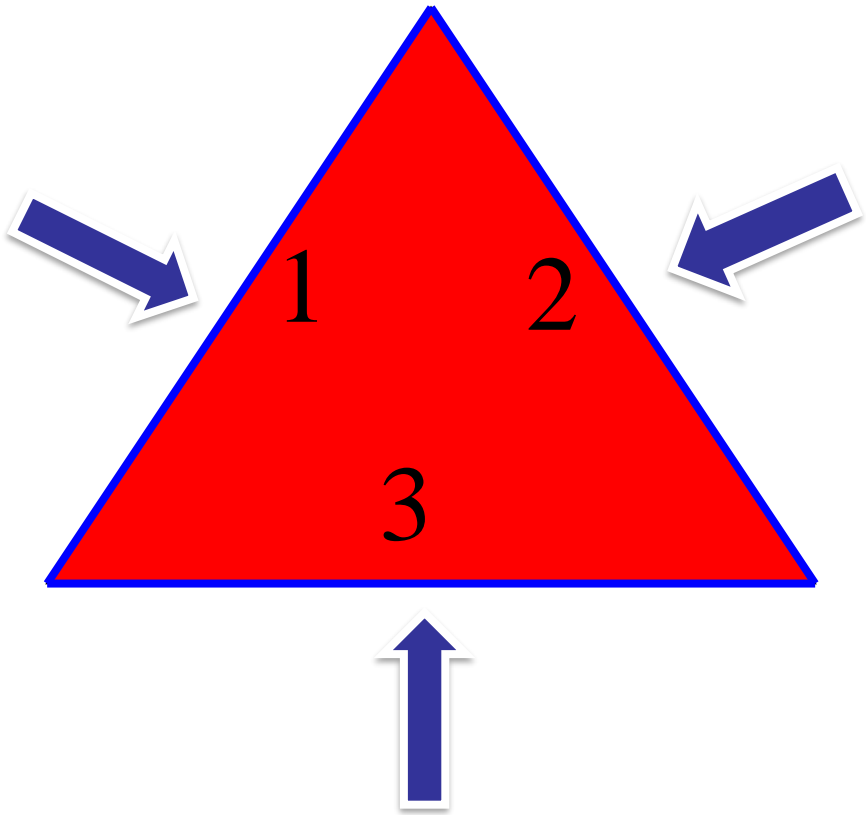

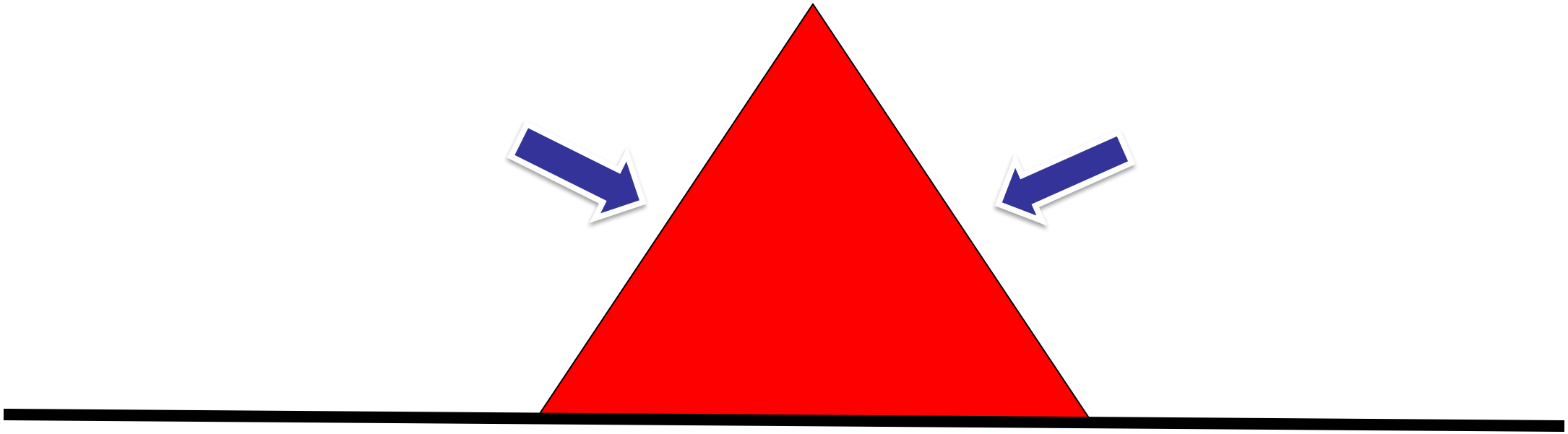

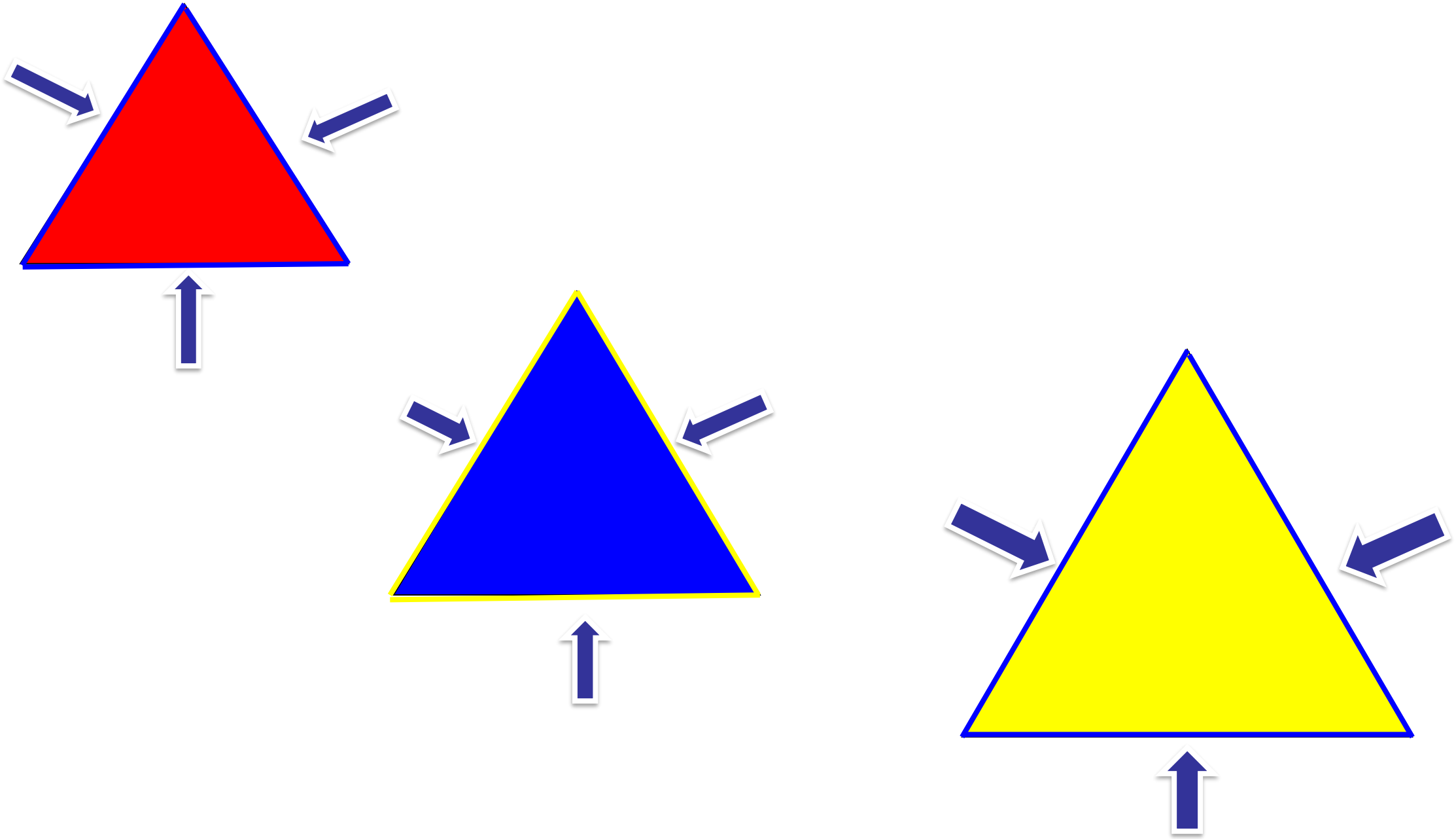

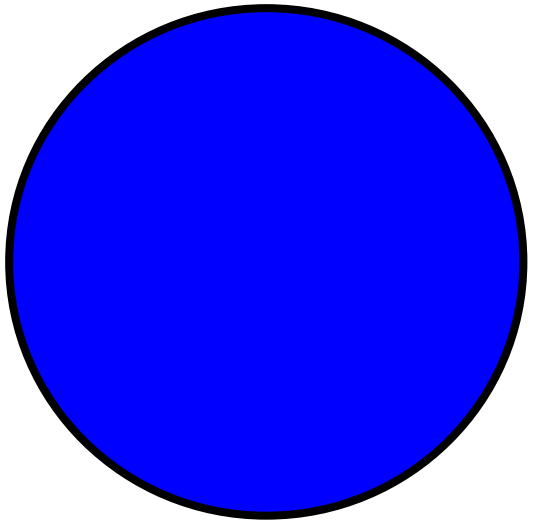

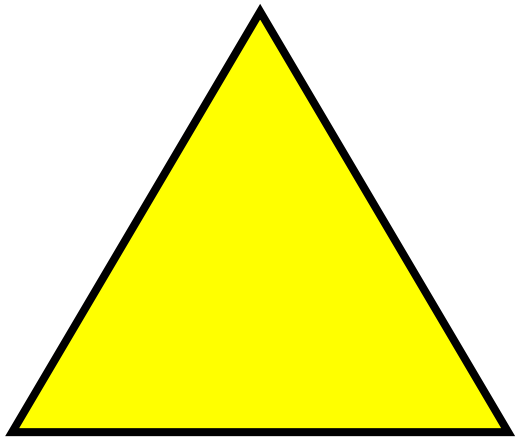

HÌNH HỌC PHẲNG

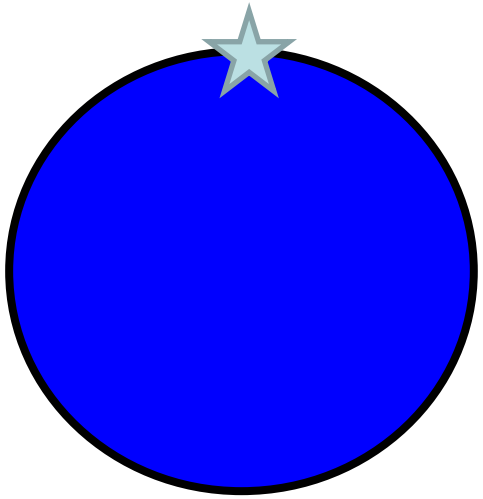

Hình tròn có đường bao cong khép kín, lăn được.

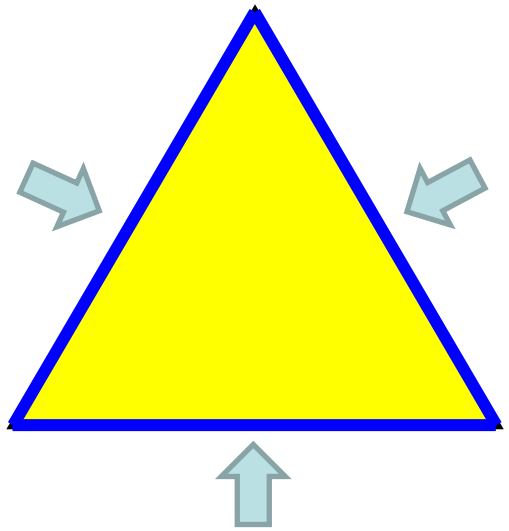

Hình tam giác có đường bao thẳng, có 3 cạnh và không lăn được.

TRÒ CHƠI

BÉ THÔNG MINH

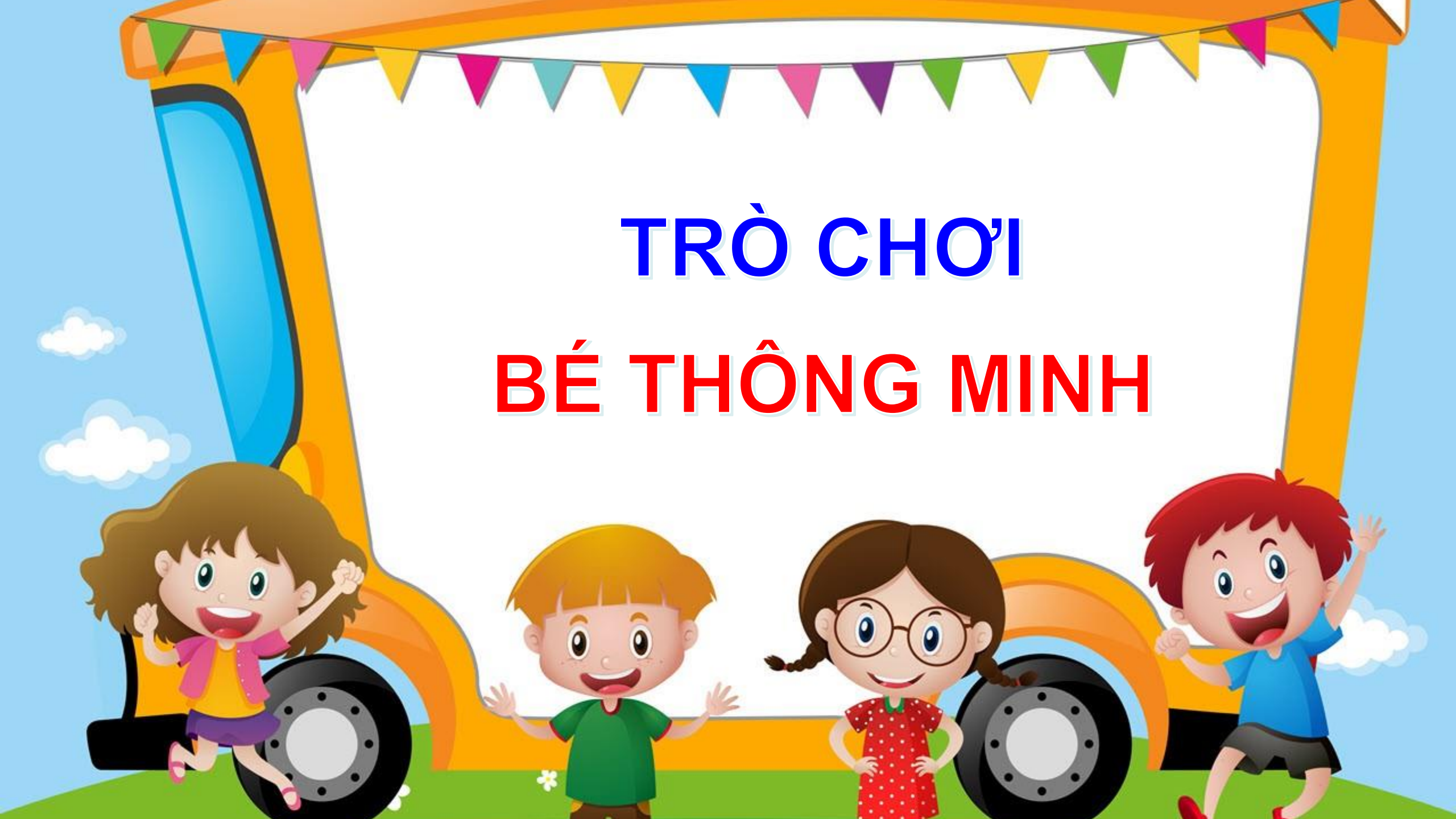

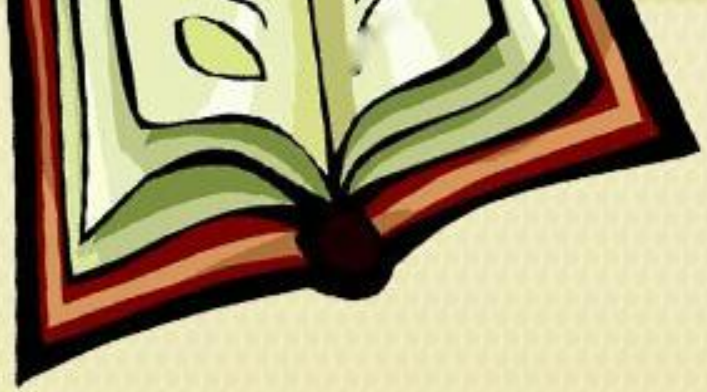

Cách chơi: Ở trên màn hình cô có các câu hỏi. Các con hãy lắng nghe câu hỏi và lựa chọn đáp án đúng cho mỗi câu hỏi nhé. Thời gian suy nghĩ cho mỗi câu hỏi là 3 giây.

Luật chơi: Sau 3 giây suy nghĩ các con mới được đưa ra đáp án đúng của mình.

Câu 1: Đố bé hình nào lăn được?

3

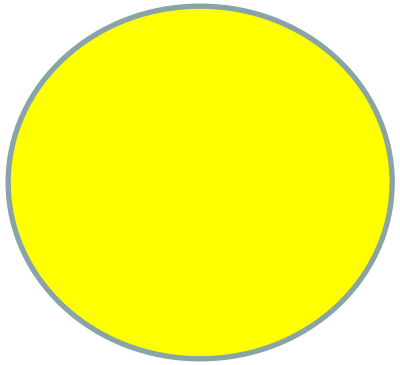

A. Hình tròn

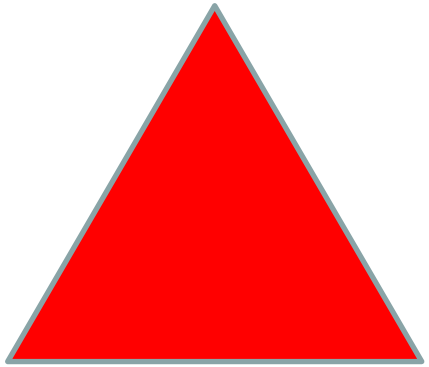

B. Hình tam giác

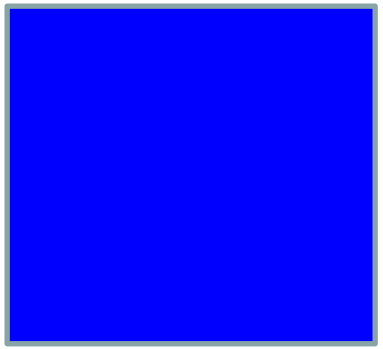

C. Hình vuông

Câu 2: Hình tam giác có mấy cạnh?

3

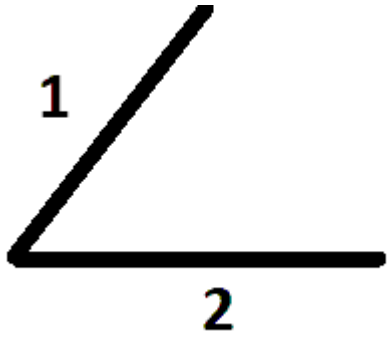

A. 2 cạnh

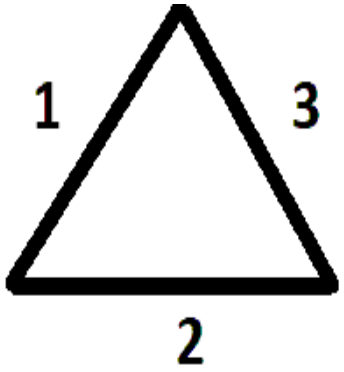

B. 3 cạnh

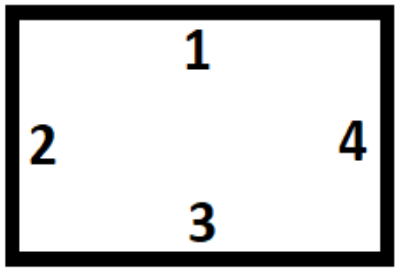

C. 4 cạnh

Câu 3: Bé hãy tìm đồ vật có dạng hình tam giác?

3

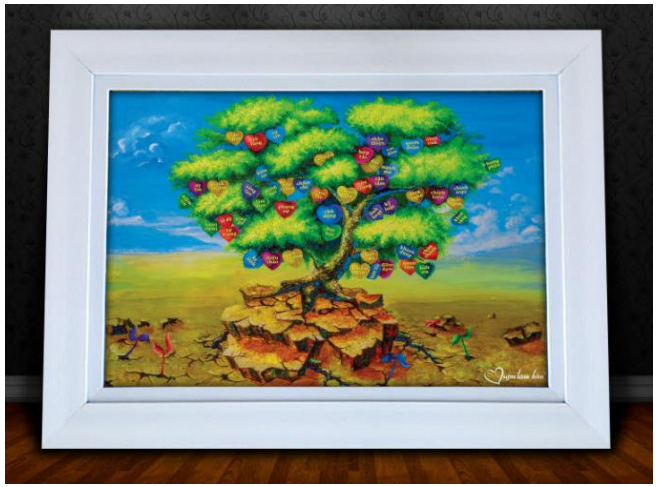

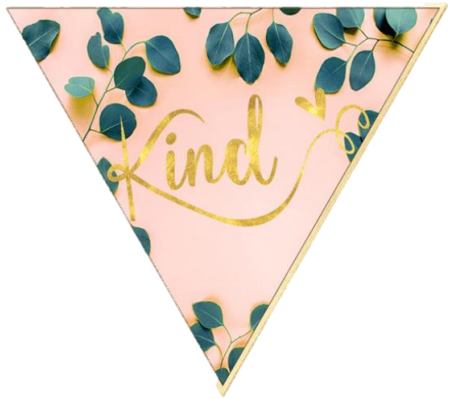

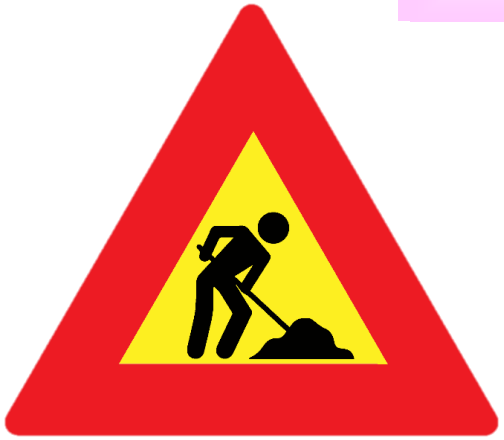

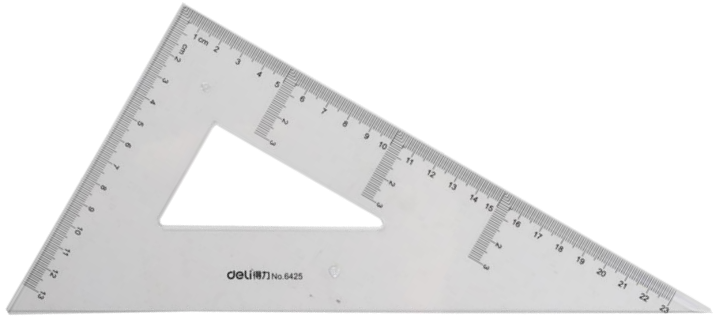

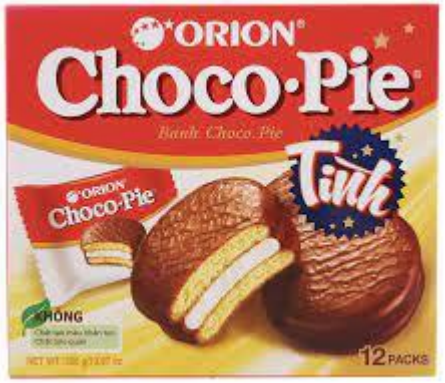

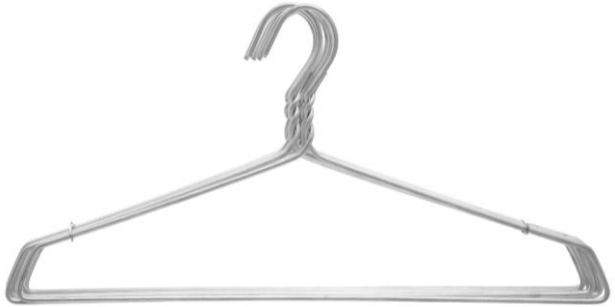

Câu 4: Bé tìm các đồ vật có đường bao cong khép kín nhé?

3

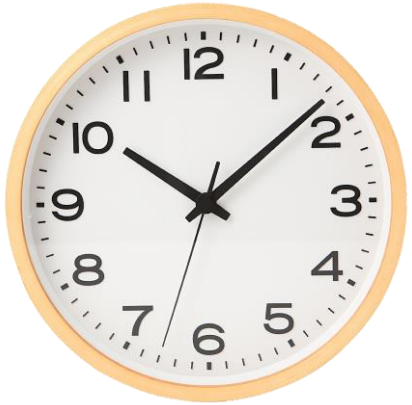

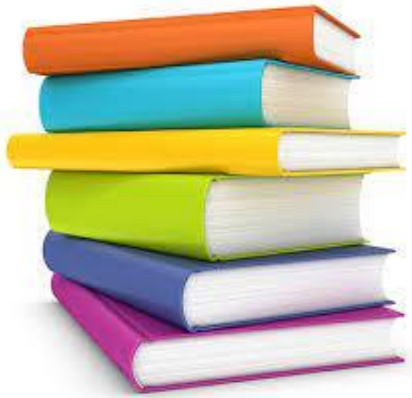

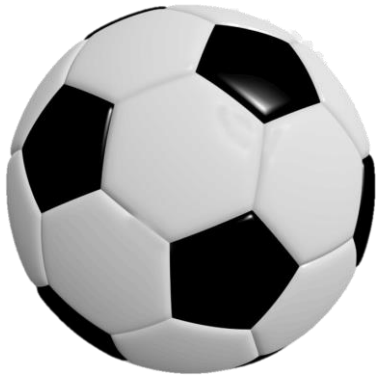

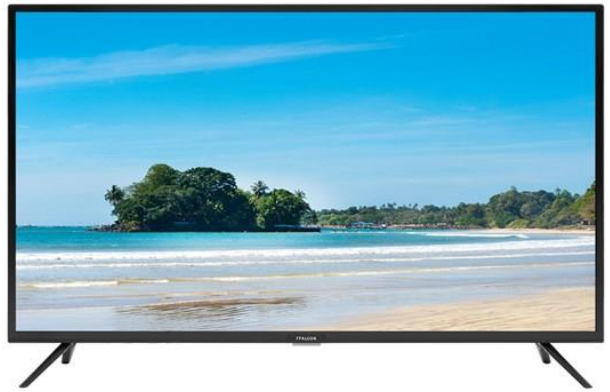

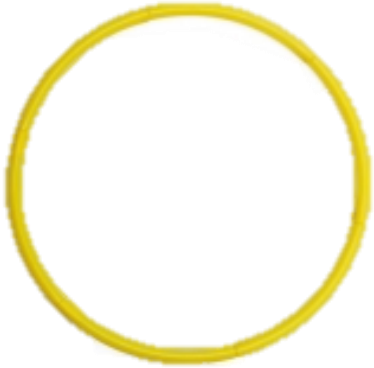

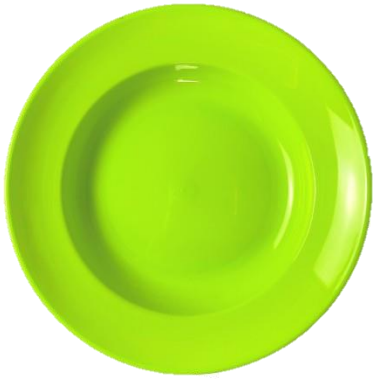