TRƯỜNG MẦM NON TRÀNG AN

KHỐI MGL
NĂM HỌC 2022-2023

BÀI TẬP TUẦN 4 THÁNG 12

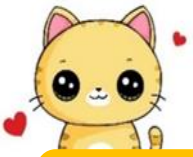

BÉ LÀM QUEN VỚI TOÁN

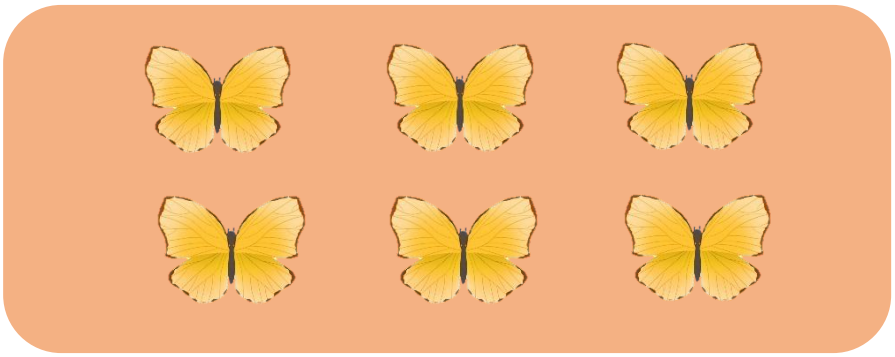

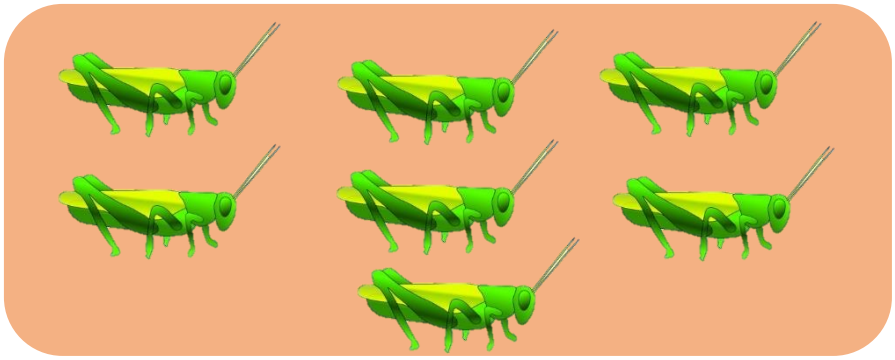

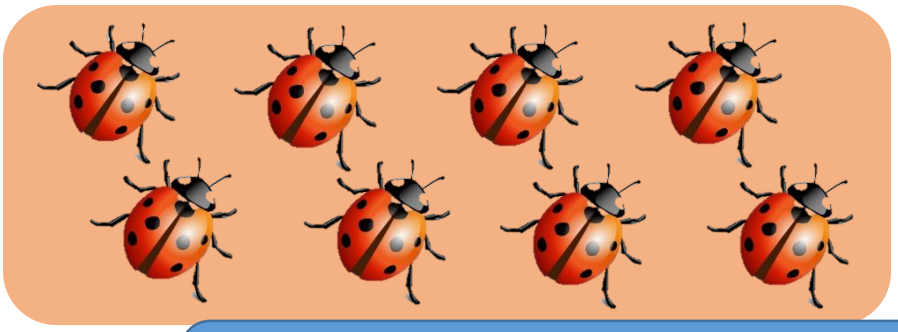

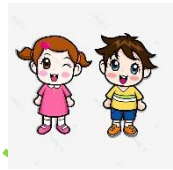

Bé hãy tìm nhóm đối tượng có số lượng nhiều nhất và tích vào ô cho đúng nhé!

Bé hãy nhờ bố mẹ ấn vào đường link dưới đây để làm bài nhé!

https://www.liveworksheets.com/uo2747529gs

Bé hãy tìm nhóm có số lượng ít hơn và tích vào ô cho đúng nhé!

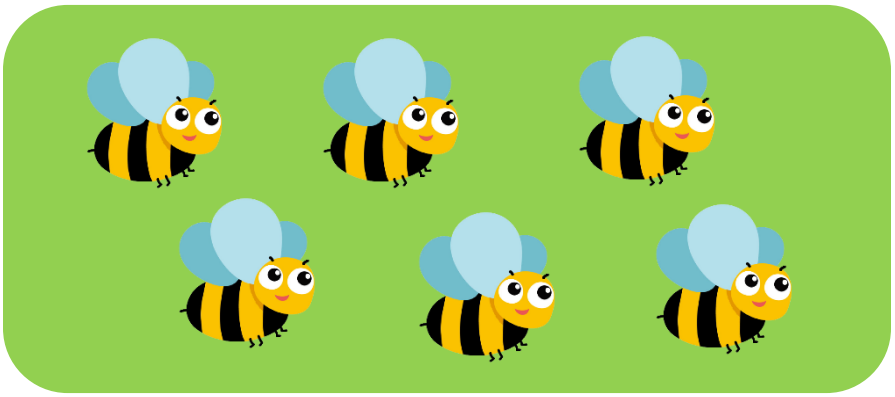

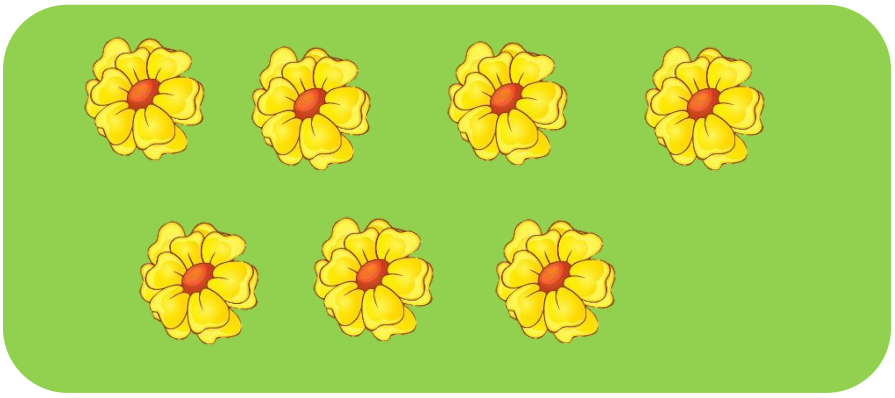

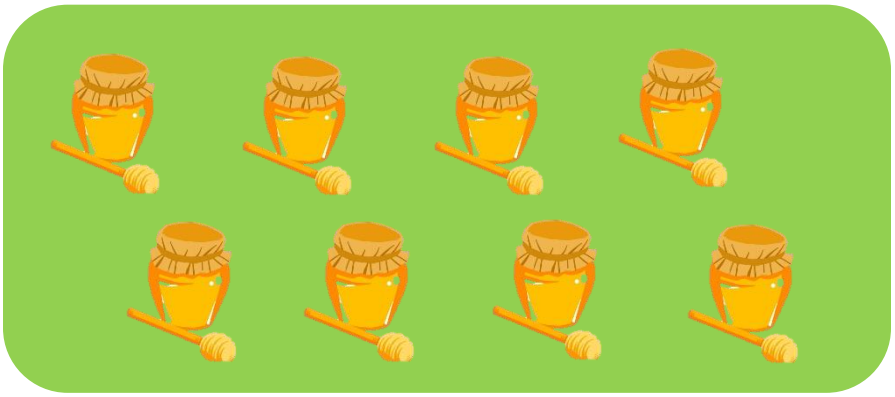

Bé hãy tìm nhóm có số lượng ít nhất và tích vào ô cho đúng nhé!

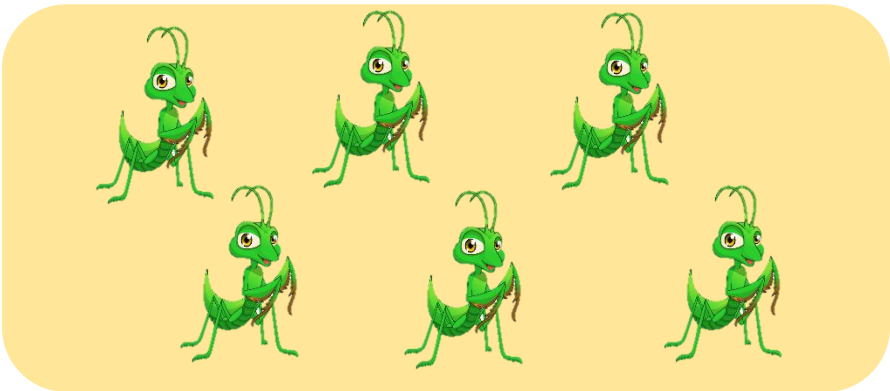

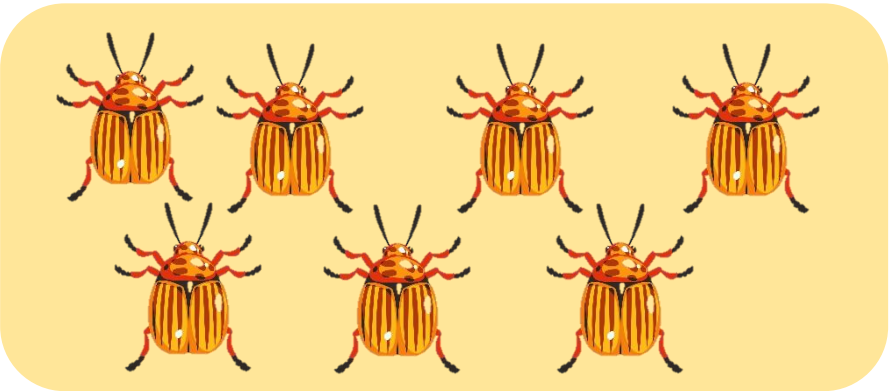

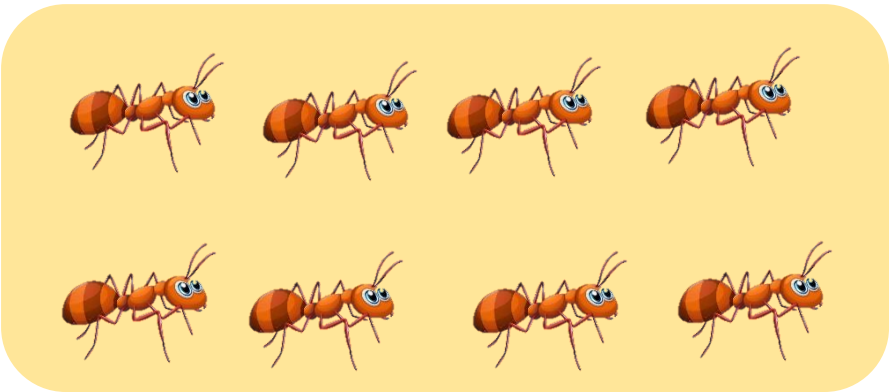

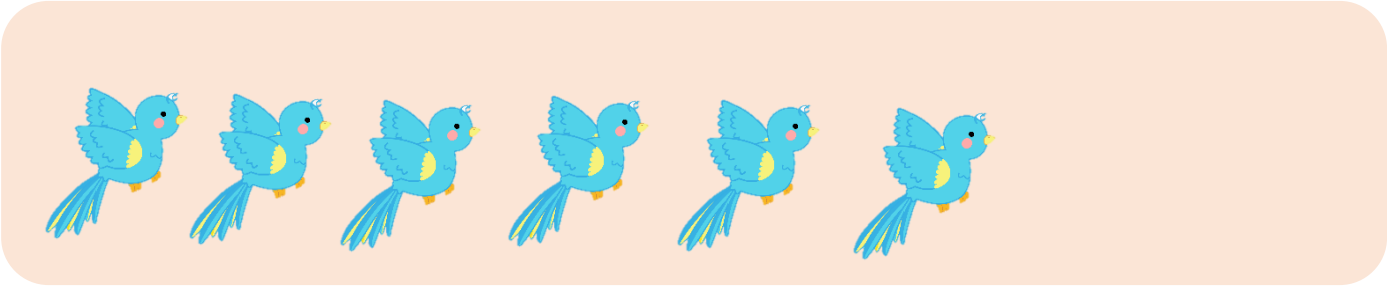

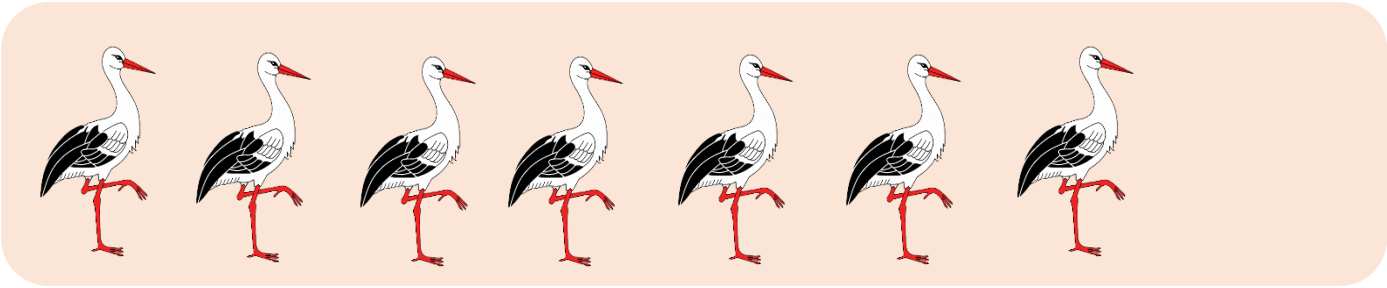

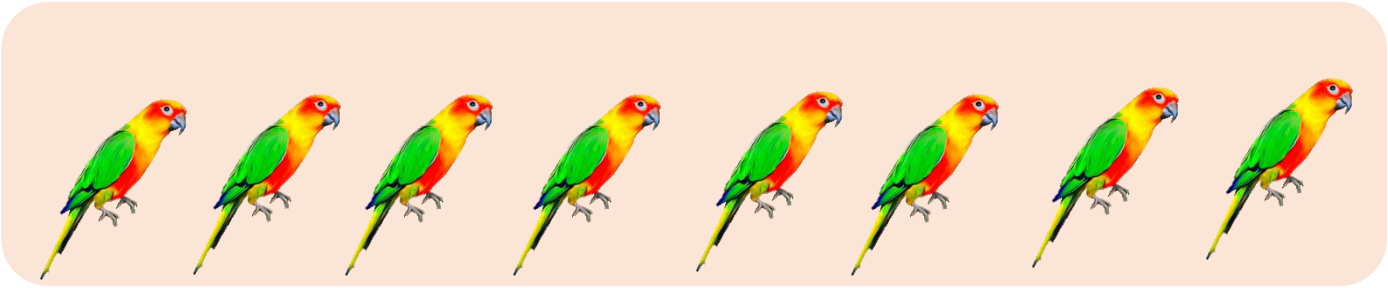

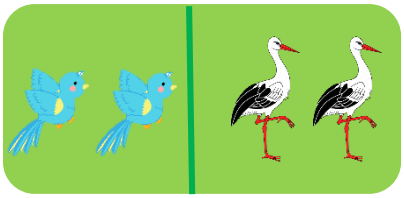

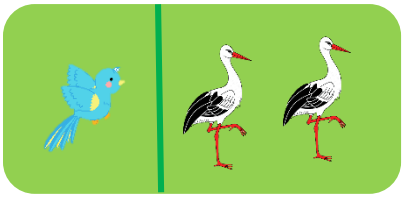

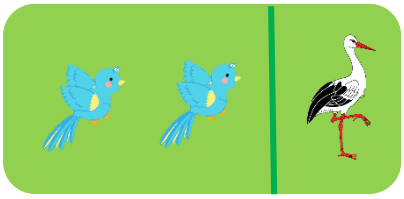

Bé hãy chọn số con chim và con cò thêm vào 2 nhóm con chim và con cò để bằng nhóm con vẹt nhé!