TRƯỜNG MN GIANG BIÊN **BÀI TẬP CHO TRẺ 5 - 6 TUỔI**

Họ tên:.....
Lớp:.....

Bài tập: Bé hãy đếm số lượng các hình bên trái và khoanh vào chữ số tương ứng bên phải.

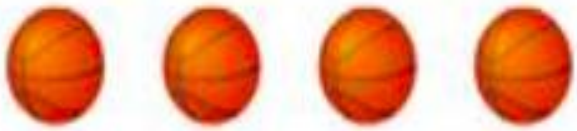	4	7
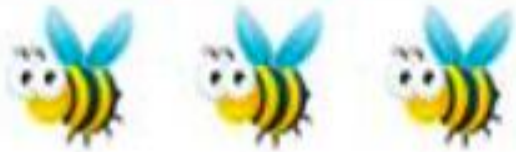	4	3
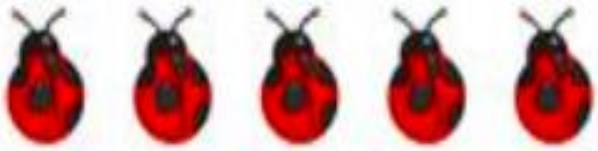	5	7
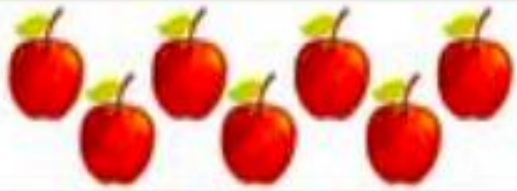	7	8
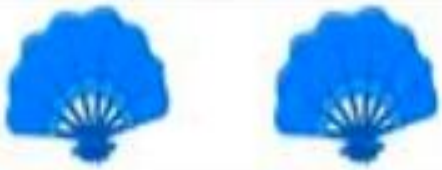	1	2
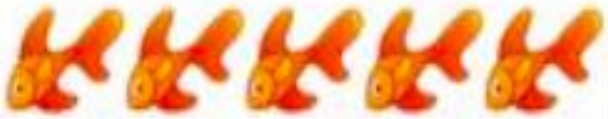	4	5