TRƯỜNG MẦM NON HỒNG TIẾN

KHỐI MẪU GIÁO BÉ

PHIẾU TRÒ CHƠI HỌC TẬP

Họ và tên bé: ……...

Lớp:…….

Bé hãy đếm số lượng của các nhóm đồ dùng và khoanh tròn vào số tương ứng nhé:

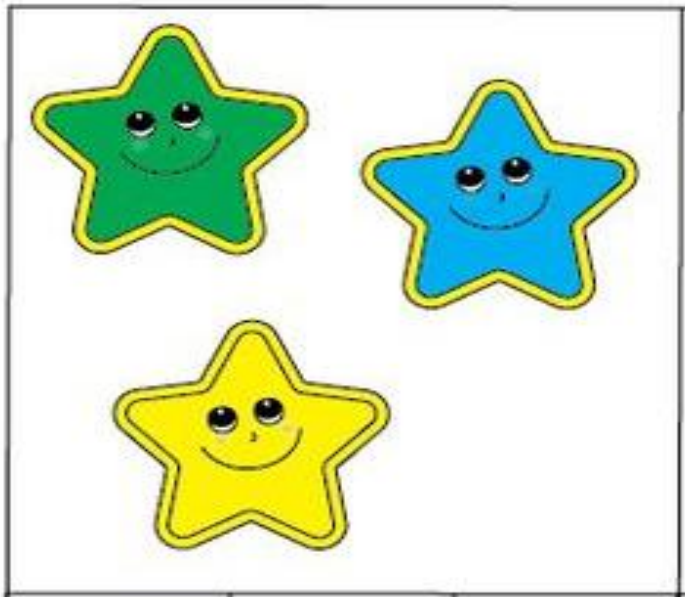

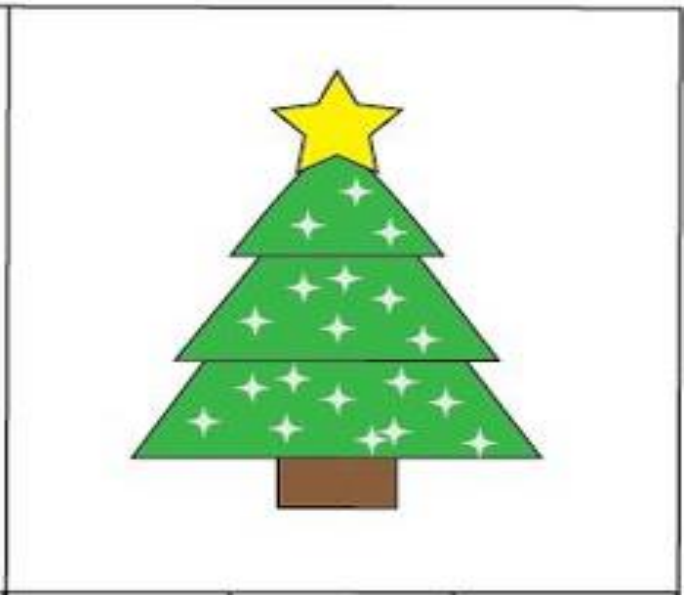

1	6	3	2	5	1

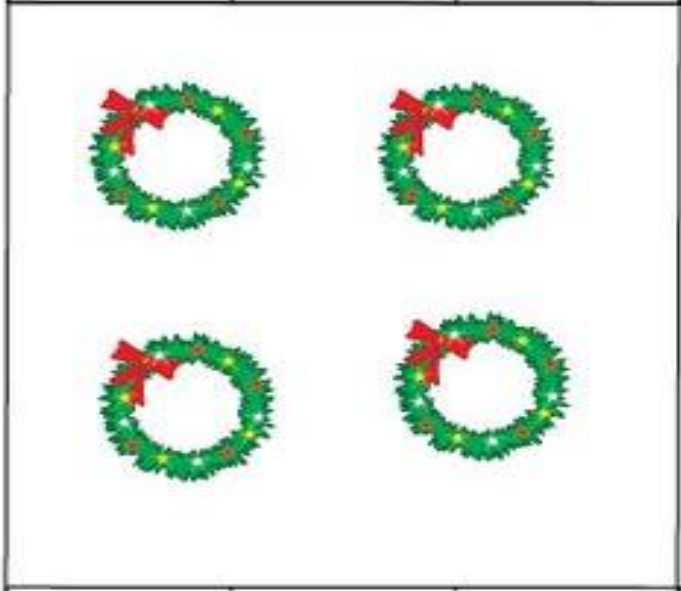

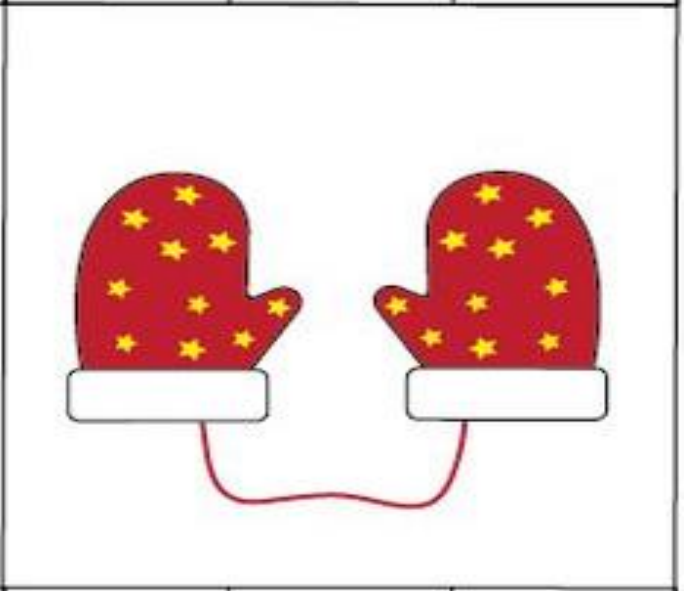

7	4	2	3	2	1

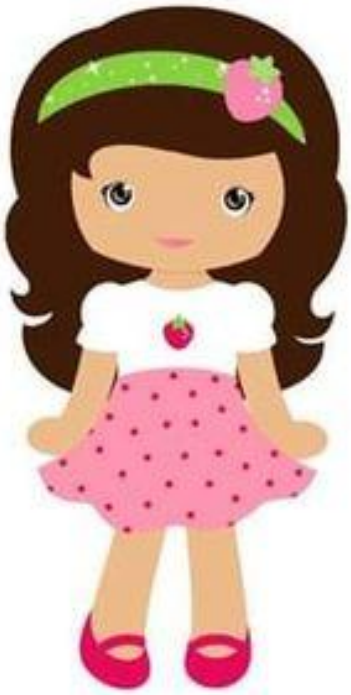

3	2	1

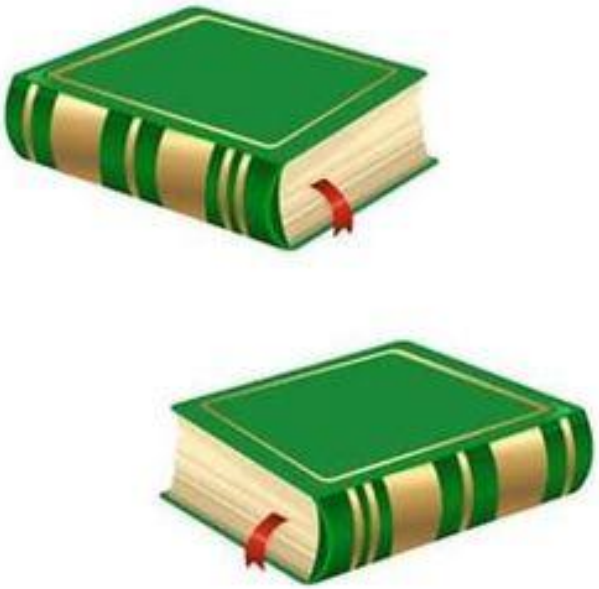

4	3	2

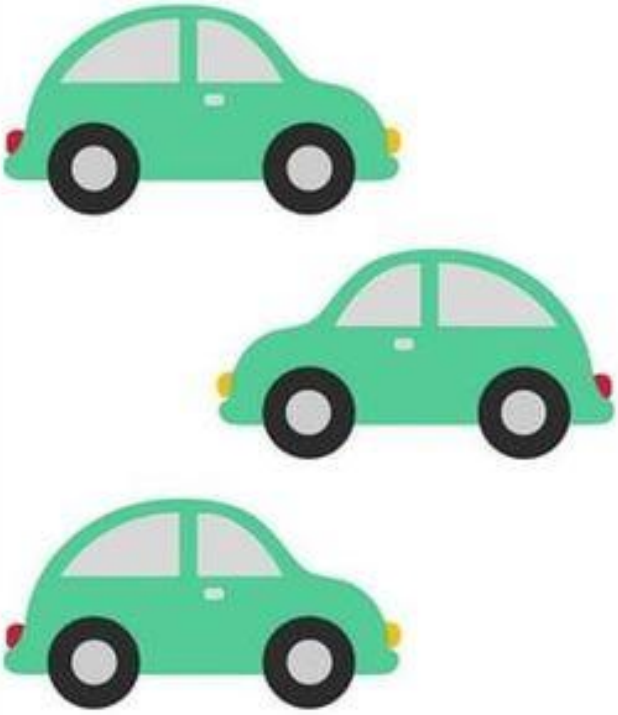

3	5	4

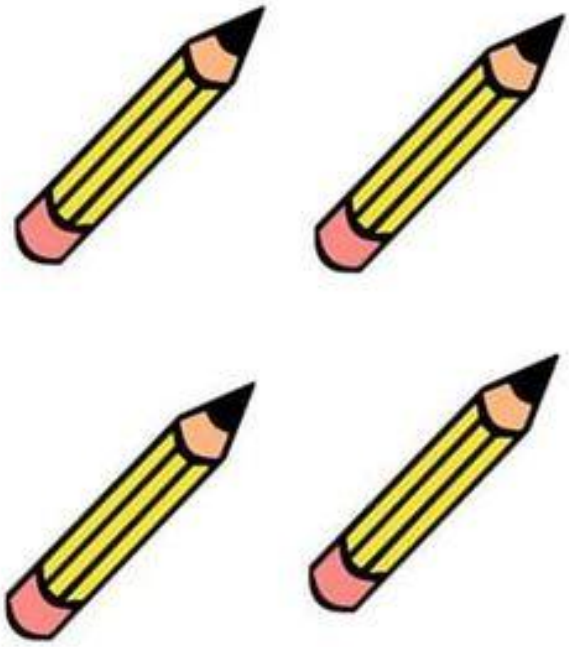

5	2	4