TRƯỜNG MẦM NON HỒNG TIẾN

KHỐI MẪU GIÁO BÉ

PHIẾU TRÒ CHƠI HỌC TẬP

Họ và tên bé: ……...

Lớp:…….

1.

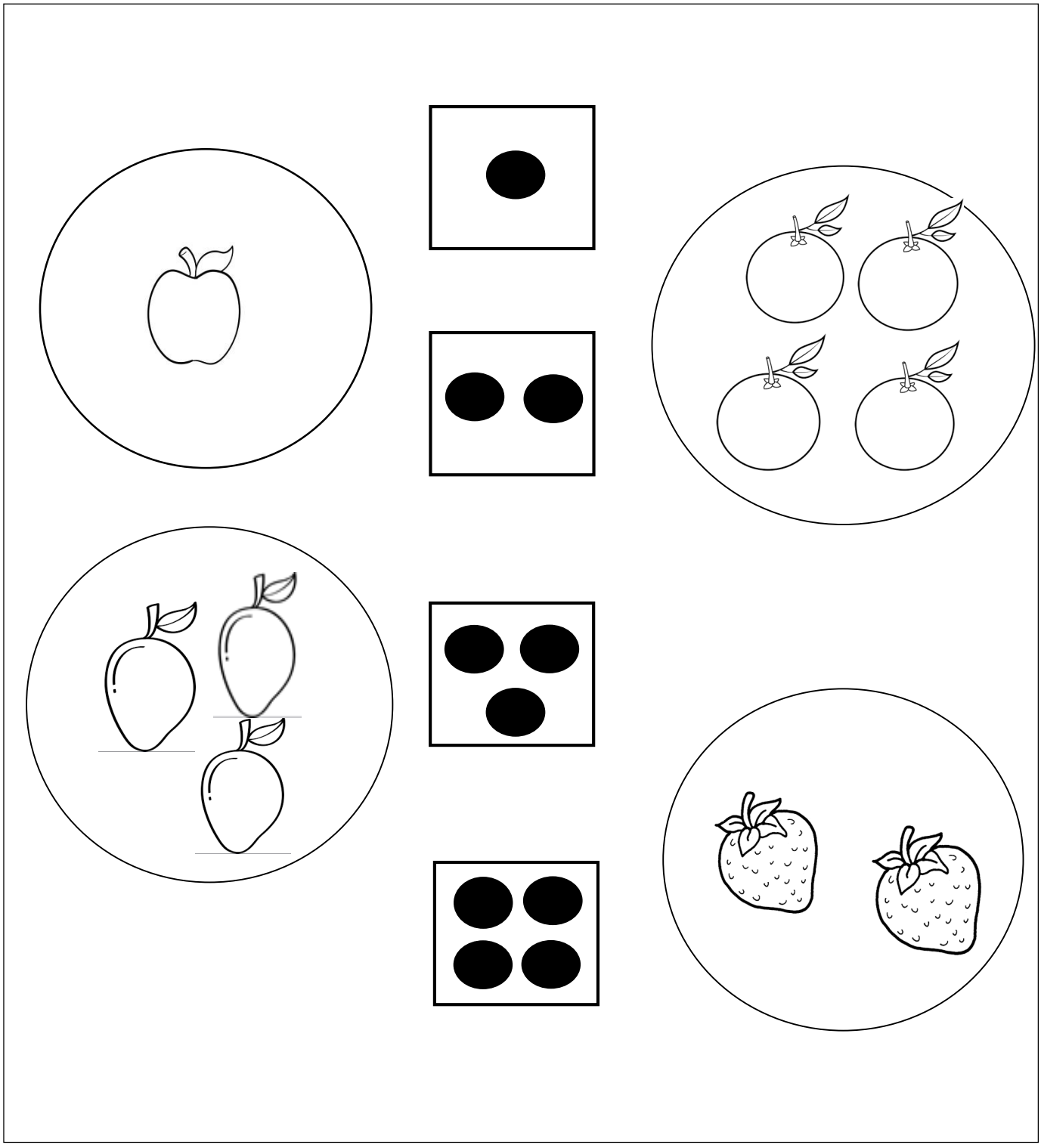

Bé hãy đếm và nối vào thẻ chấm trong tương ứng, tô màu nhóm đối tượng có số lượng là 4

2.

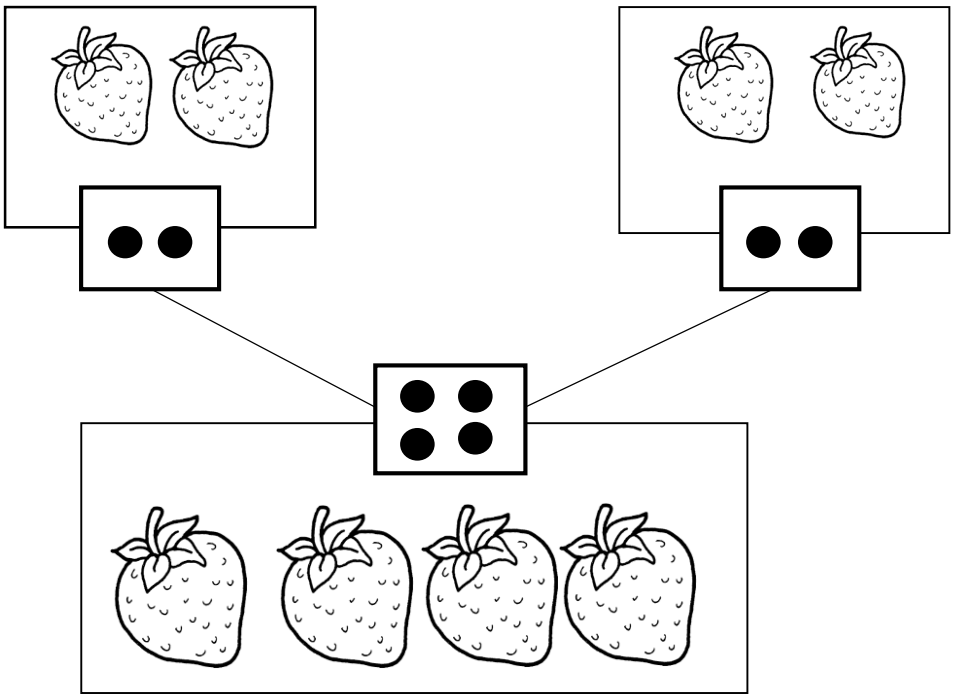

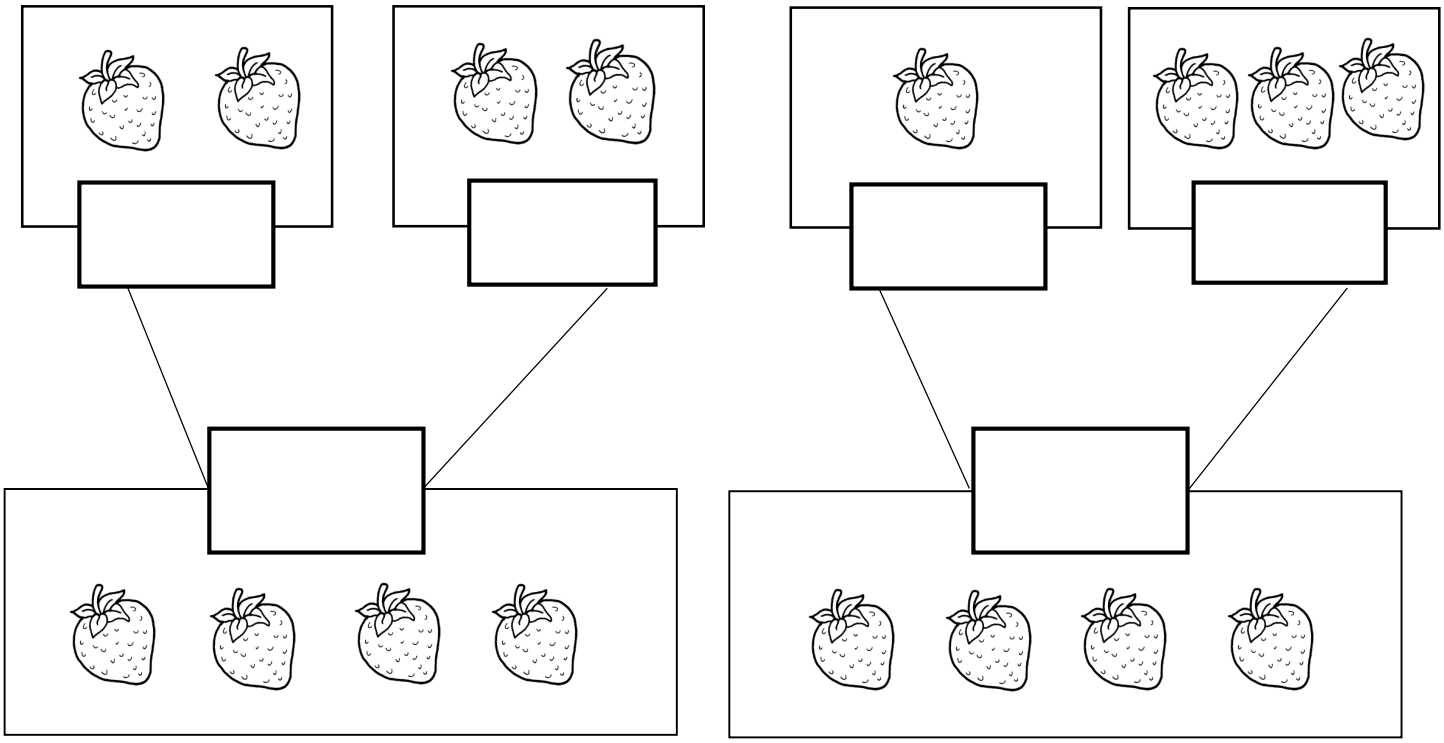

Bài tập gộp trong phạm vi 4

Bé đếm vè vẽ chấm tròn tương ứng