TRƯỜNG MẦM NON THẠCH BÀN	Bài tập lớp MGN 4 - 5 tuổi Họ và tên: …… Lớp: ……

Bài tập phát triển tư duy

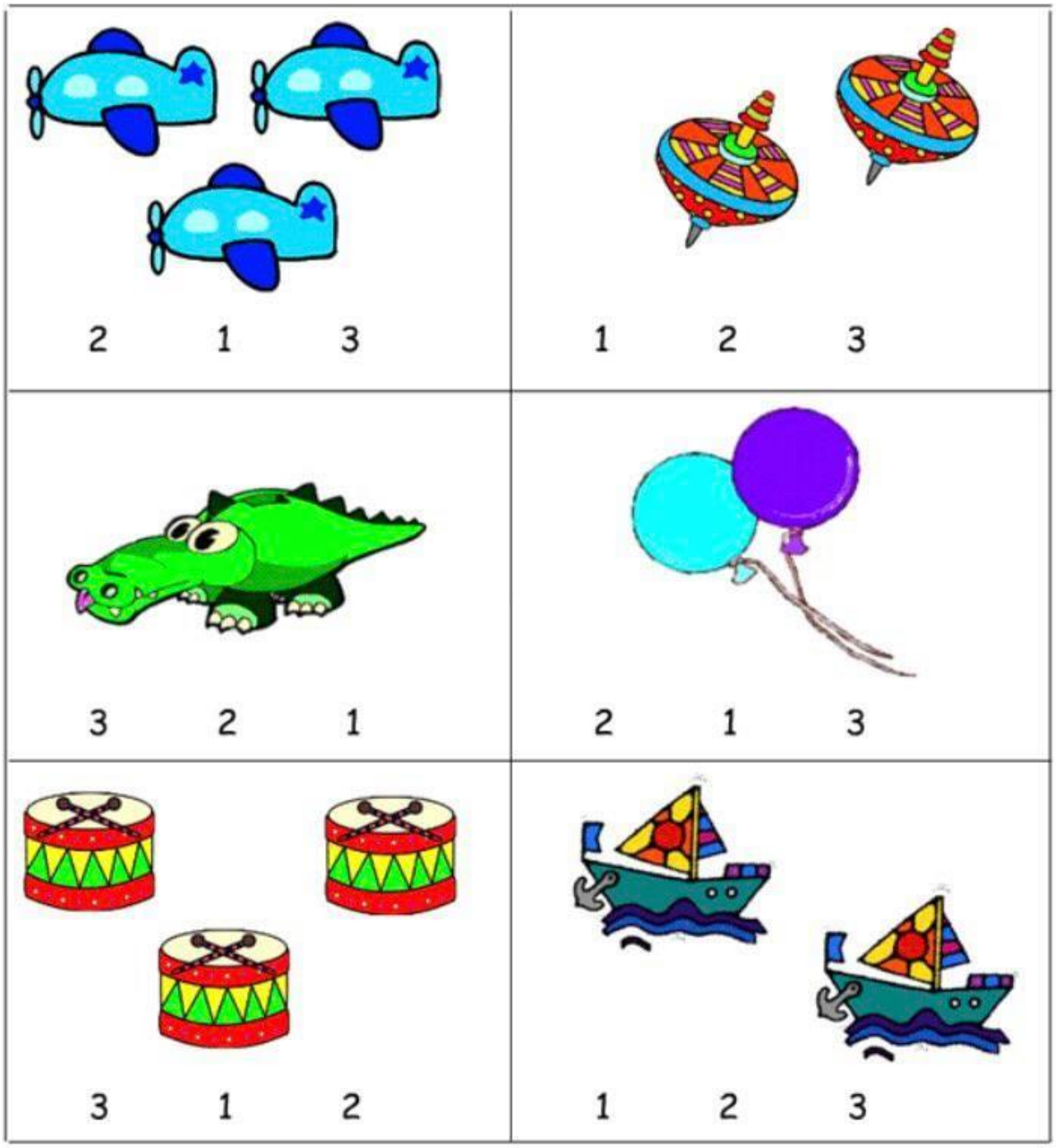

Bé hãy đếm số đồ vật phía trên và khoanh tròn vào số chỉ số lượng tương ứng.