CHÀO MỪNG CÁC CON ĐẾN VỚI TIẾT HỌCMÔN TOÁN

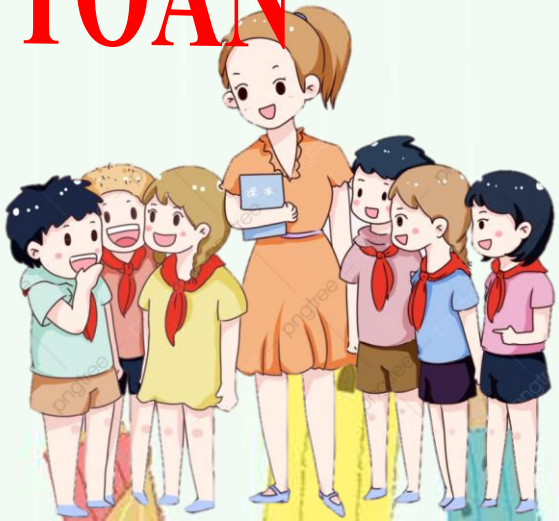

Khởi động

KTU
TS

- Con vật nào cao hơn?

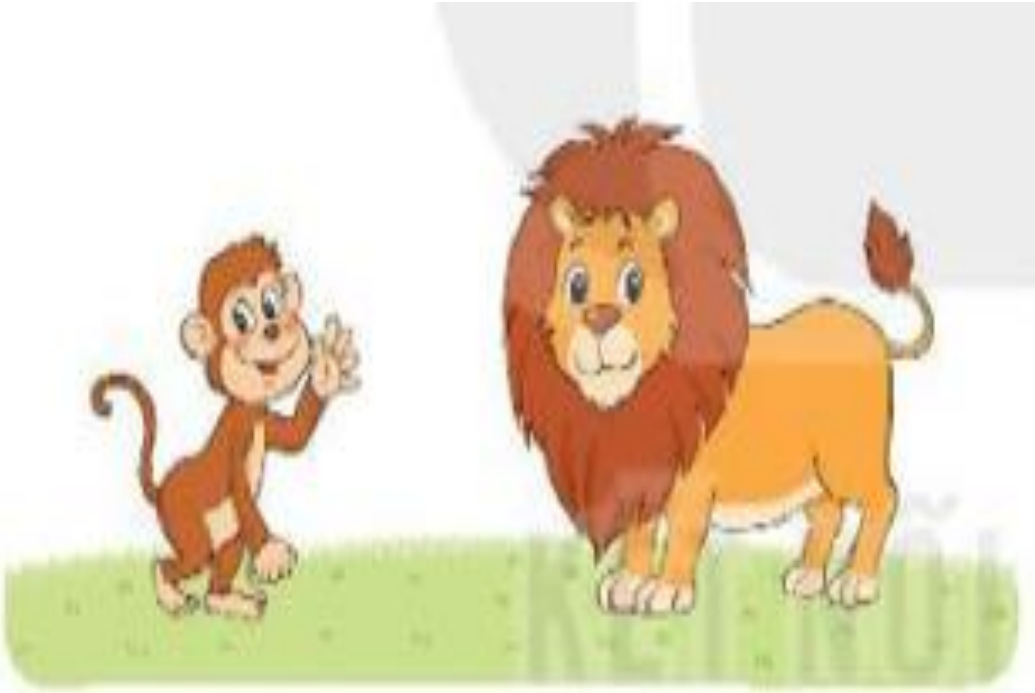

sư tử

KTUT

- Cây nào thấp nhất?

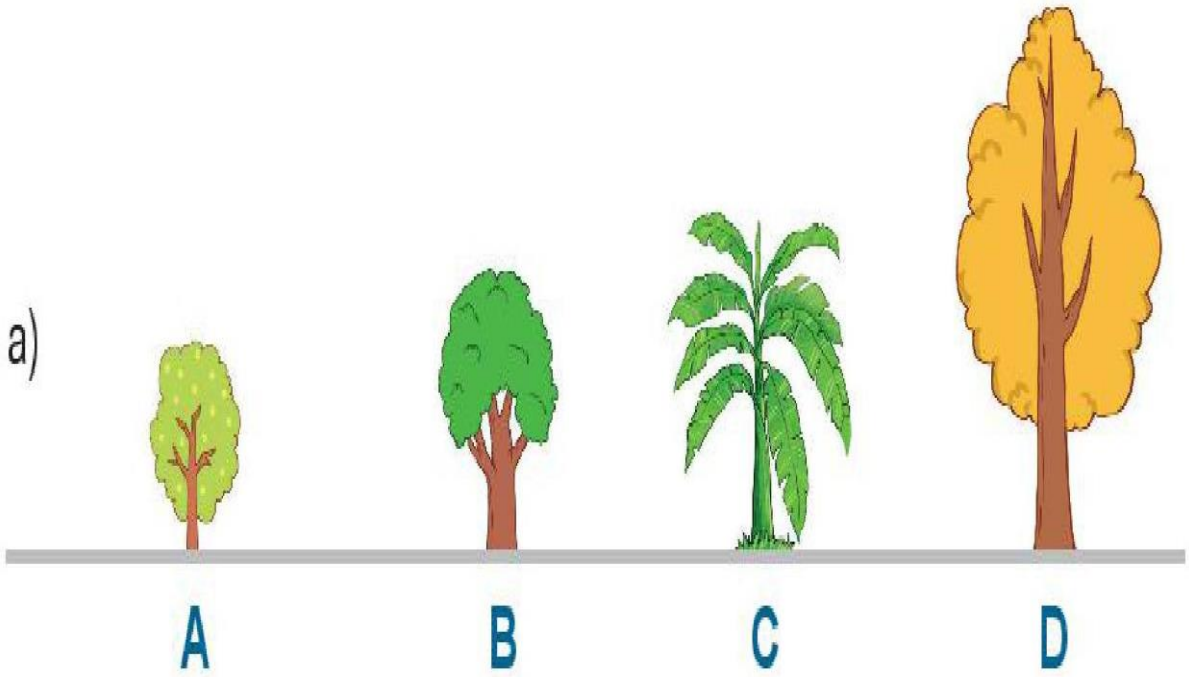

A

- Lọ hoa nào thấp hơn?

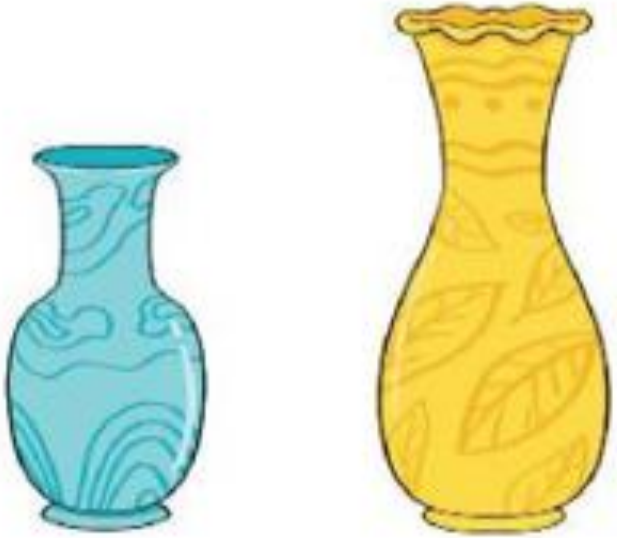

Lọ hoa màu xanh

KTU
TS

- Cây nào cao nhất?

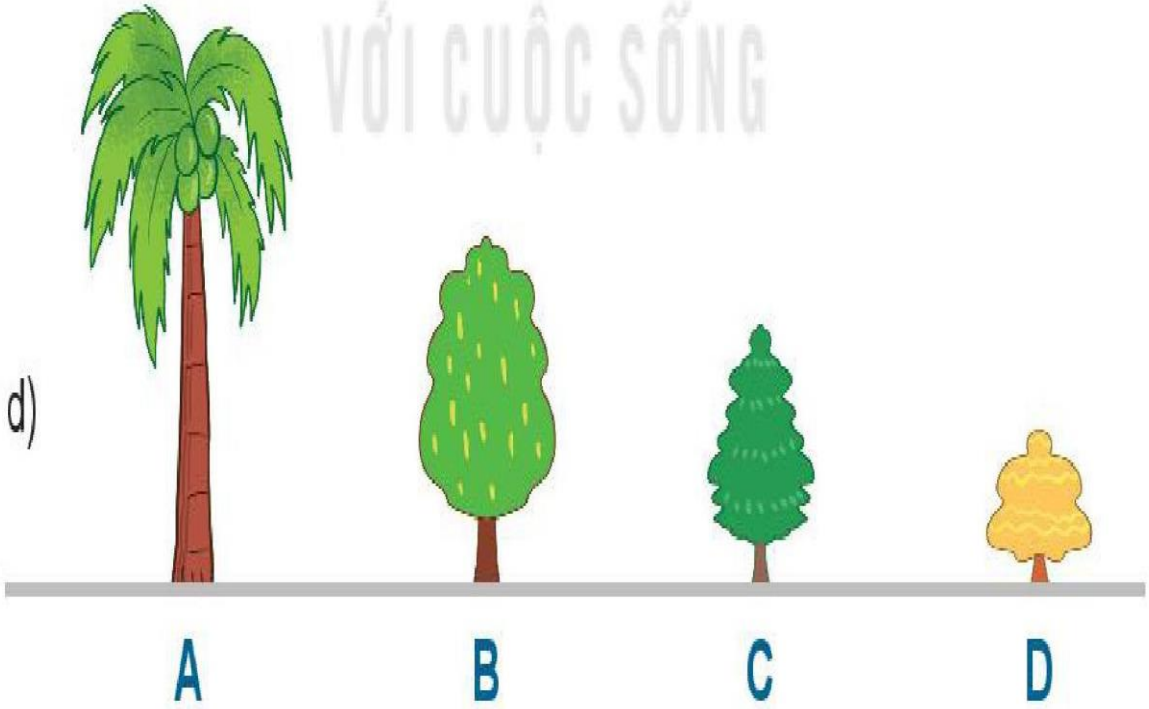

A

KTUT

Chủ đề 7

ĐỘ DÀI VÀ ĐO ĐỘ DÀI

Bài 26
ĐƠN VỊ ĐO ĐỘ DÀI

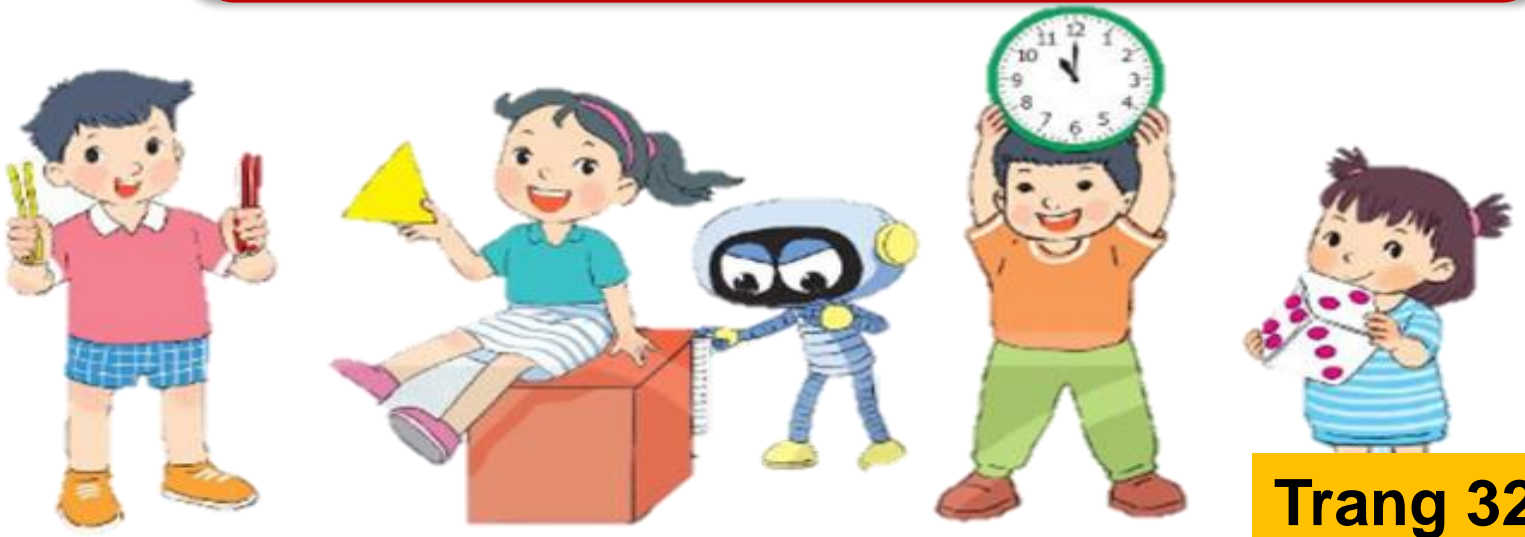

Trang 32/SGK

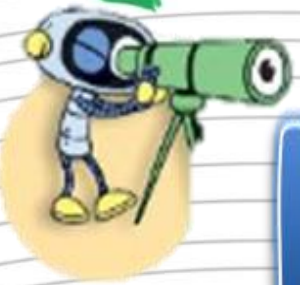

Khám phá

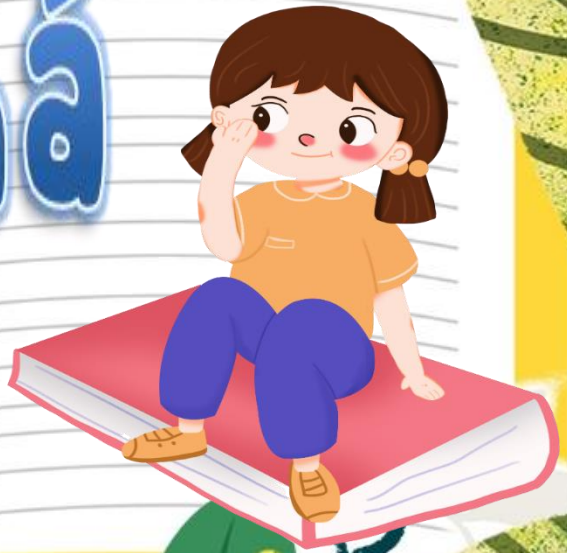

Khám phá

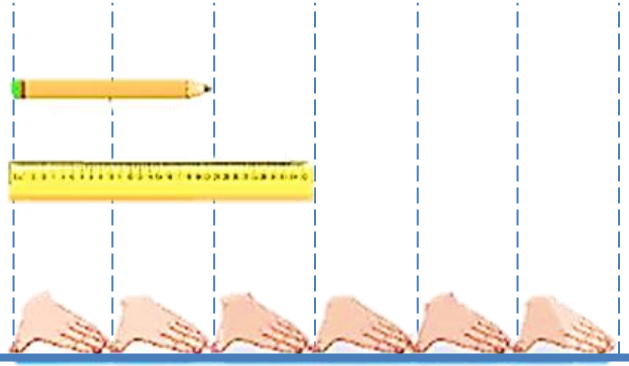

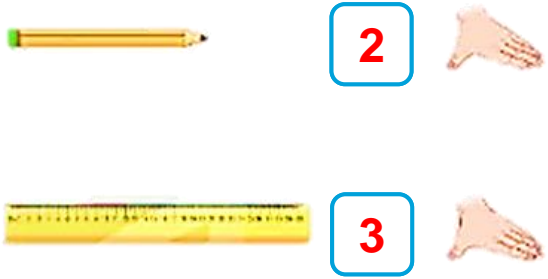

Thước có độ dài mấy gang tay?

a)

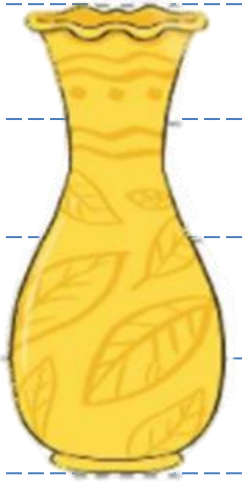

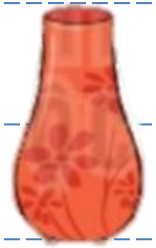

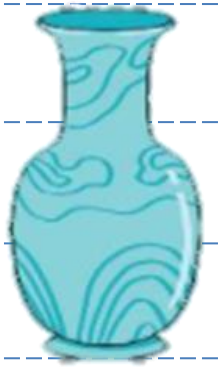

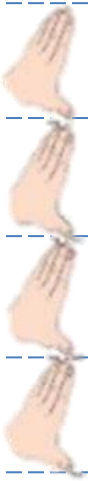

4 2 3

b)

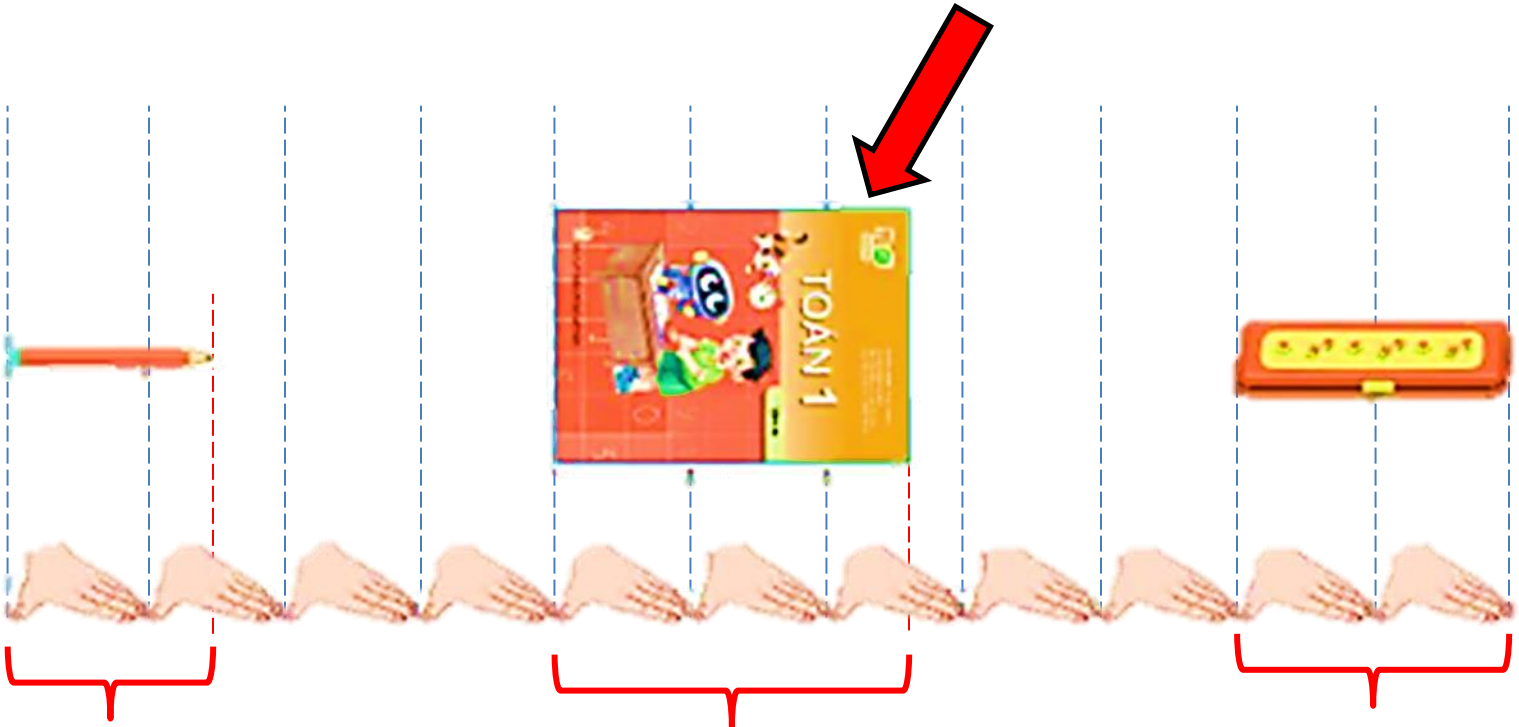

Hơn 1 gang tay

Hơn 2 gang tay

2 gang tay

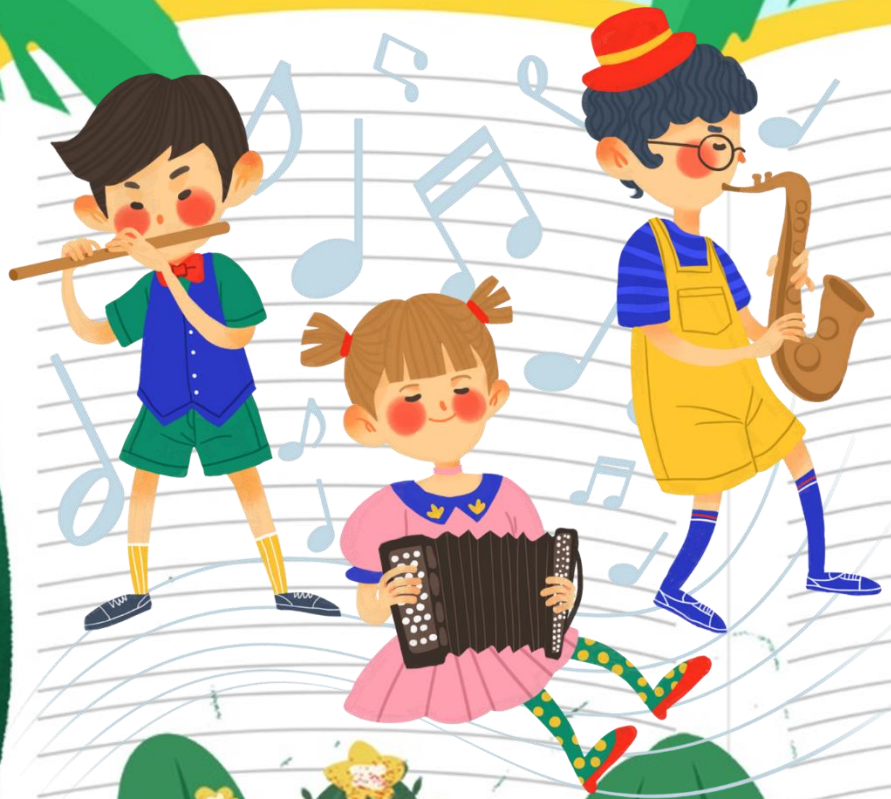

Trong hình vẽ, đồ vật nào dài nhất?

thư

giãn

KTUTS
KTUTS

Hoạt động

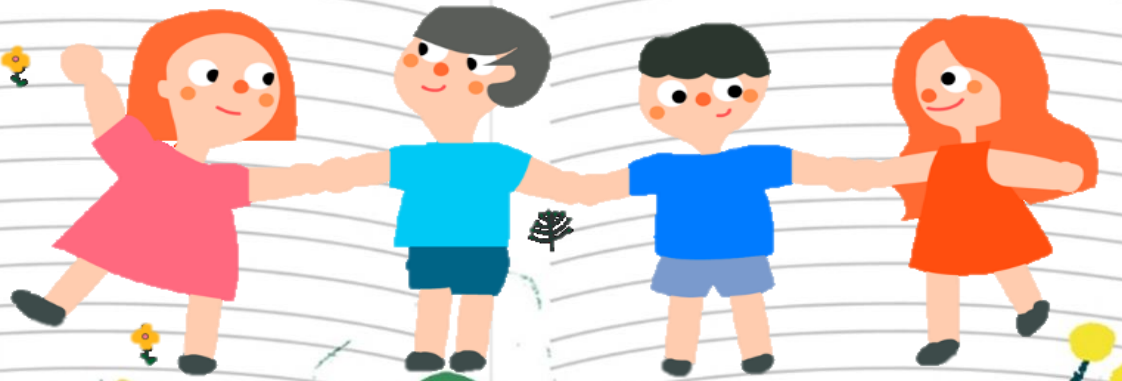

KTUTS
KTUTS

KTU
TS

Khám phá lớp học

- Em hãy ước lượng độ dài các đồ vật trong lớp học bằng gang tay.

- Đo độ dài thực tế của chúng bằng gang tay.

KTUT

Đồ vật	Ước lượng	Thực tế
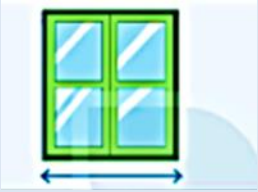	? gang tay	? gang tay
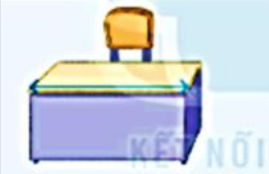	? gang tay	? gang tay
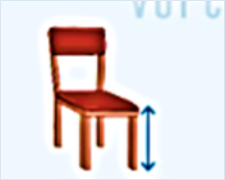	? gang tay	? gang tay
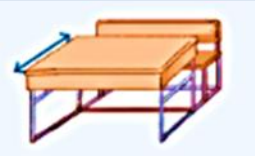	? gang tay	? gang tay

Tiết học kết thúc

xin chào và

hẹn gặp lại !

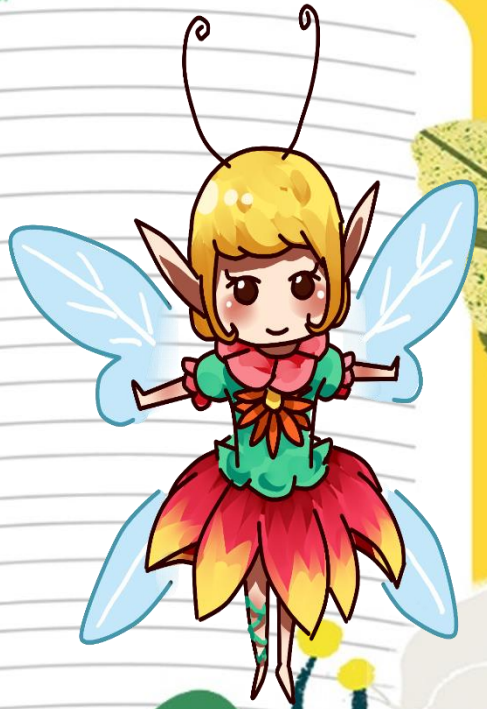

KTUTS

KTUTS