CHÀO MỪNG CÁC CON ĐẾN VỚI TIẾT HỌCMÔN TOÁN

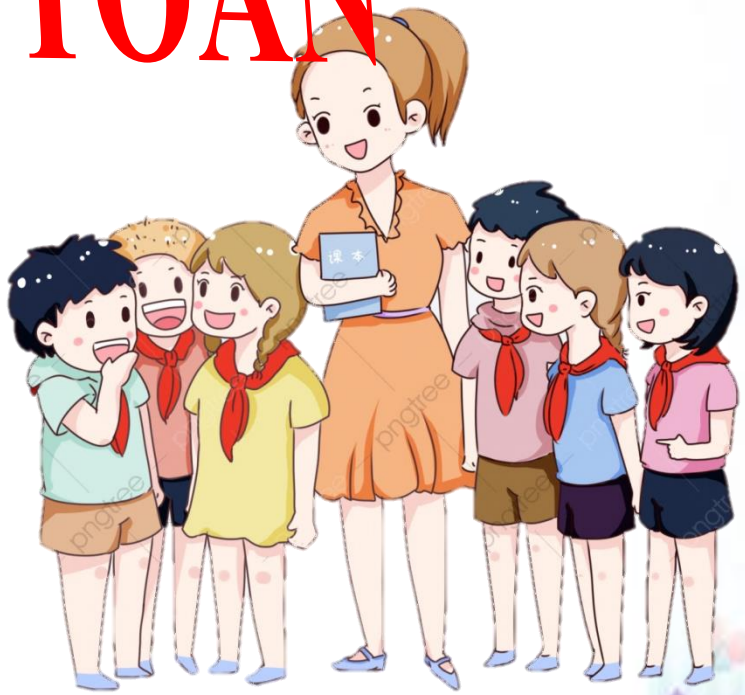

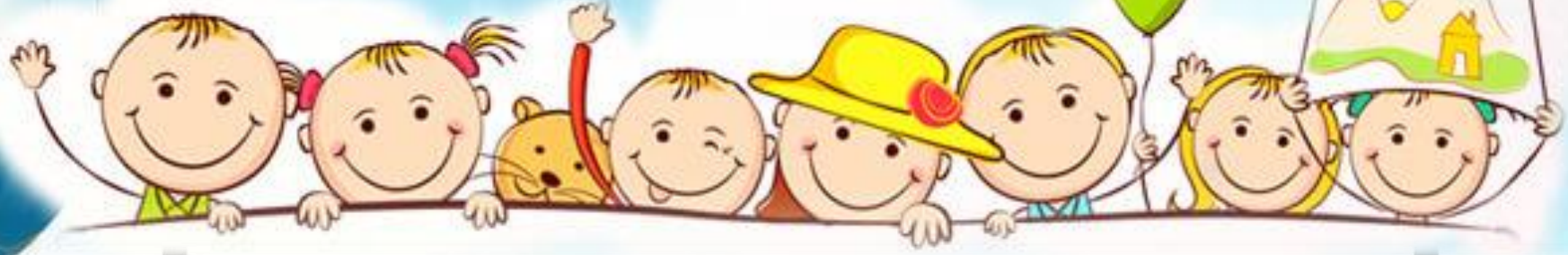

Bài 27

THỰC HÀNH ƯỚC LƯỢNG VÀ ĐO ĐỘ DÀI

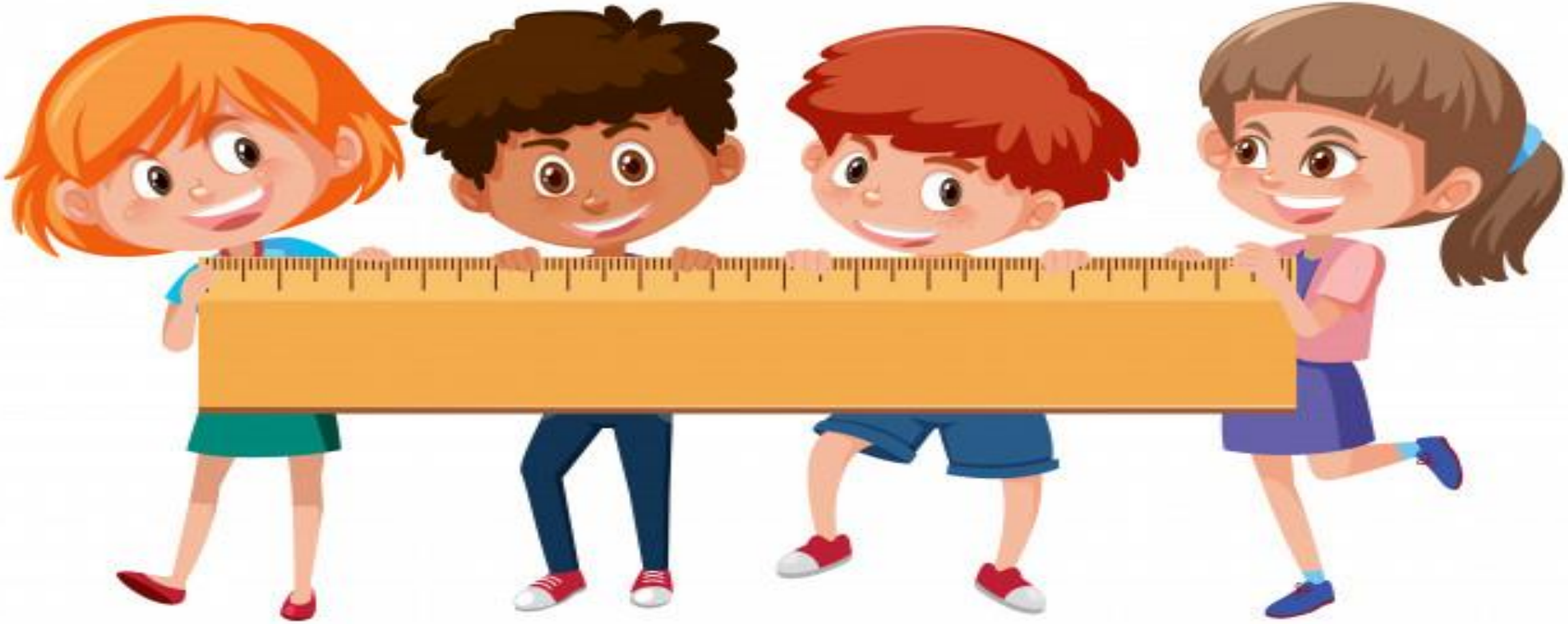

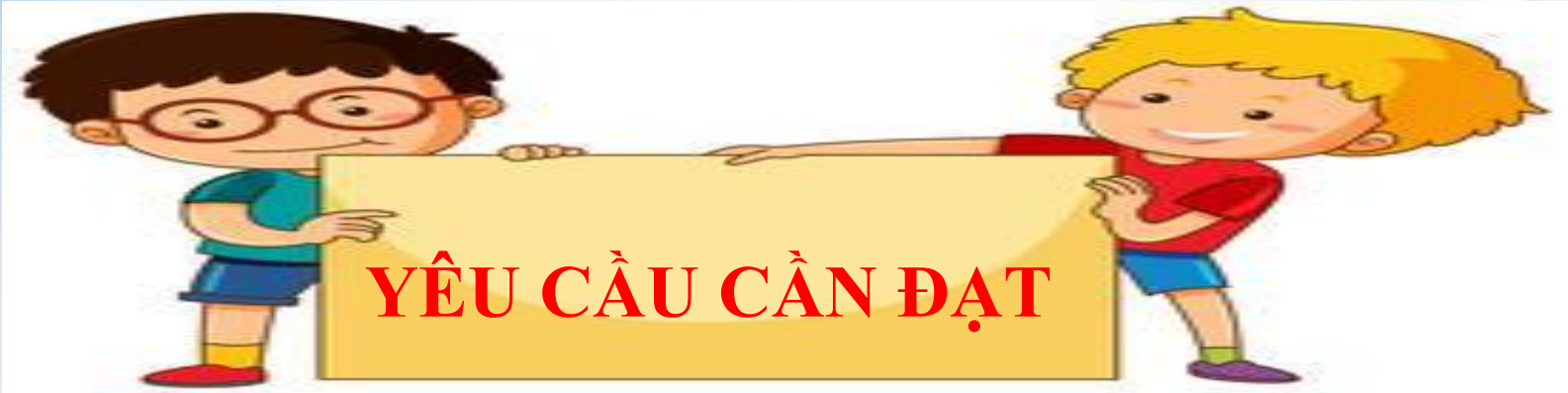

- Biết cách thực hiện đo độ dài những đồ vật thực tế ở xung quanh, gần gũi các em theo đơn vị cm.

- Có biểu tượng về độ dài đơn vị cm.

- Biết phân tích, so sánh các độ dài.

- HS được trải nghiệm, vận dụng cách đo độ dài vào việc đo các đồ vật có trong thực tế, qua đó rèn luyện năng lực giải quyết vấn đề trong thực tế.

luyện tập

1 a) Nêu độ dài của mỗi xe đồ chơi.

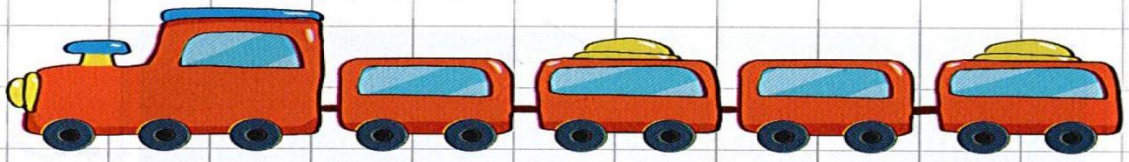

? cm

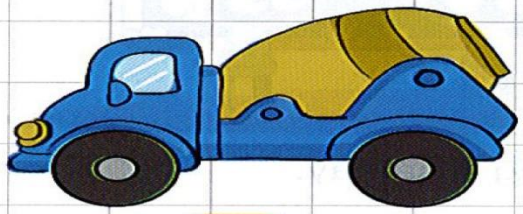

? cm

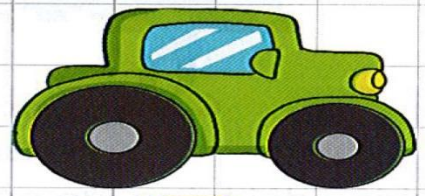

? cm

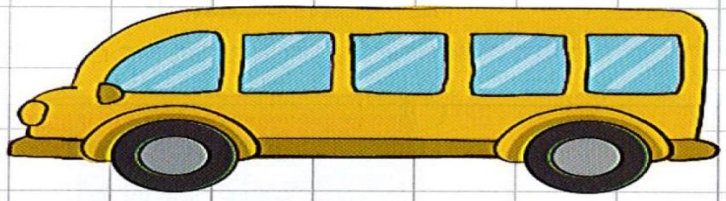

? cm

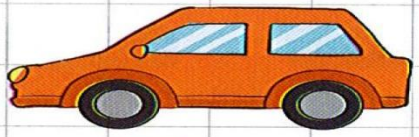

? cm

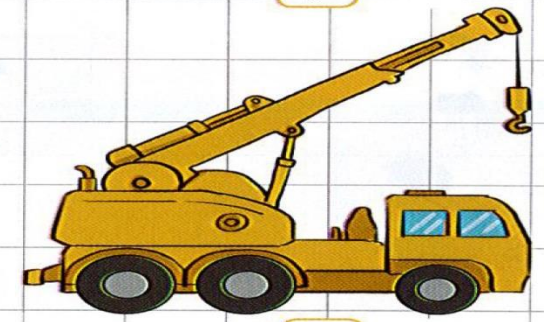

? cm

b) Đồ chơi nào dài nhất?

c) Có bao nhiêu xe ngắn hơn xe khách?

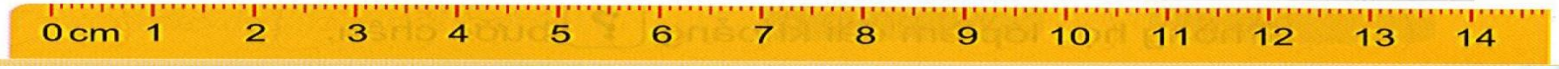

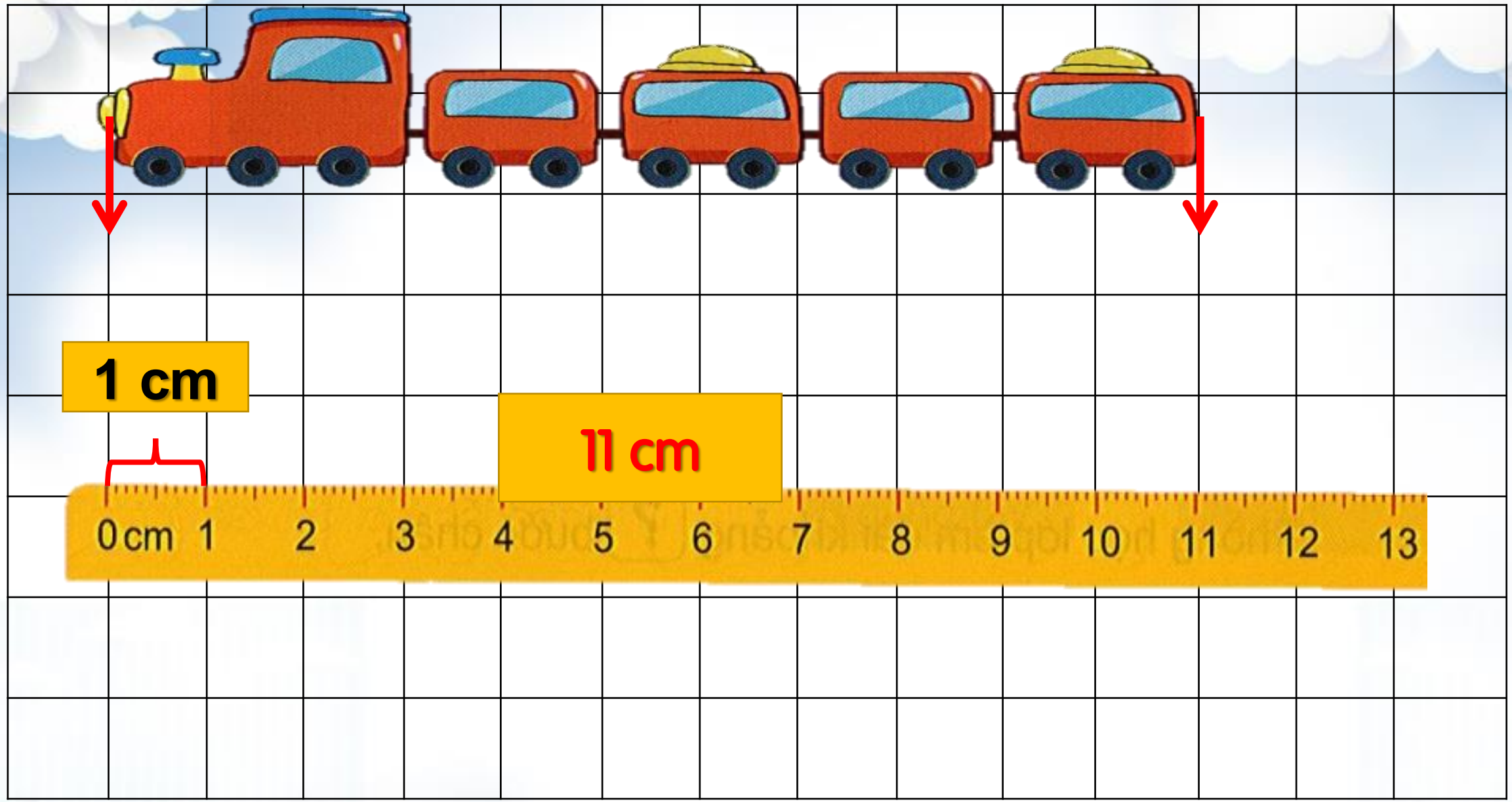

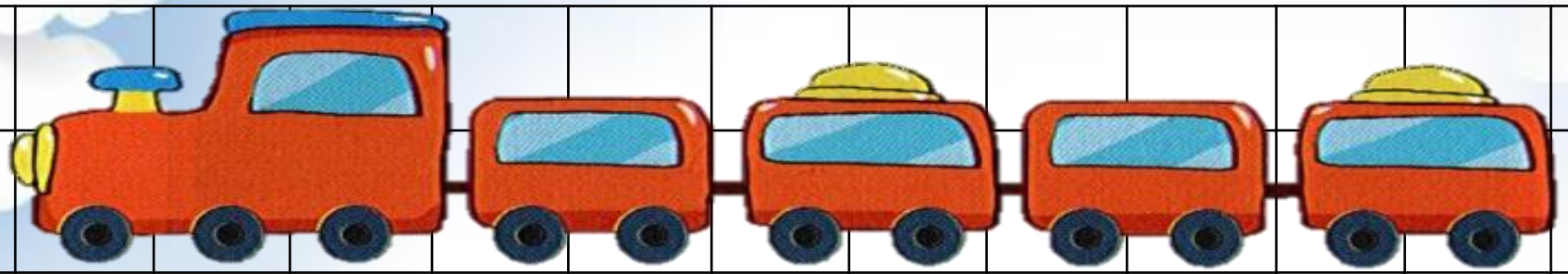

1 cm
11 cm
0 cm 1 2 3 4 5 6 7 8 9 10 11 12 13

1

11

11 cm

1 cm

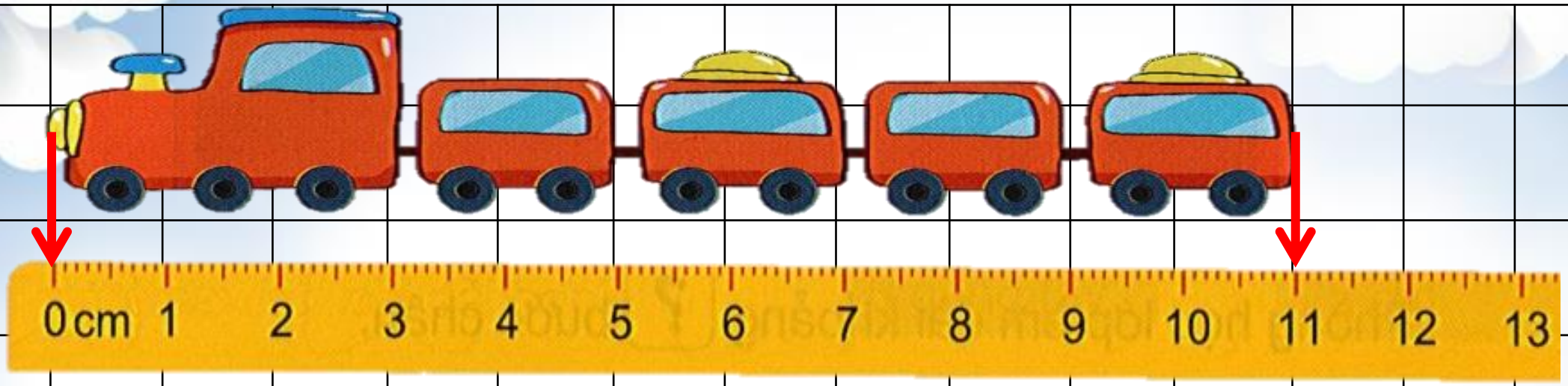

11 cm

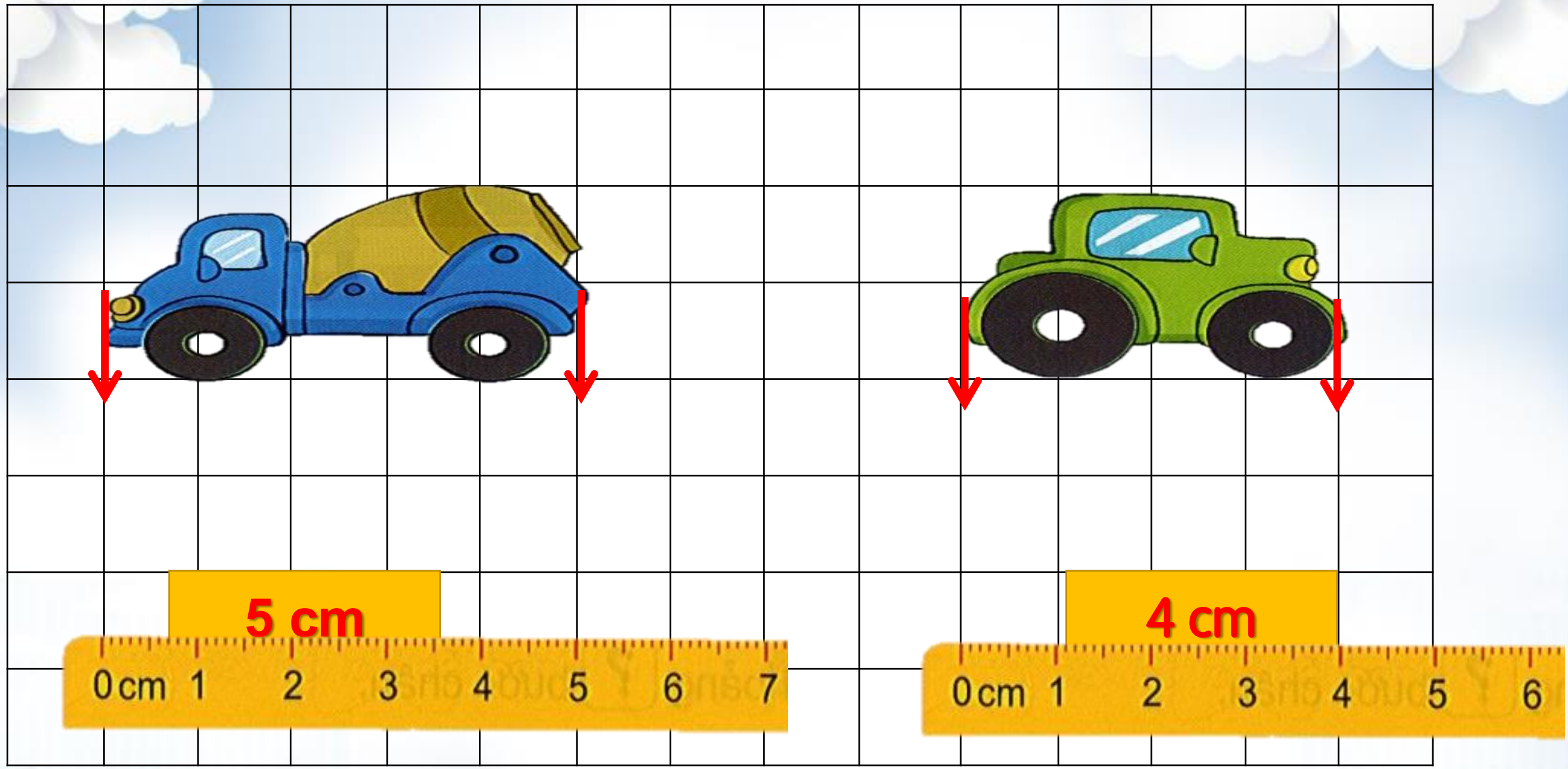
5 cm
0cm 1 2 3 4 5 6 7
4 cm
0cm 1 2 3 4 5 6

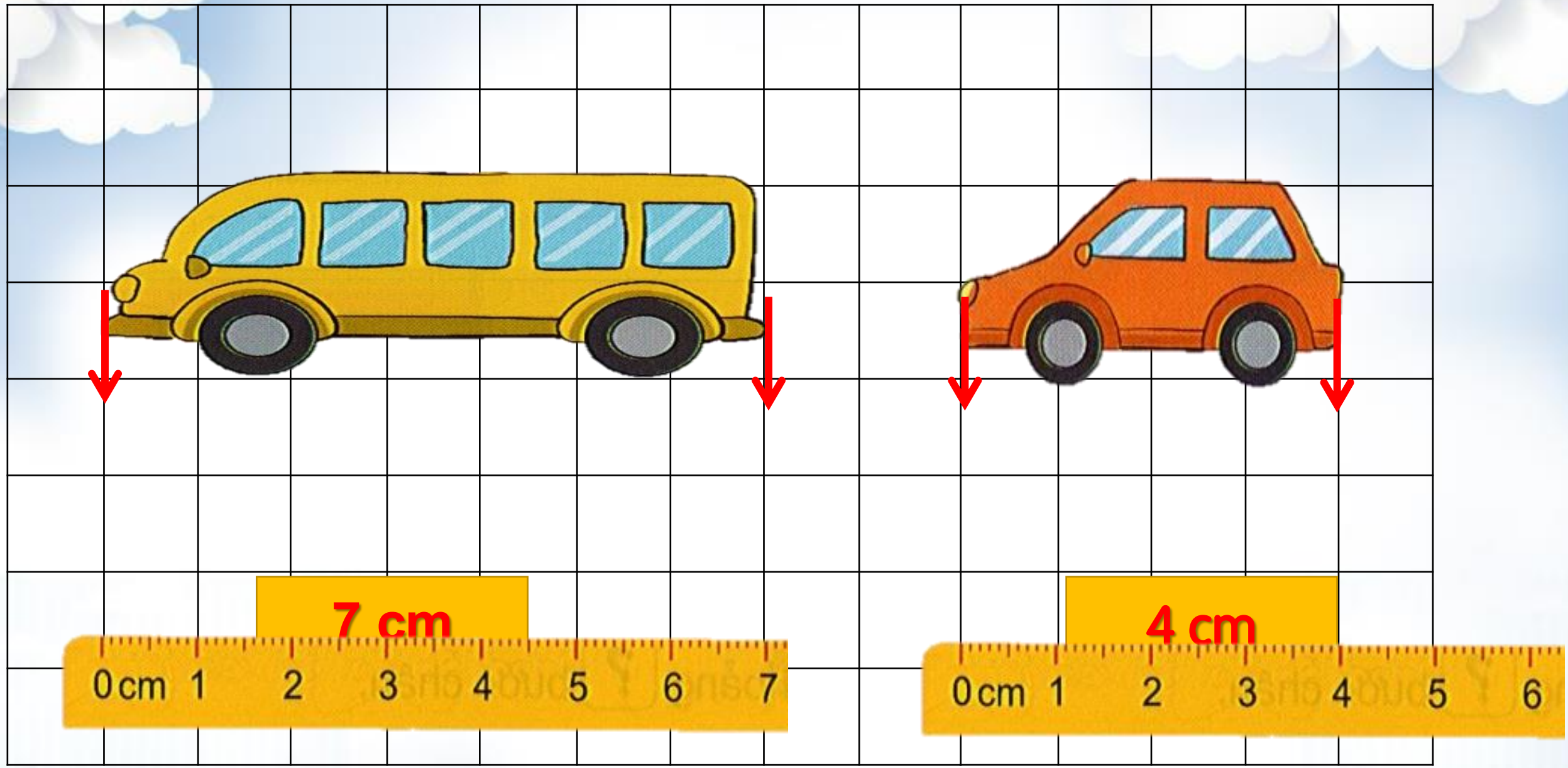
7 cm
0cm 1 2 3 4 5 6 7
4 cm
0cm 1 2 3 4 5 6

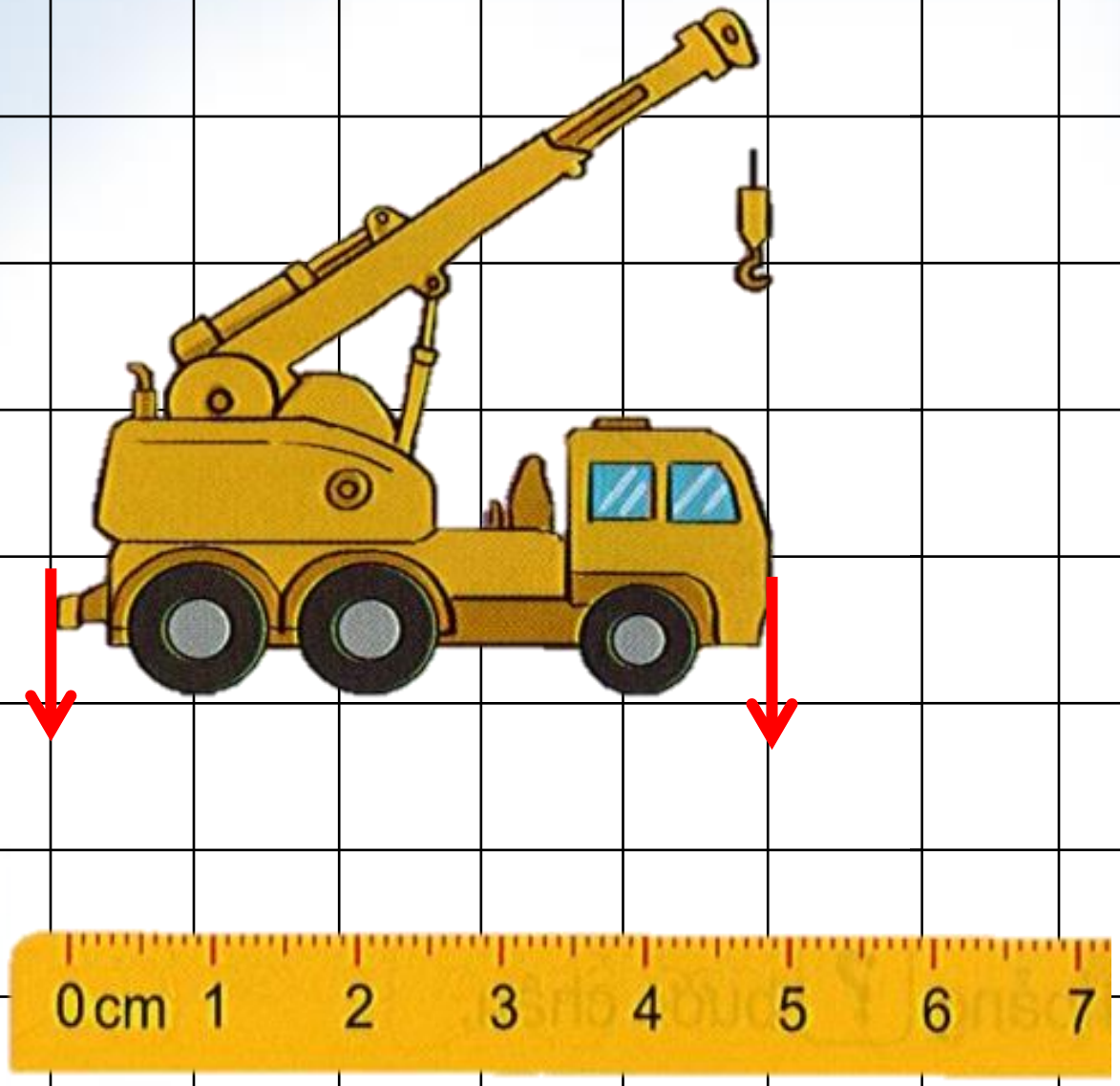

5 cm

Đồ chơi nào dài nhất ?

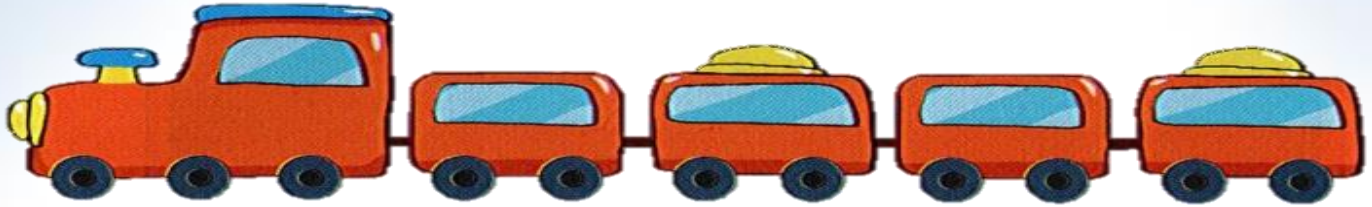

11cm ✓

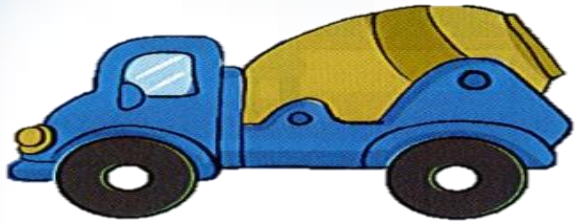

5 cm

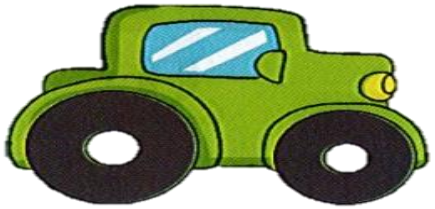

4 cm

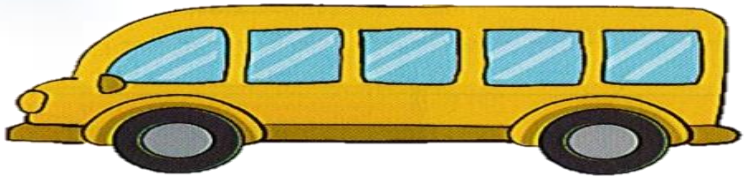

7 cm

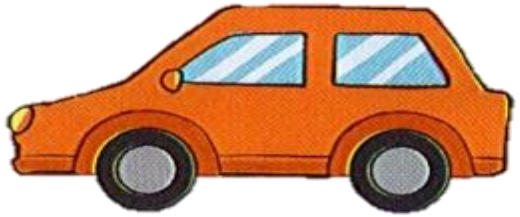

4 cm

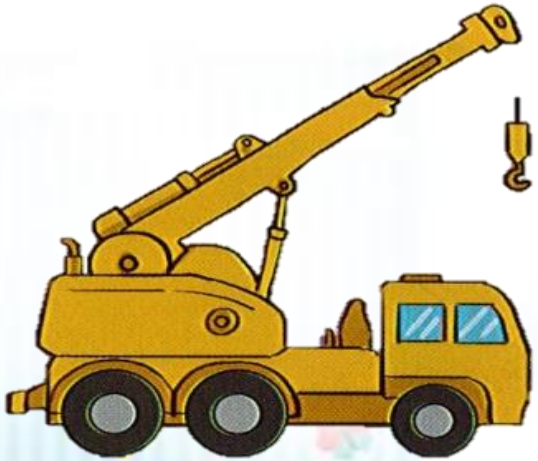

5 cm

Có bao nhiêu xe ngắn hơn xe khách 4

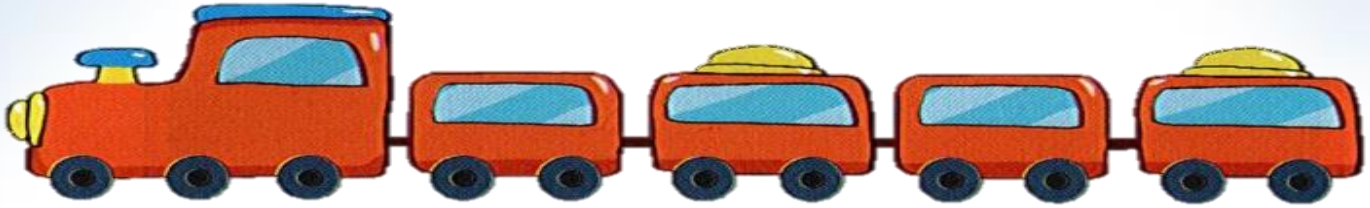

11cm

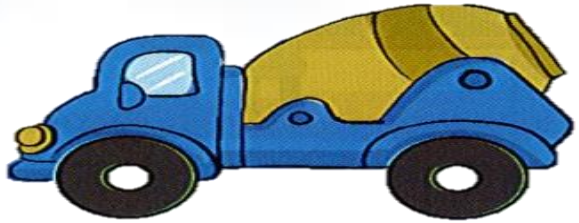

5 cm ✓

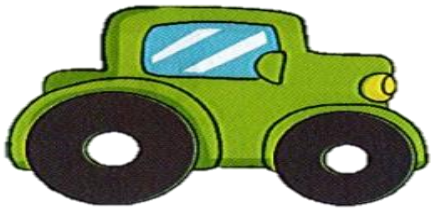

4 cm ✓

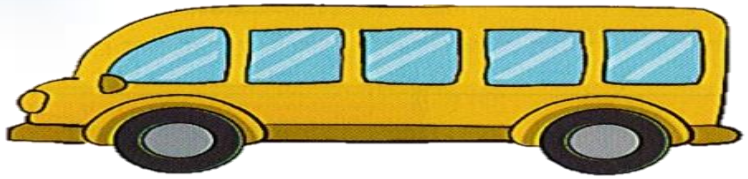

7 cm

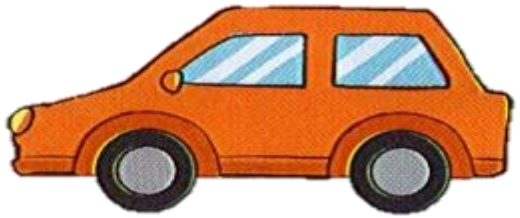

4 cm ✓

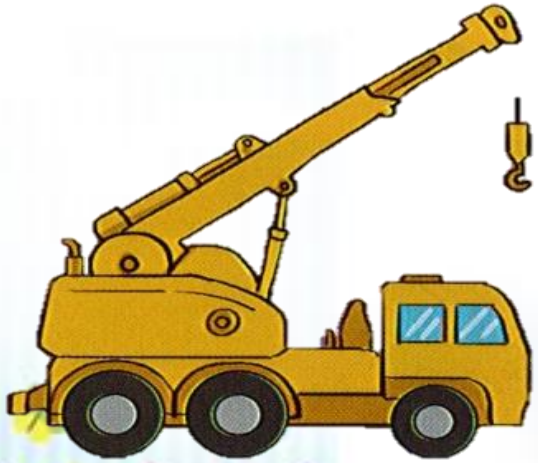

5 cm ✓

luyện tập

2

Đồ vật nào ngắn nhất ?

a)

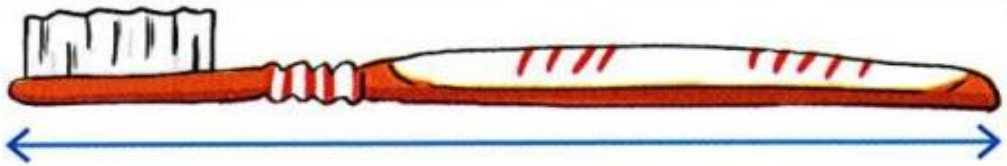

7 cm

b)

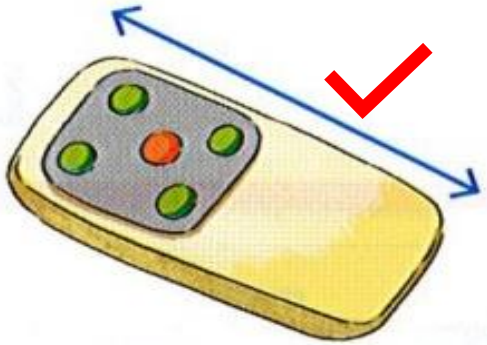

3 cm

c)

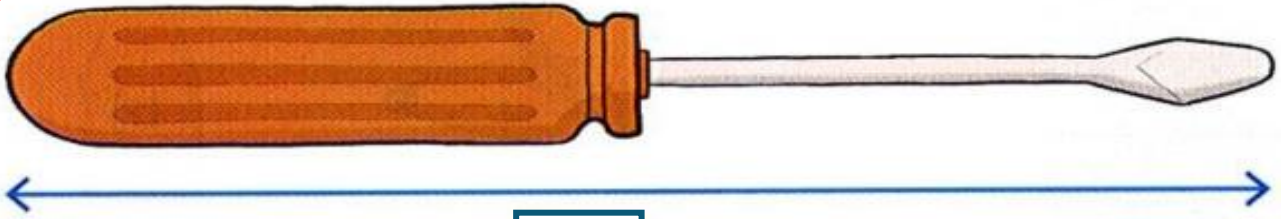

9 cm

THƯ GIÃN

luyện tập

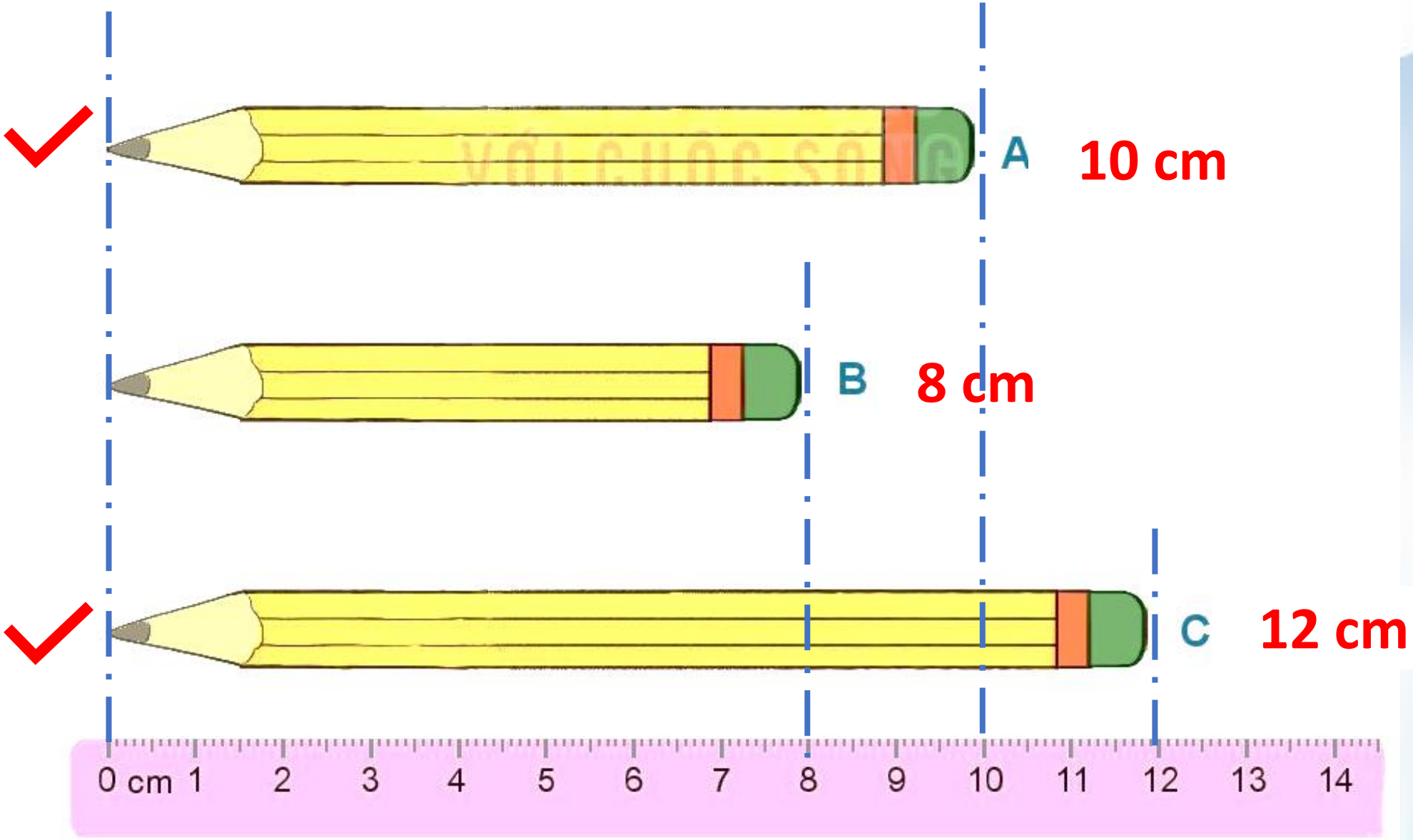

3 **Bút chì nào dài hơn 8cm ?**

luyện tập

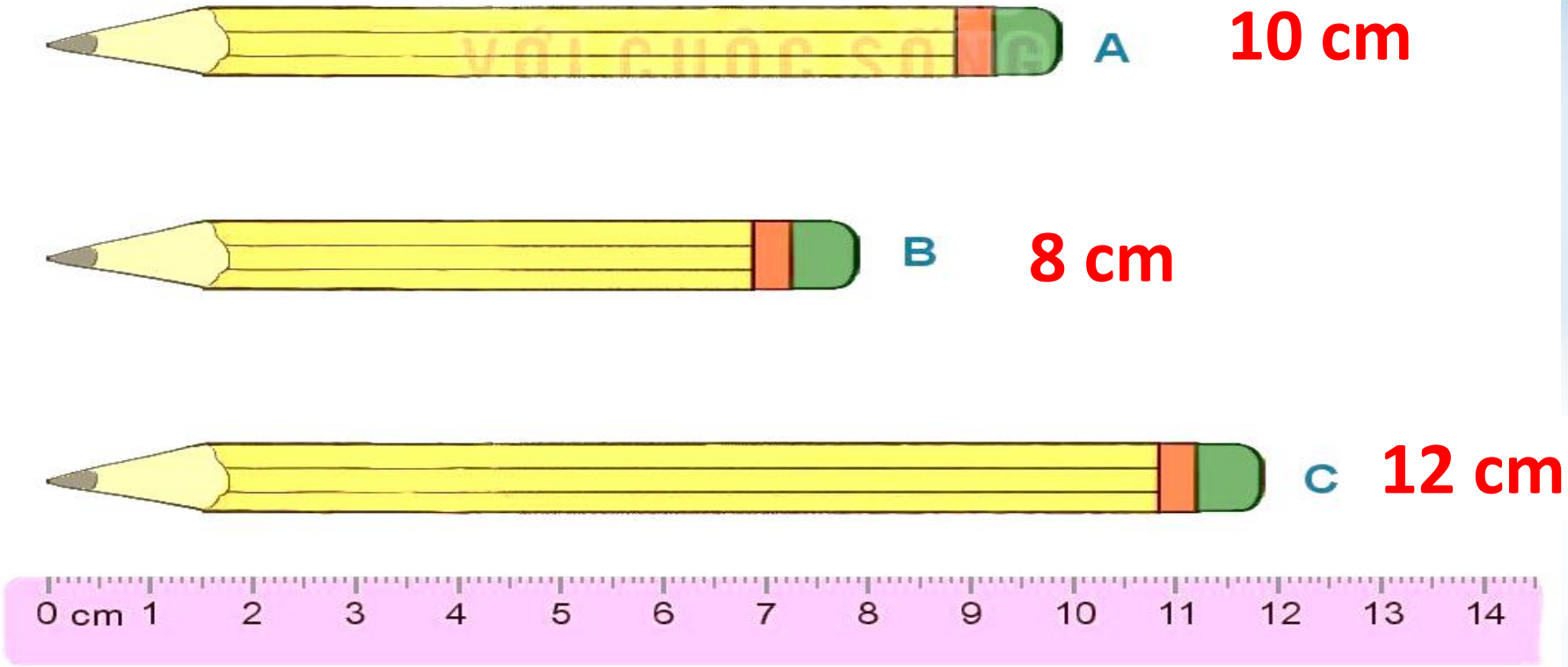

3 Sắp xếp các bút chì theo thứ tự tăng dần

Thứ tự tăng dần: B, A, C

Tiết học kết thúc

xin chào và

hẹn gặp lại !

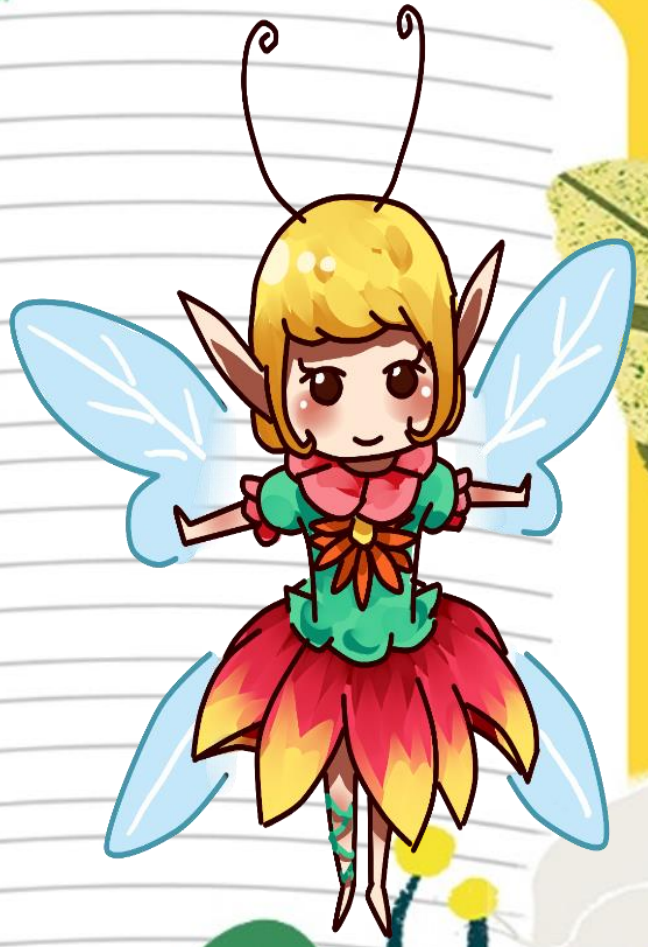

KTUTS
KTUTS