PHÒNG GD & ĐT QUẬN LONG BIÊN

MÔN TOÁN – LỚP 1

luyện tập

1

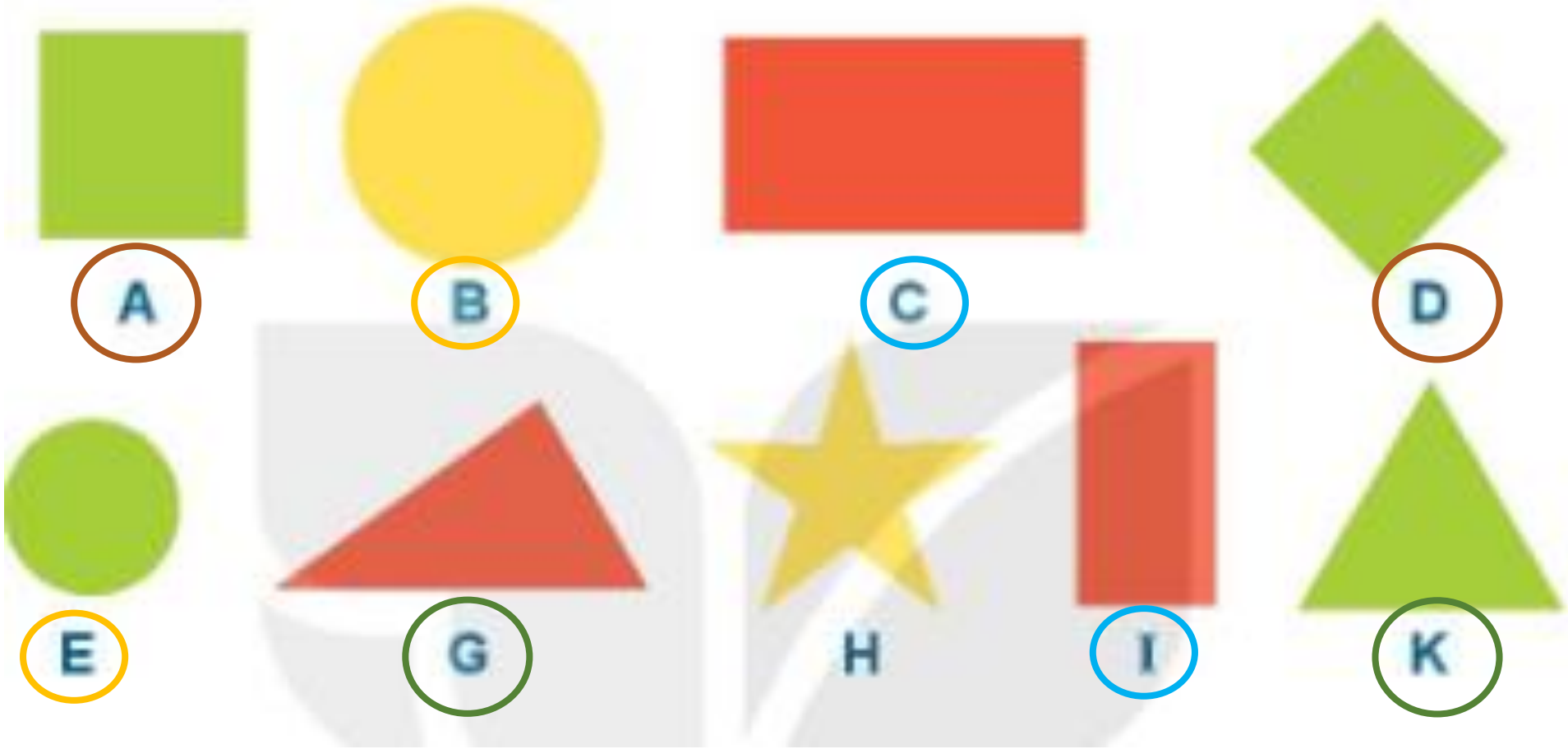

a. Những hình nào là hình vuông?

b. Những hình nào là hình tam giác?

c. Những hình nào là hình tròn?

d. Những hình nào là hình chữ nhật?

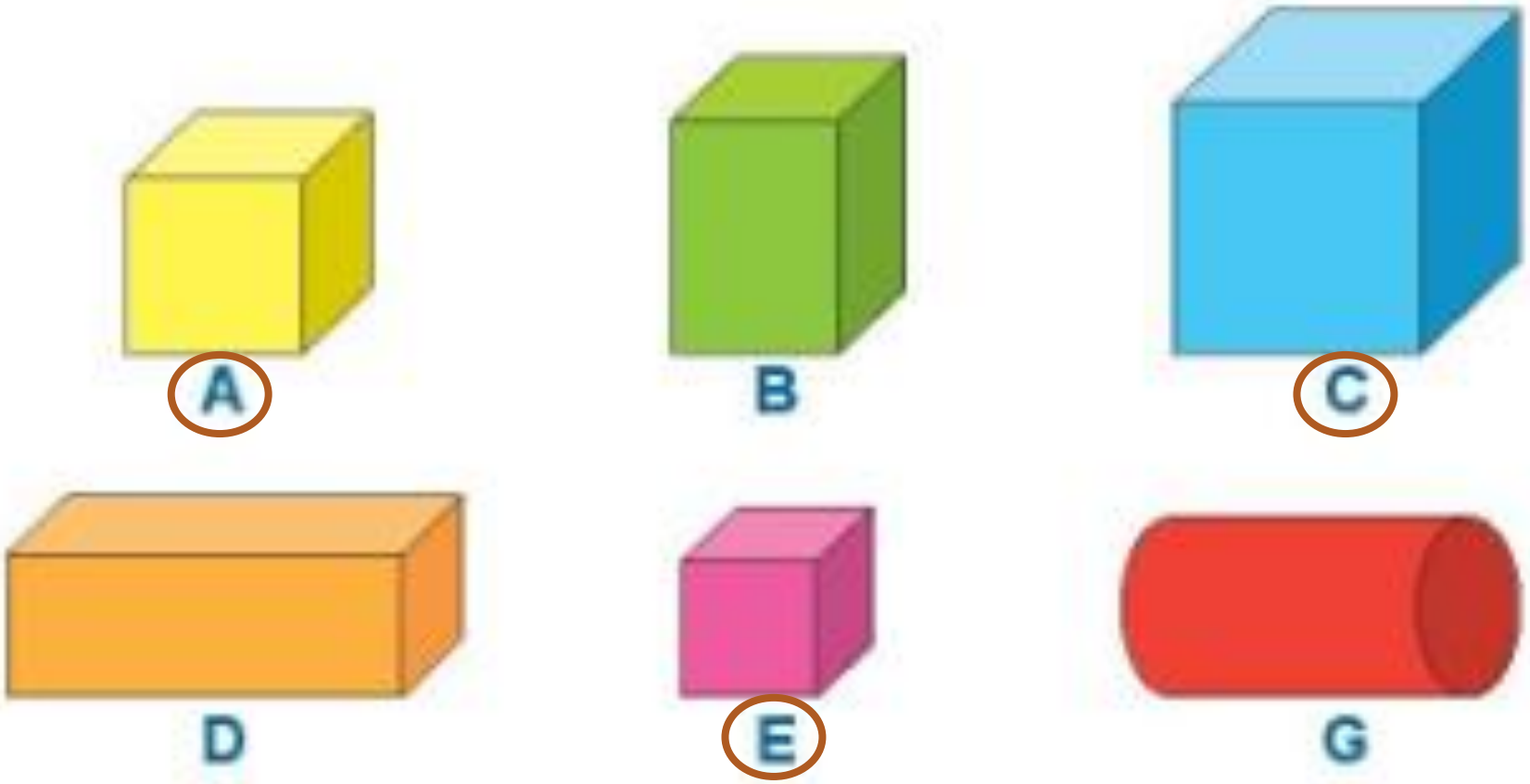

2 Những hình nào là khối lập phương?

3 Hình thích hợp đặt vào dấu “?” là hình nào?

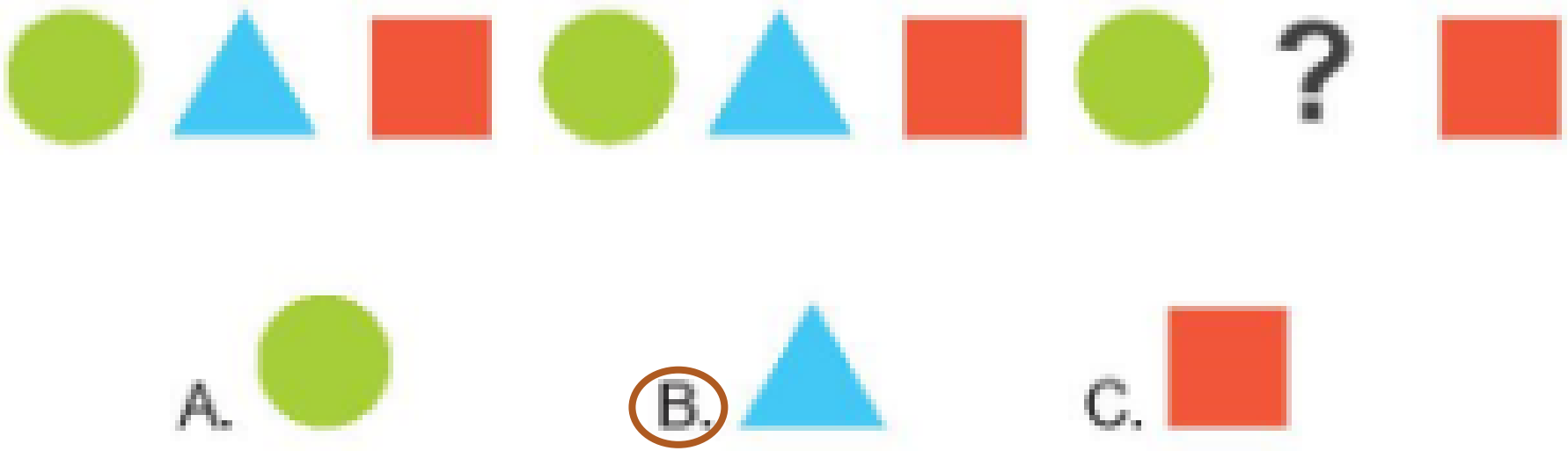

4 Từ bốn hình tam giác như nhau

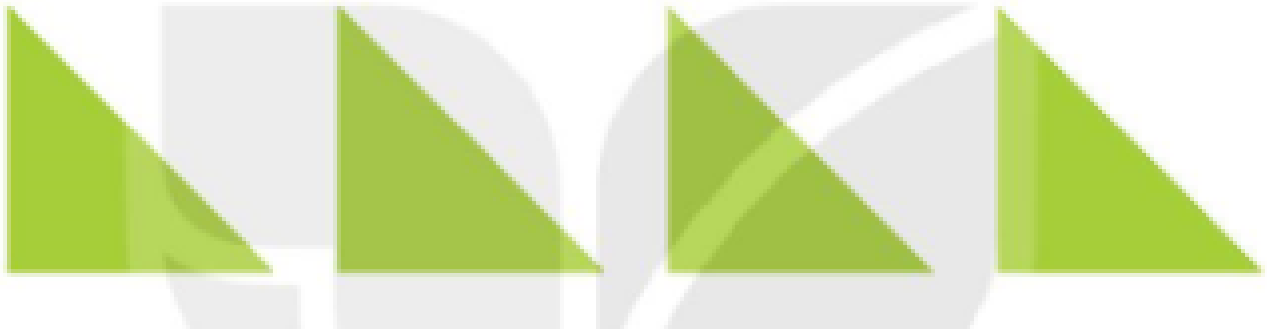

Hãy ghép thành:

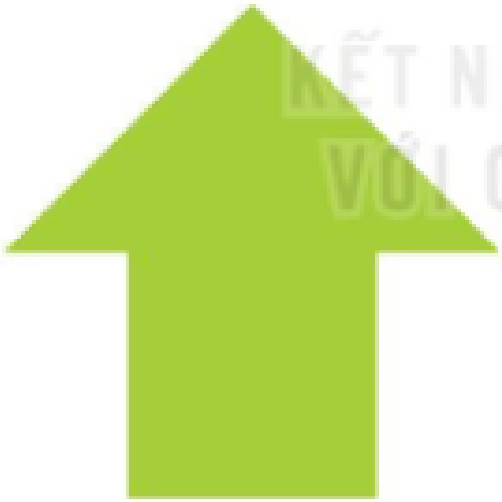

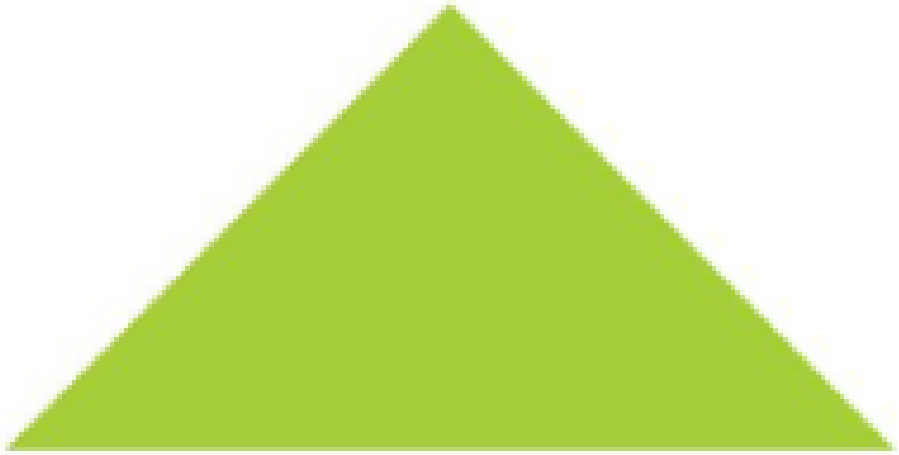