TRƯỜNG MẦM NON HOA SỮA	BÀI TẬP LỚP MẪU GIÁO BÉ 3 – 4 TUỔI Họ và tên trẻ:…….. Lớp:……

Bài 9 – Nhận biết nhóm số lượng trong phạm vi 5

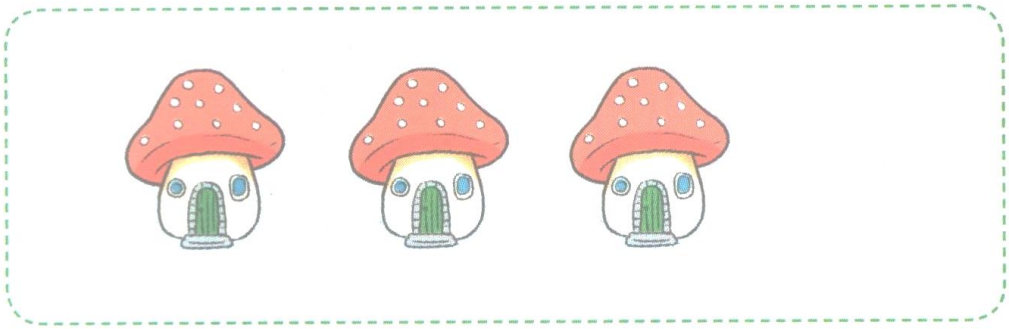

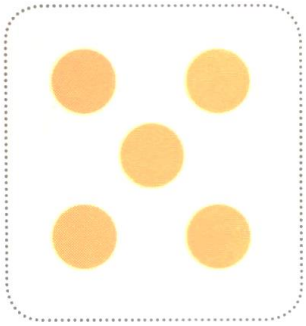

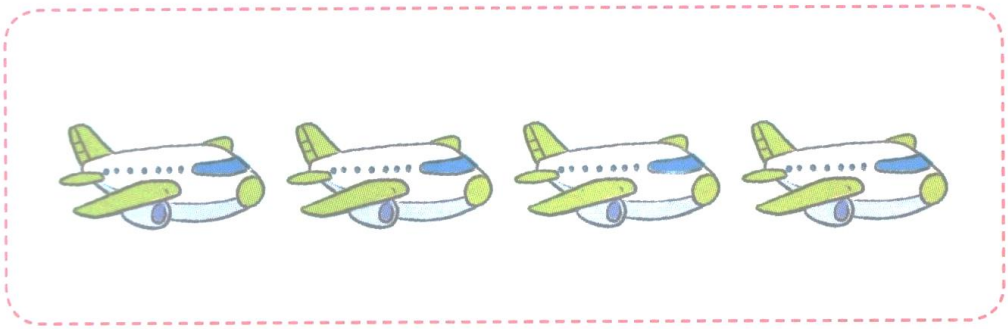

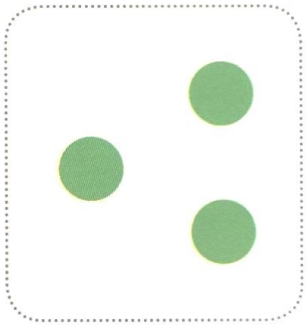

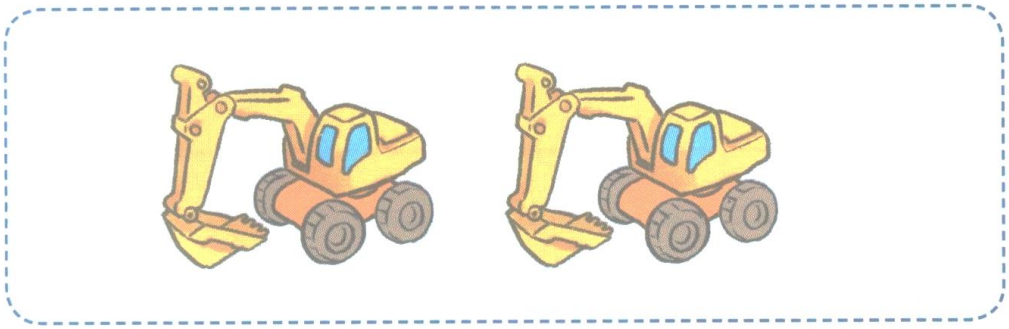

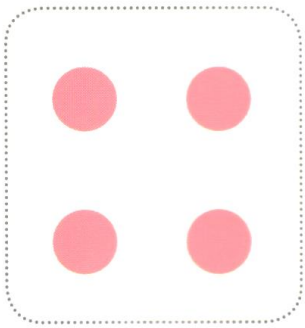

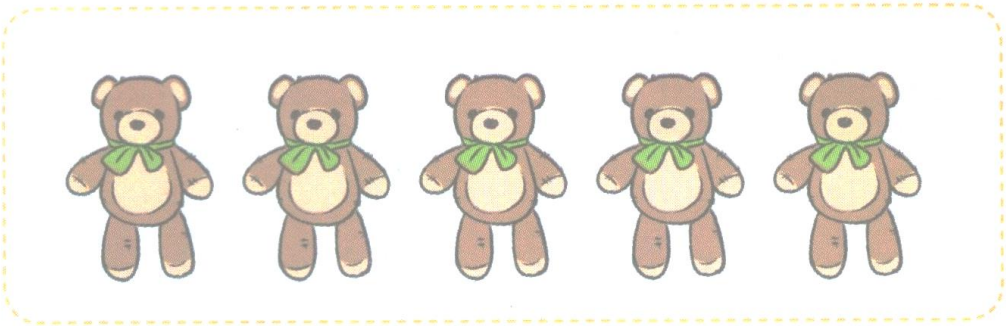

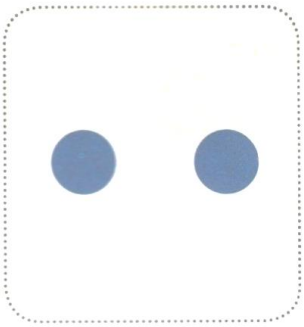

❈ Bé hãy: Đếm số lượng đồ chơi trong mỗi nhóm và nối với số chấm tròn tương ứng.