PHÒNG GD &ĐT QUẬN LONG BIÊN
TRƯỜNG MẦM NON TÂN MAI

PHIẾU BÀI TẬP

Họ và tên trẻ:.....

Lớp :.....

Bài 1:

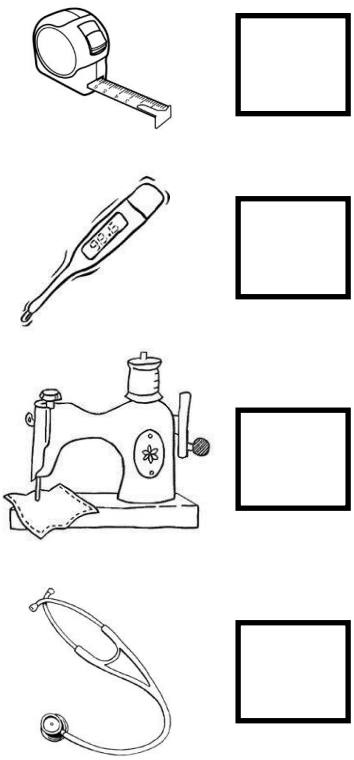

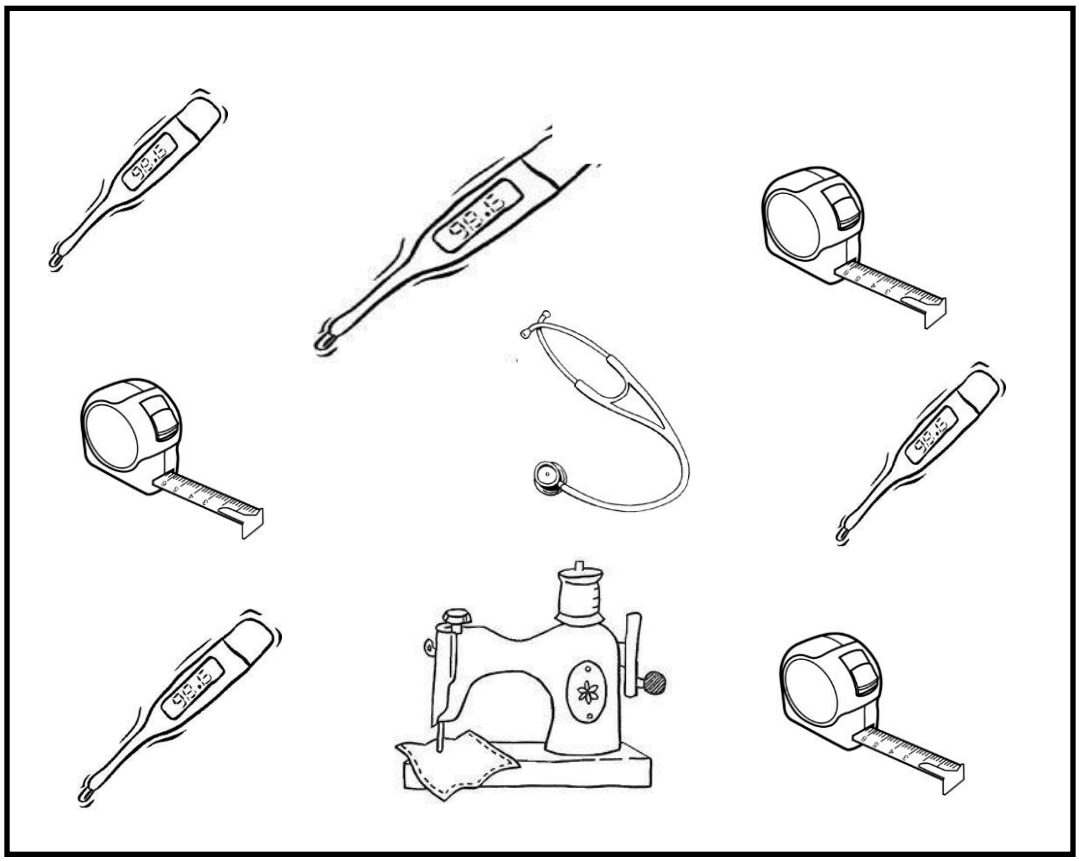

Bé hãy đếm số dụng cụ các nghề và điền số thích hợp vào ô trống tương ứng với số dụng cụ đó:

Bài 2:

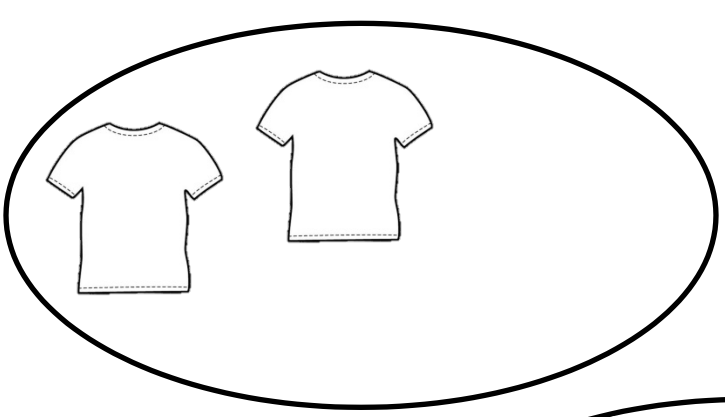

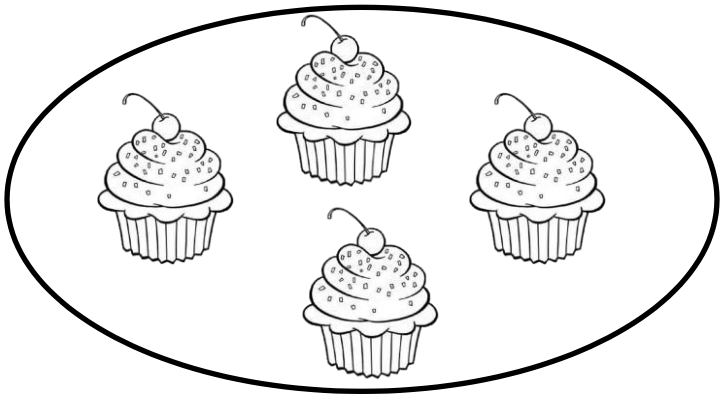

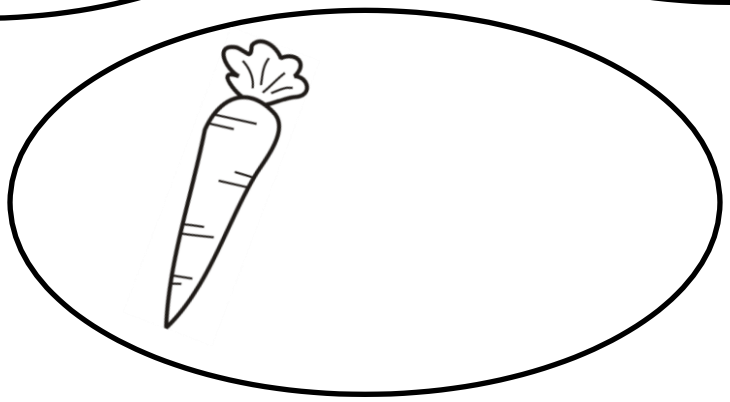

Bé hãy vẽ thêm hoặc gạch bớt để có nhóm số lượng là 3 :