Bài 25

DÀI HƠN, NGẮN HƠN (tiết 2)

CAO HƠN, THẤP HƠN

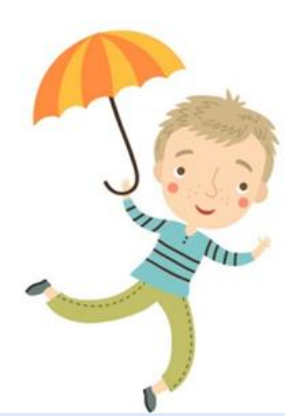

Mục tiêu

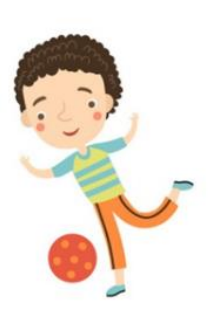

Nhận biết và biết cách xác định vật nào cao hơn, thấp hơn, vật nào cao nhất, vật nào thấp nhất trong một nhóm vật.

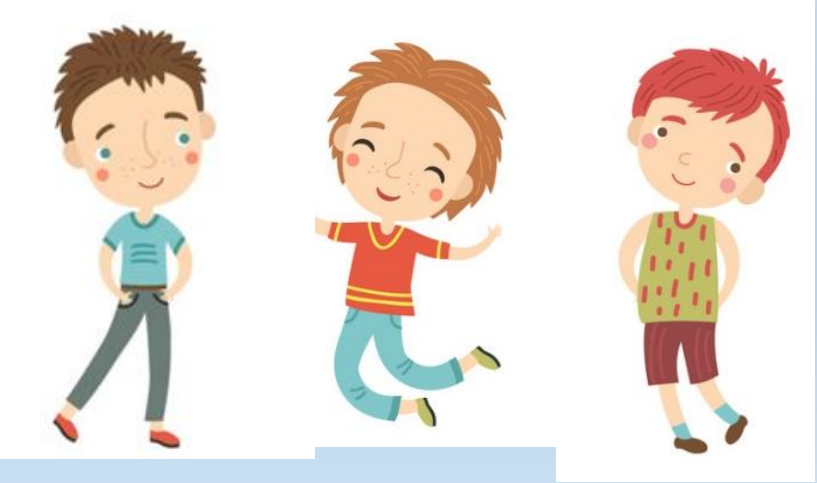

Khám phá

Cao hơn, thấp hơn

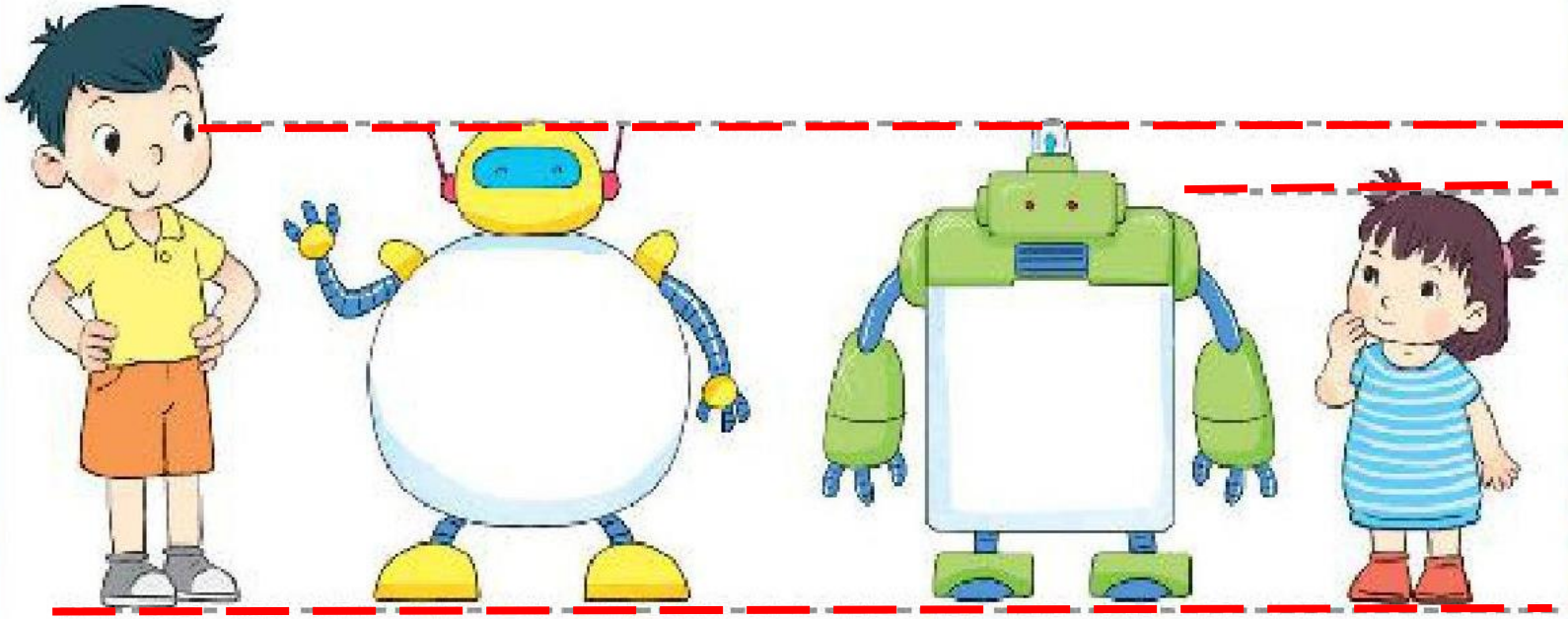

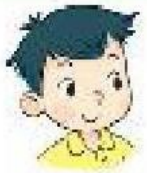

cao hơn

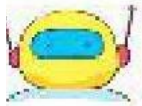

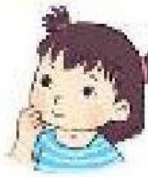

thấp hơn

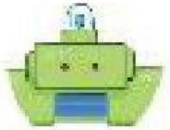

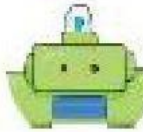

bằng nhau

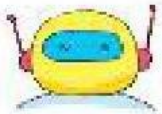

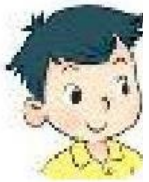

cao nhất

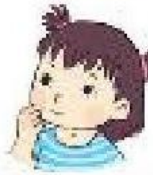

thấp nhất

Cô giáo sẽ xếp bạn nào ngồi trên, bạn nào ngồi dưới trong lớp để 2 bạn đều nhìn rõ bảng?

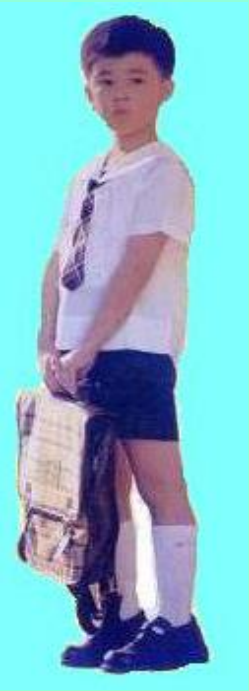

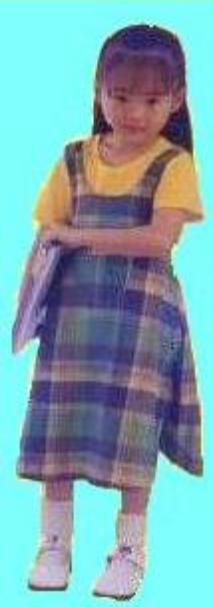

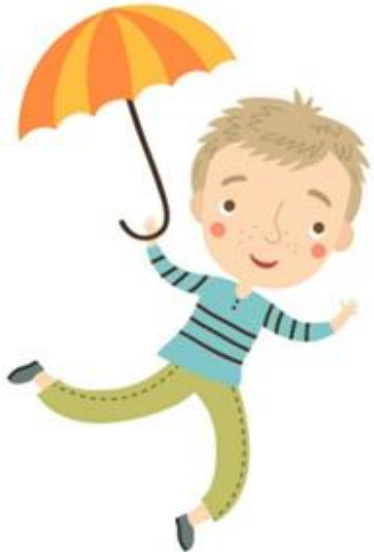

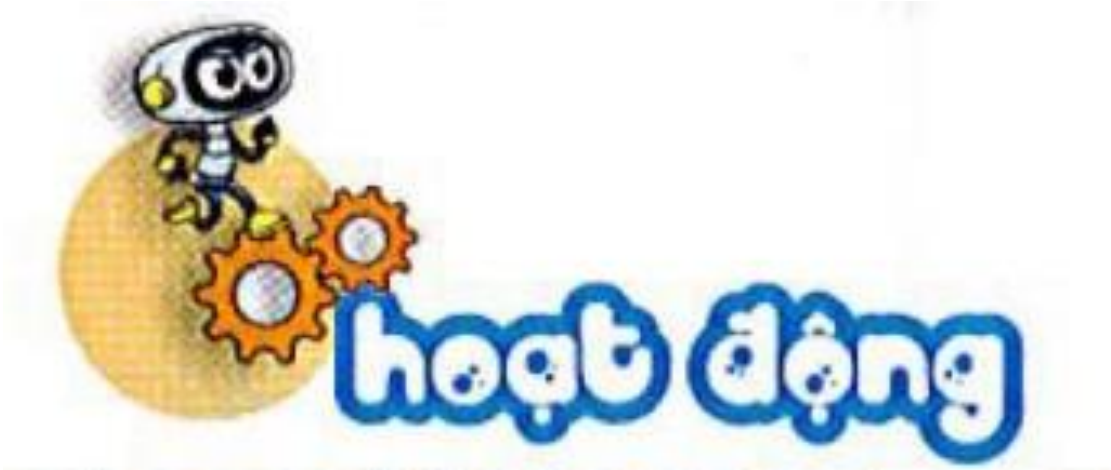
hoạt động

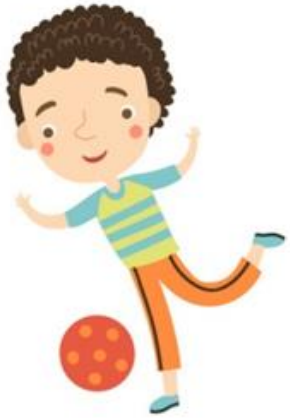

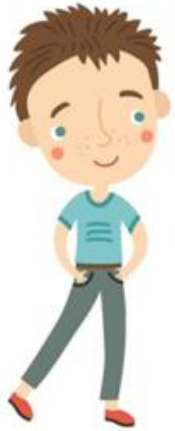

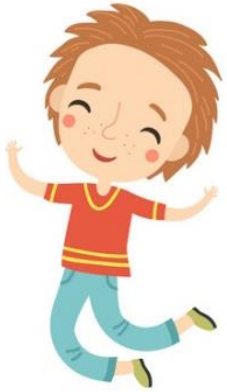

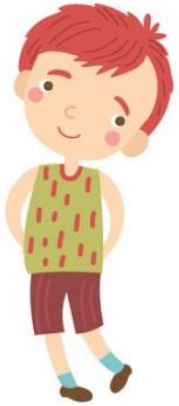

1 Con vật nào cao hơn?

a)

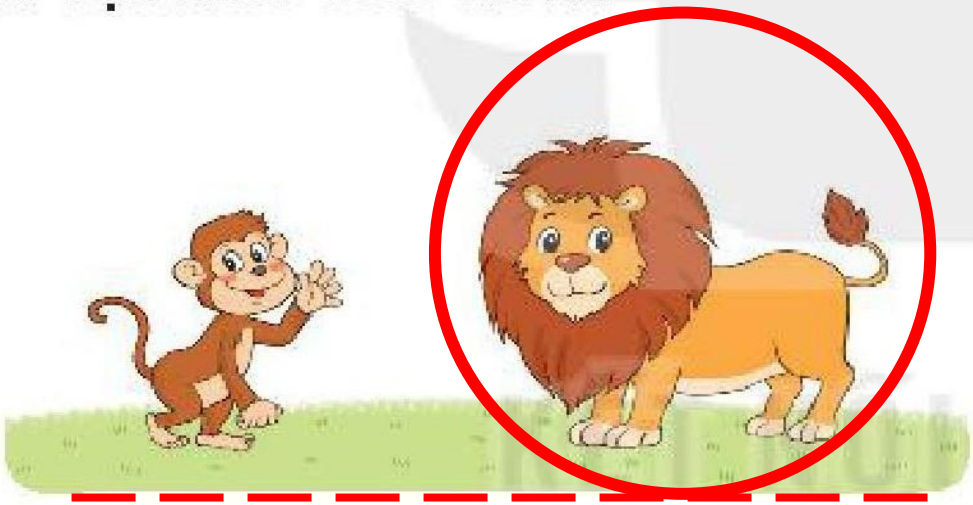

b)

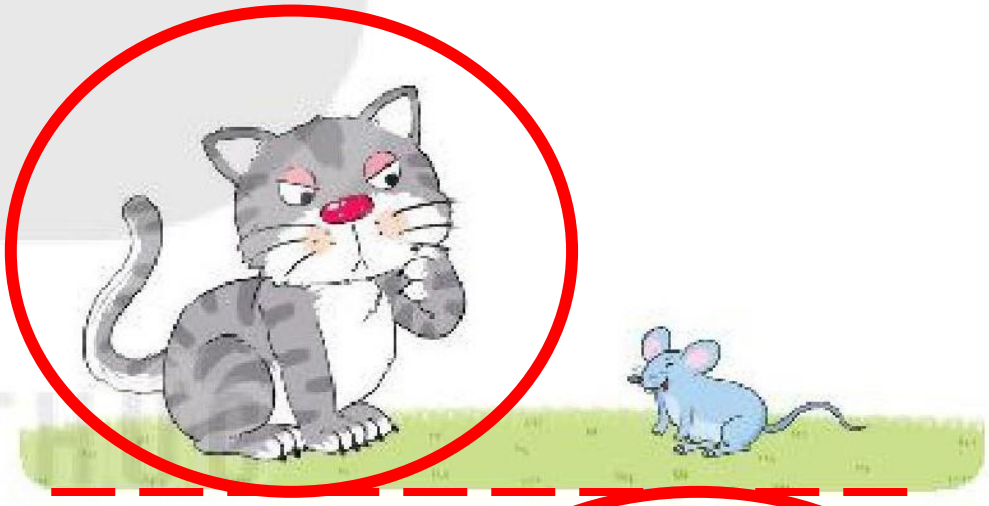

c)

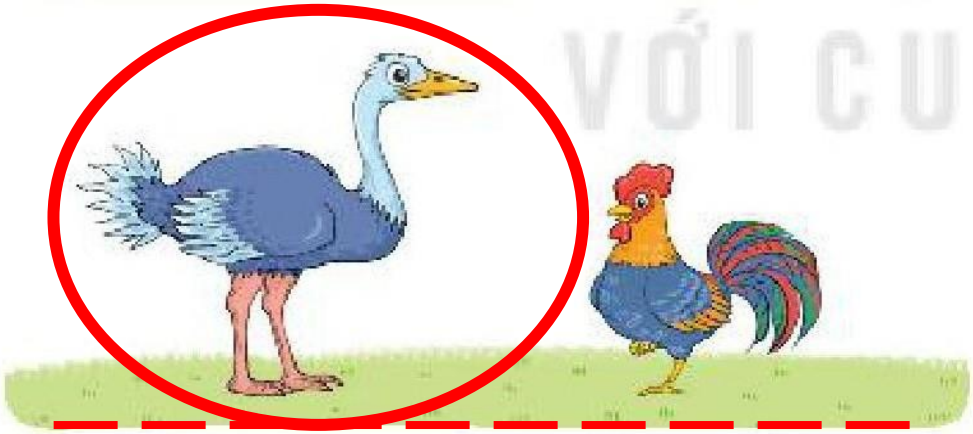

d)

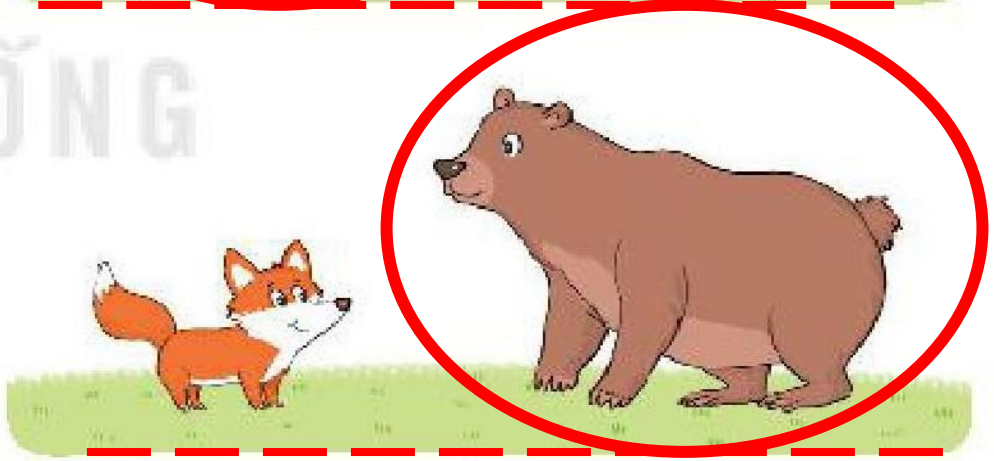

TRI THỨC VỚI CUỘC SỐNG

Giảo lao

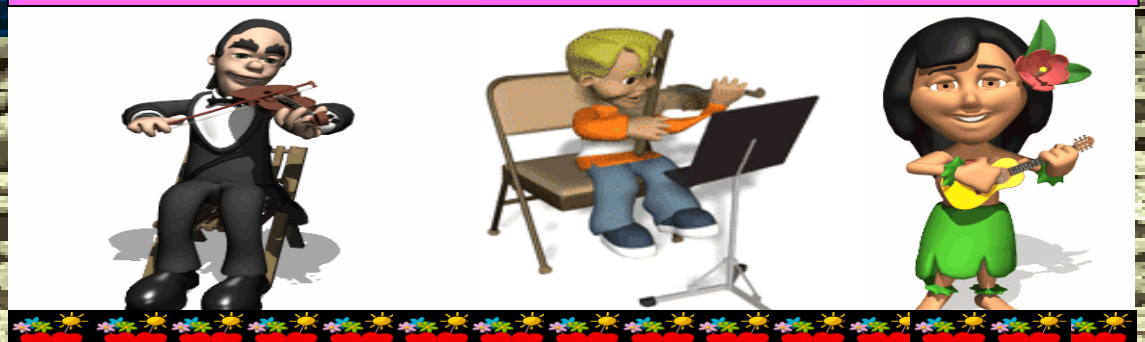

2 Lọ hoa nào thấp hơn?

a)

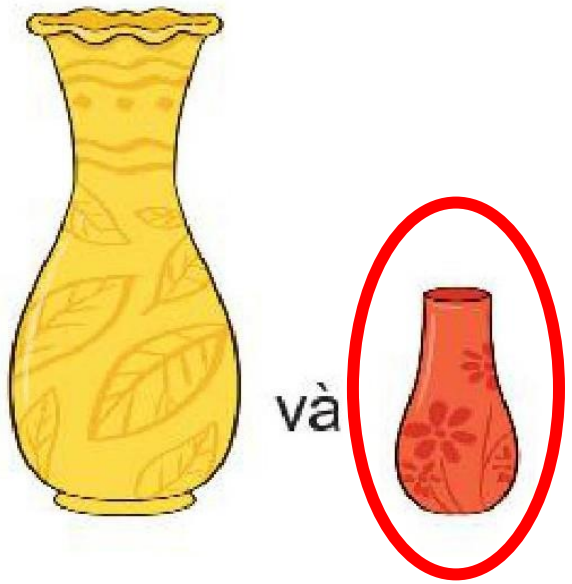

b)

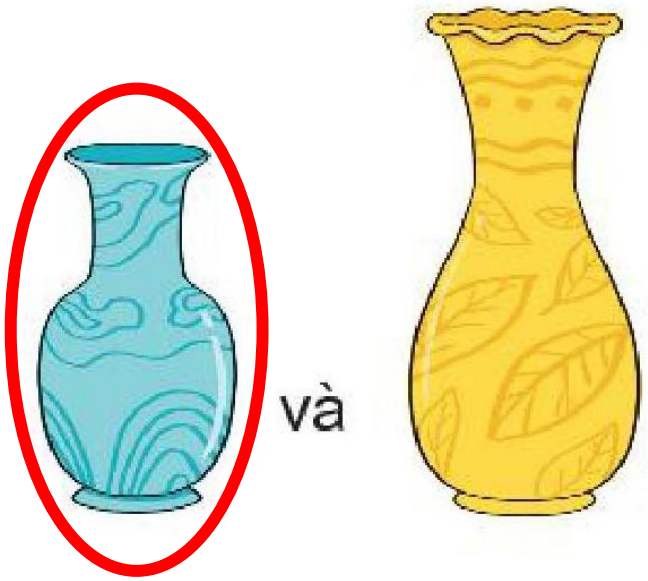

c)

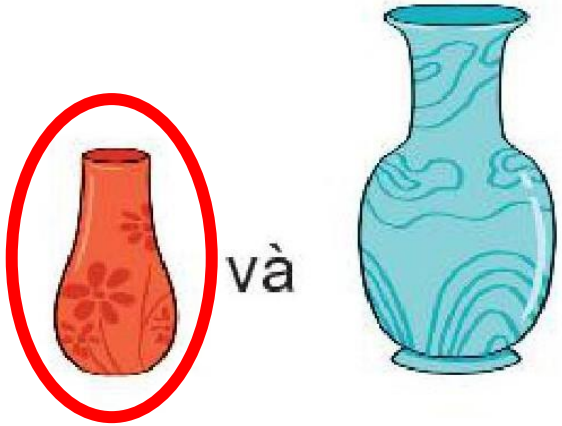

3.

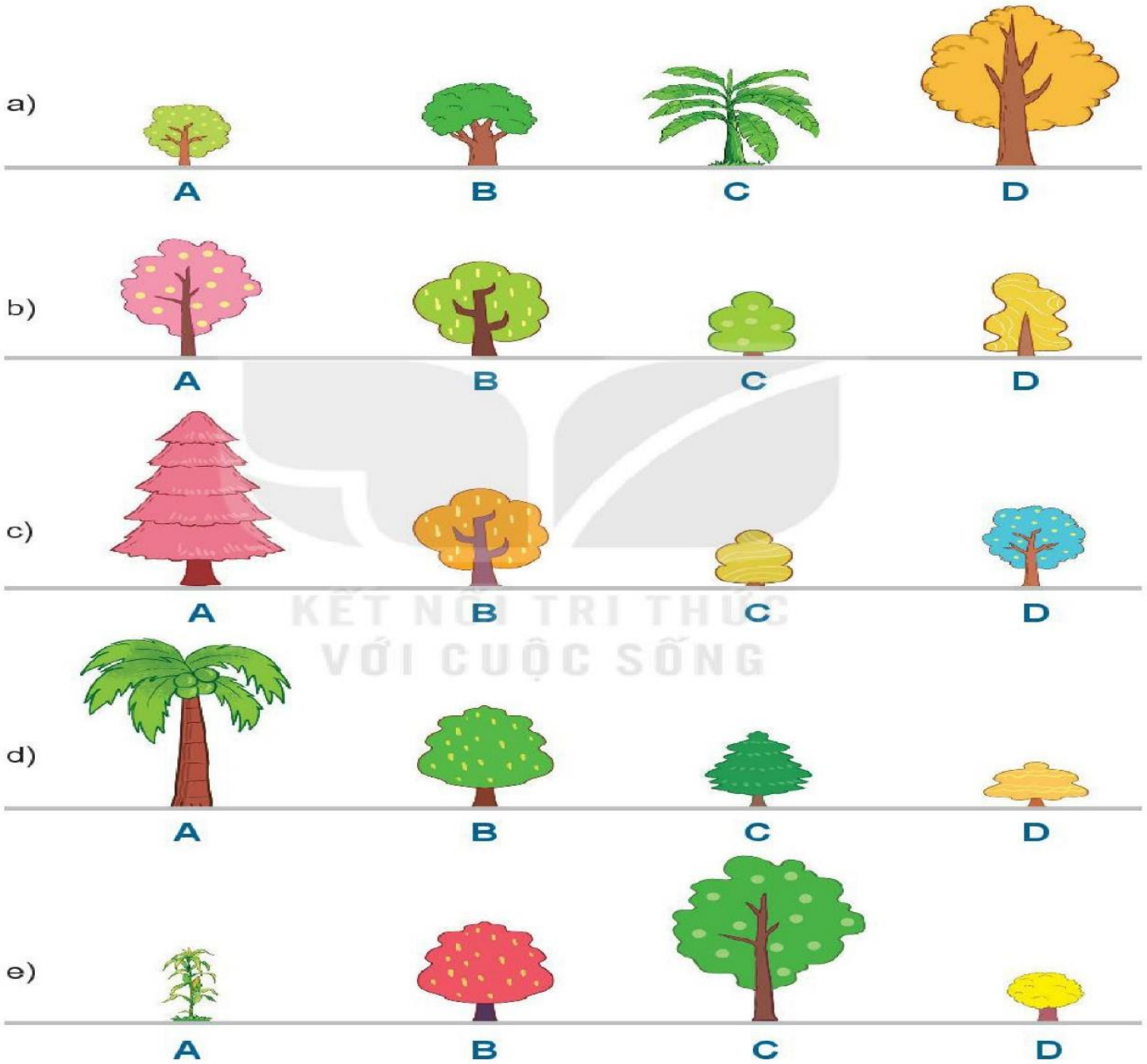

Tìm cây cao nhất, cây thấp nhất trong mỗi hàng:

KẾT NỐI TRI THỨC
VỚI CUỘC SỐNG

a)

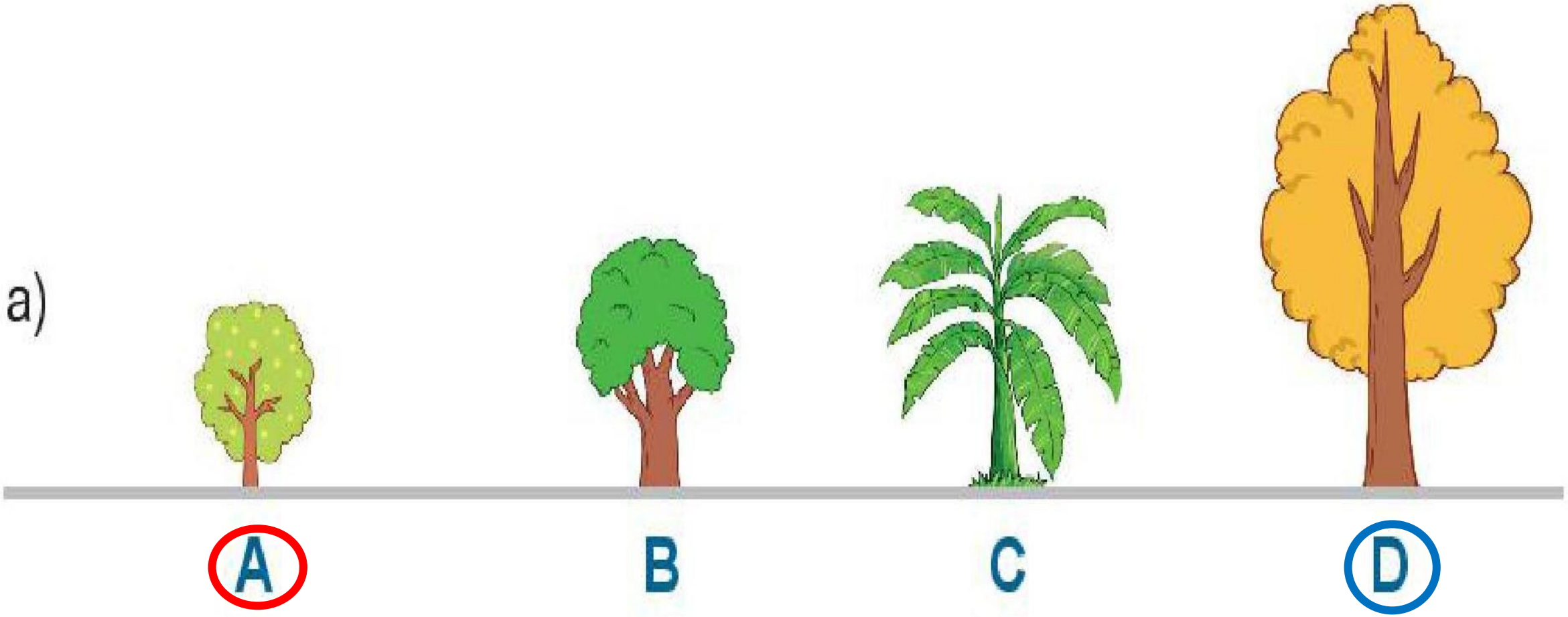

b)

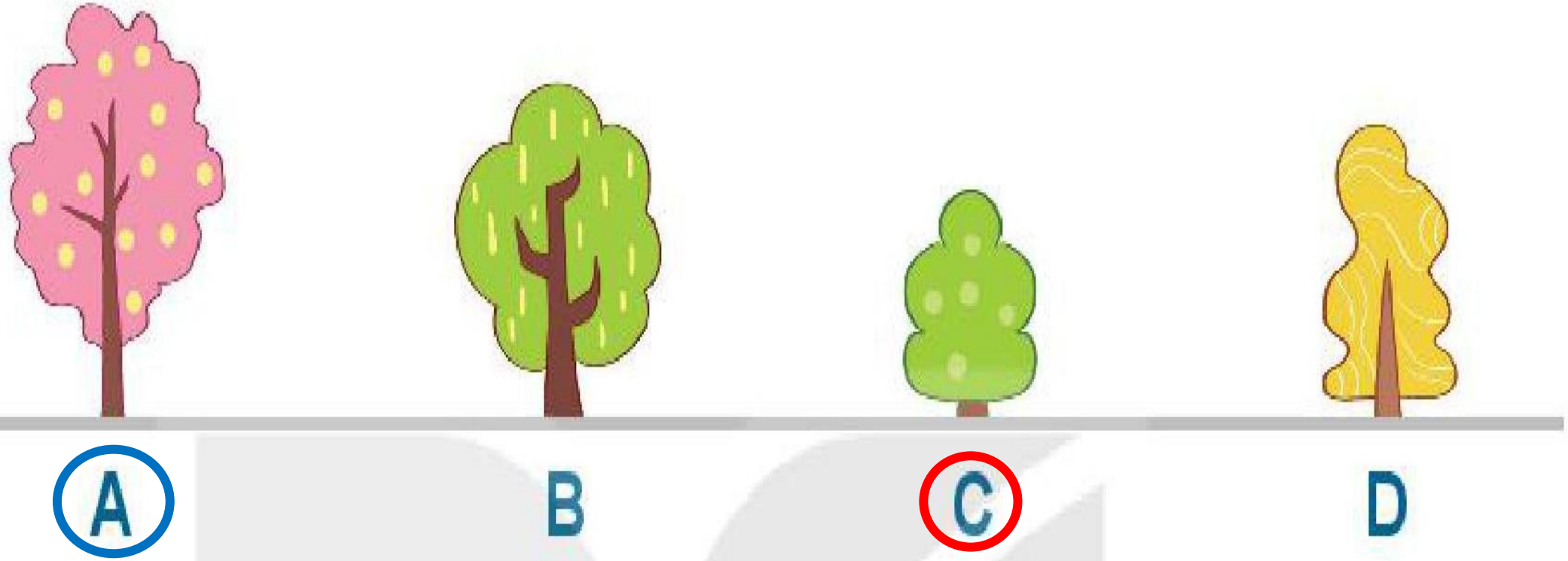

c)

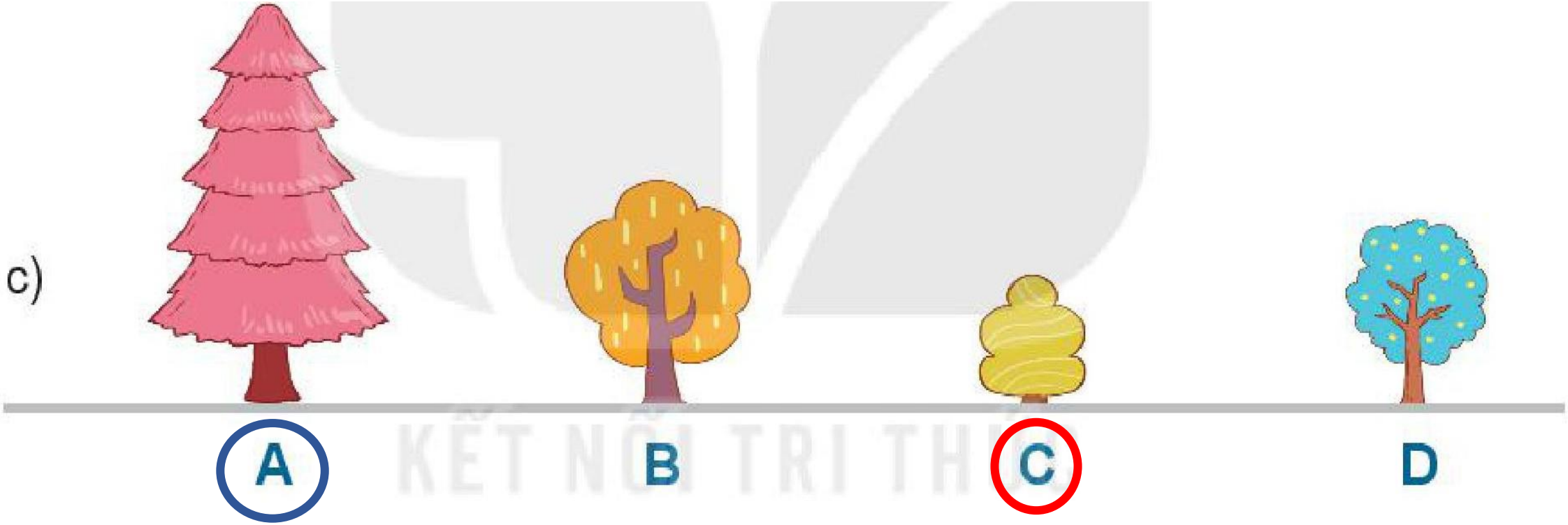

d)

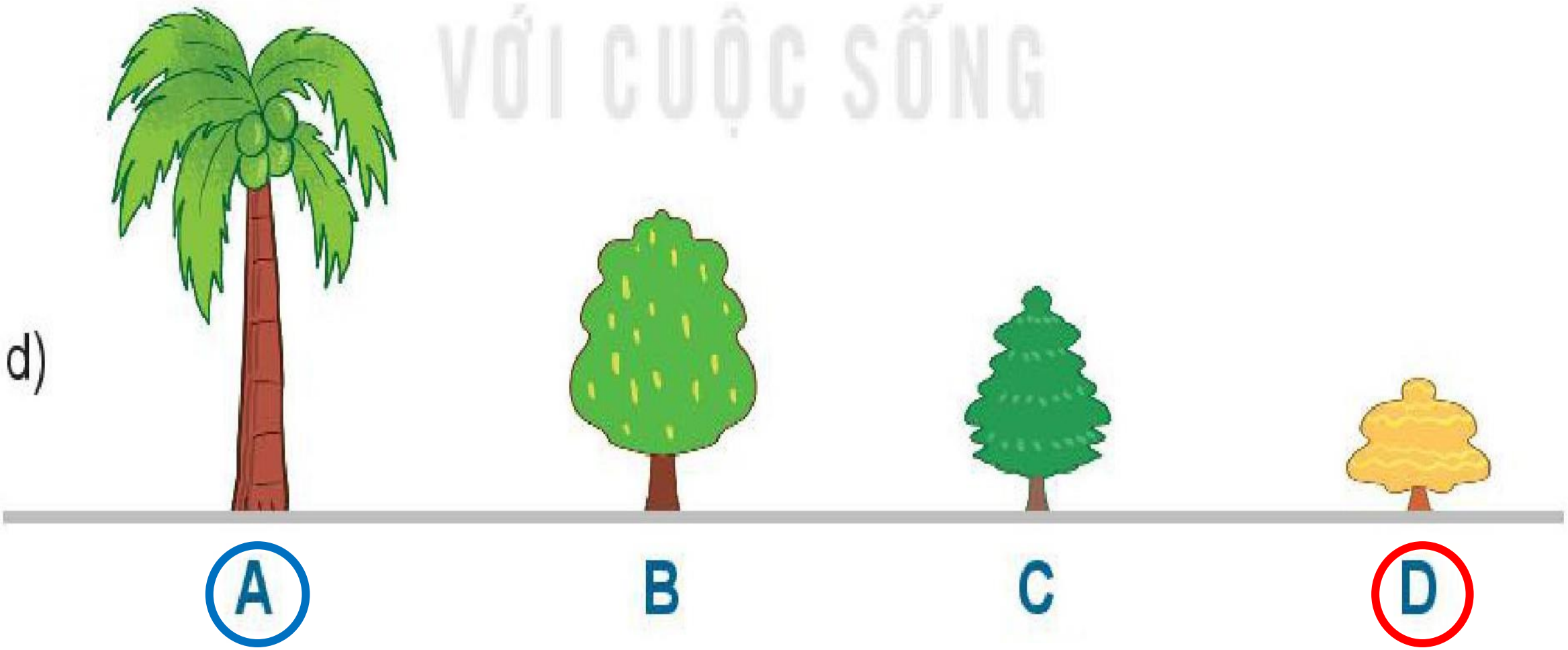

VỚI CUỘC SỐNG

e)

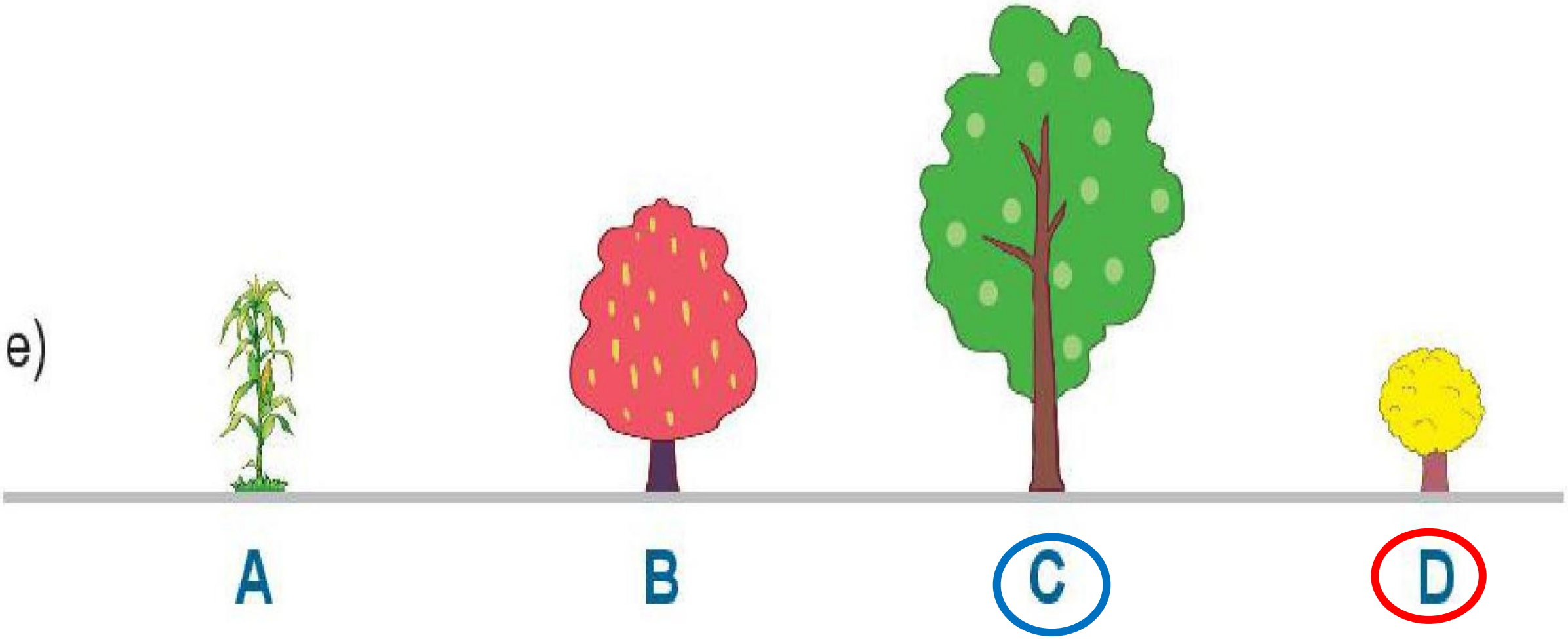

Dặn dò

☞ **Tập so sánh những đồ vật trong gia đình mình xem đồ vật nào cao hơn, đồ vật nào thấp hơn.**

☞ Chuẩn bị tiếp bài: Đơn vị đo độ dài – Trang 32 + 33