Chào mừng thầy cô và các em đến với môn Toán

Bài 24:
Luyện tập chung (tiết 2)

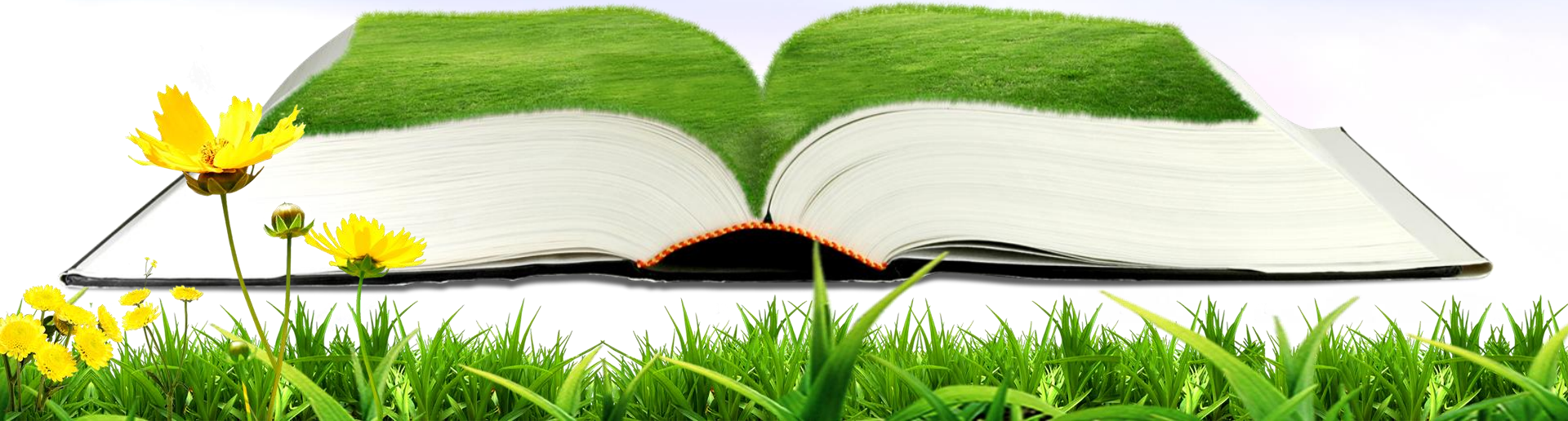

luyện tập

1 Số ?

a) 10 20 **30** 40 **50** 60

b) 1 3 5 **7** 9 **11**

c) 80 82 84 **86** **88** 90

d) 5 10 **15** 20 25 **30**

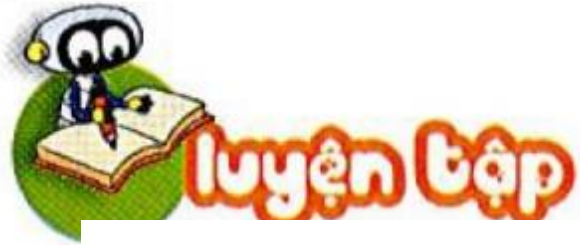

2 a) Tìm số lớn hơn trong mỗi cặp.

54 18

63 29

b) Tìm số bé hơn trong mỗi cặp.

70 61

17 45

KẾT NỐI TRI THỨC
VỚI CUỘC SỐNG

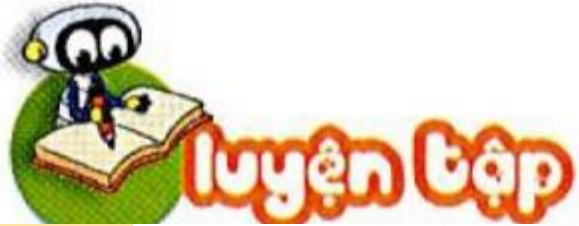

3 Tìm số lớn nhất, số bé nhất trong các số sau:

31, 35, 40

Số lớn nhất trong các số là số 40

Số bé nhất trong các số là số 31

Thư giãn

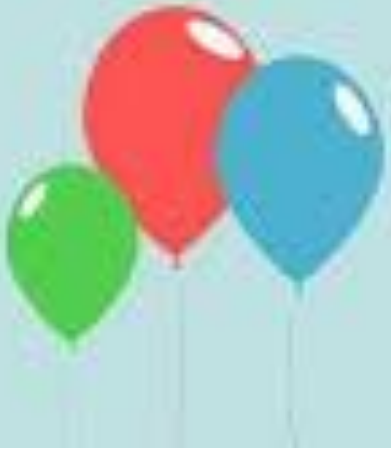

Vui đón Tết

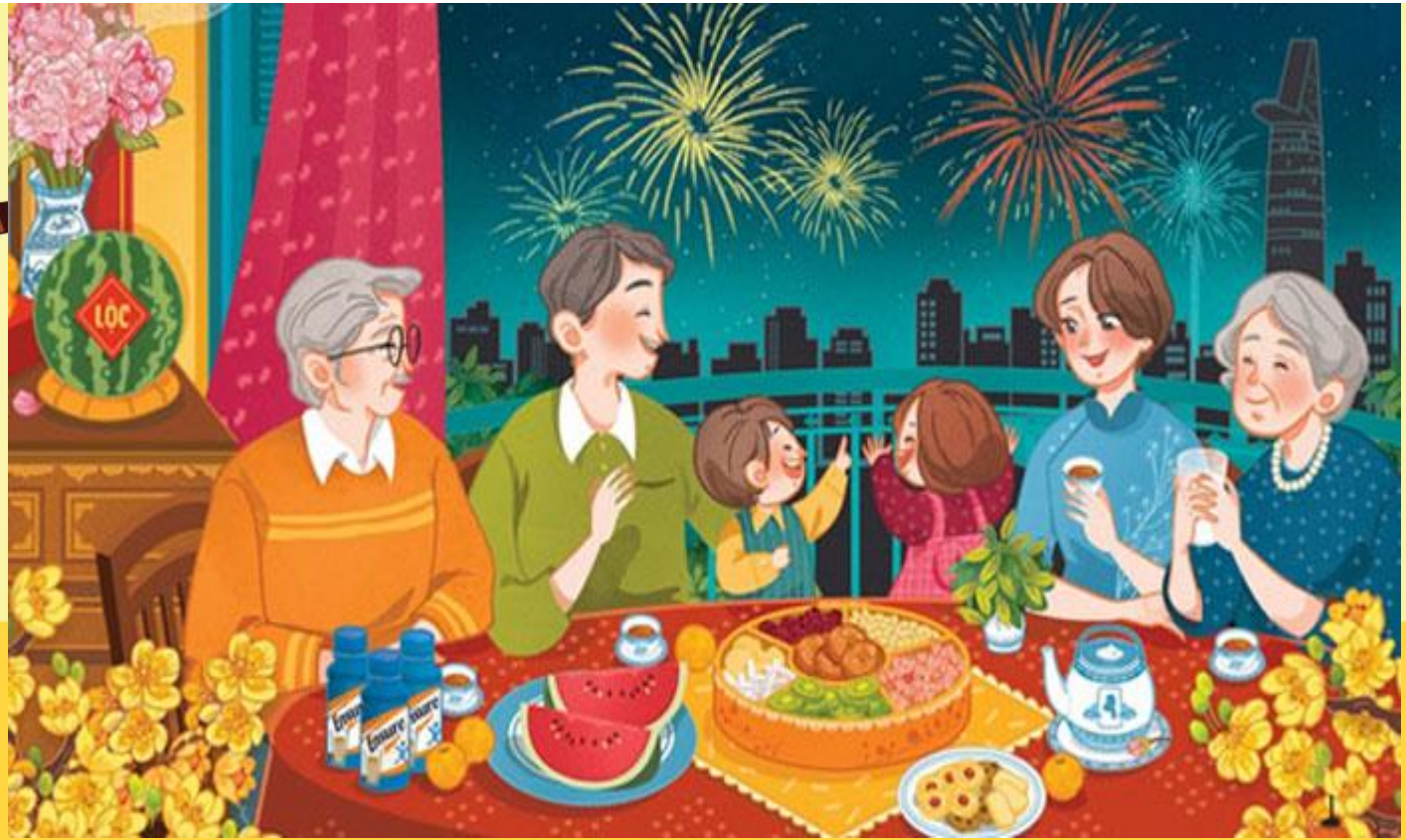

luyện tập

4 Chú mèo nghịch ngợm làm rách rèm. Tìm miếng rèm bị rách đó.

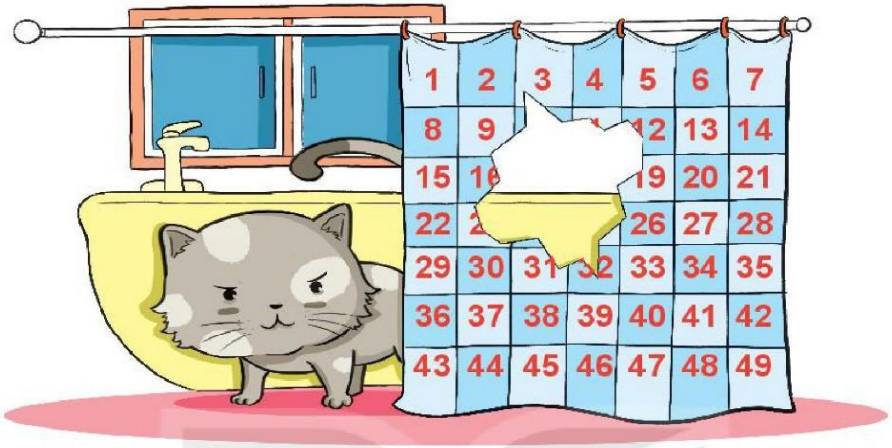

A

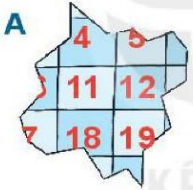

B

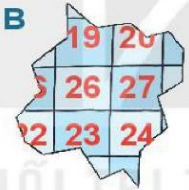

C

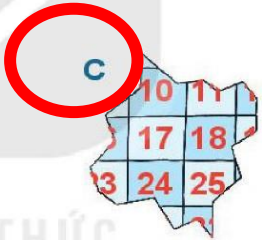

KẾT NỐI TRI THỨC

5 Em hãy giúp các bạn côn trùng lập các số có hai chữ số bằng cách sử dụng các tấm thẻ trên bàn.

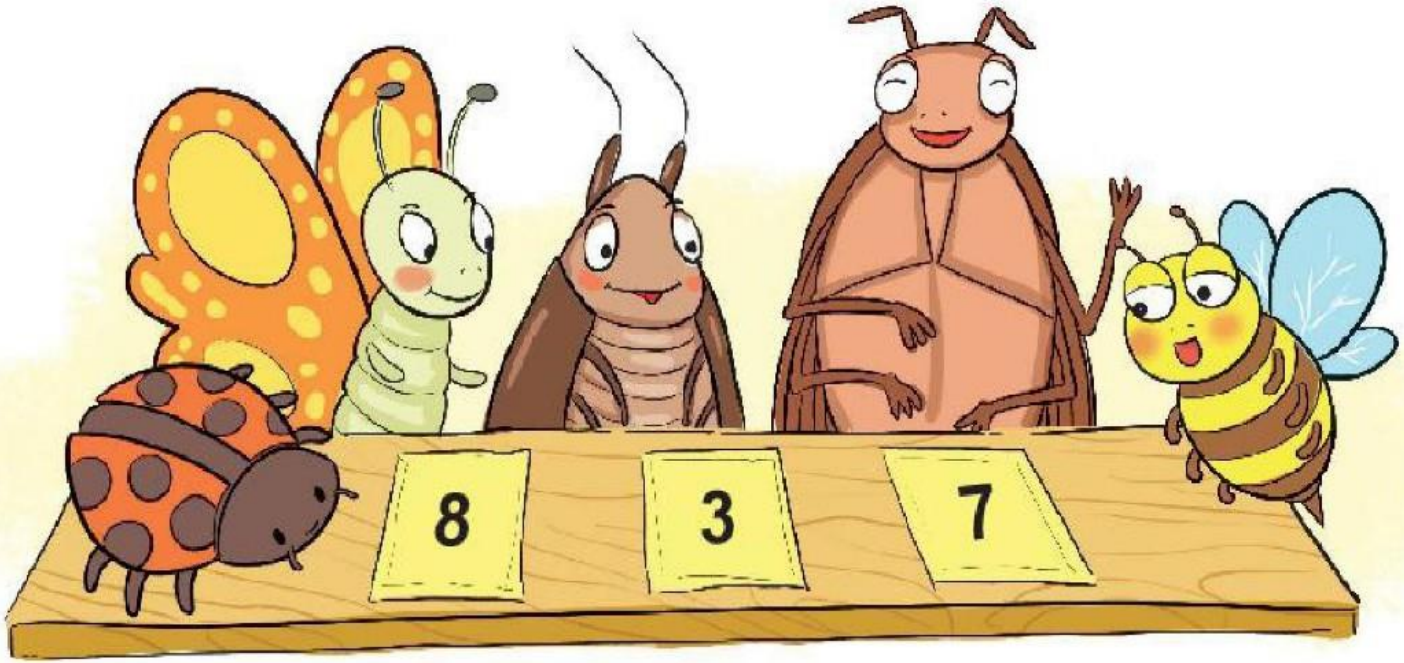

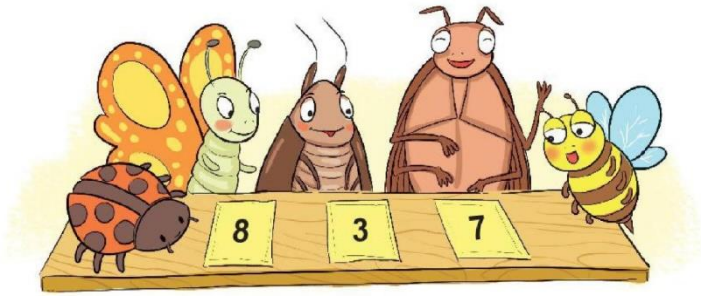

5 Em hãy giúp các bạn côn trùng lập các số có hai chữ số bằng cách sử dụng các tấm thẻ trên bàn.

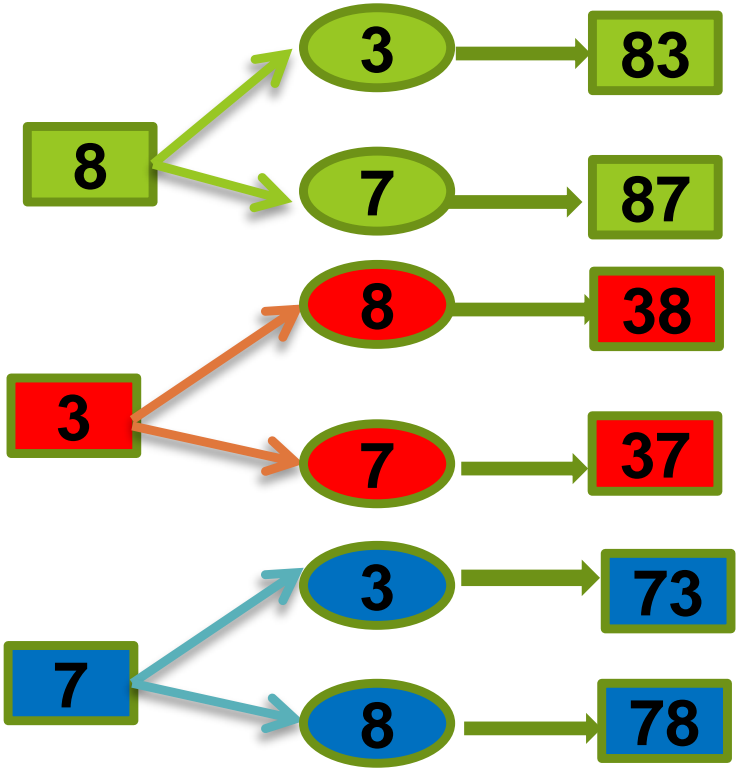

Vậy ta có thể lập được các số:
83; 87; 38; 37; 73; 78

Chào tạm biệt các con!