TRƯỜNG MẦM NON THẠCH BÀN
NĂM HỌC 2021- 2022

Lứa tuổi: 3-4 tuổi

PHIẾU TRÒ CHƠI HỌC TẬP

Bé hãytích vào số tương ứng với số bánh kẹo nhé

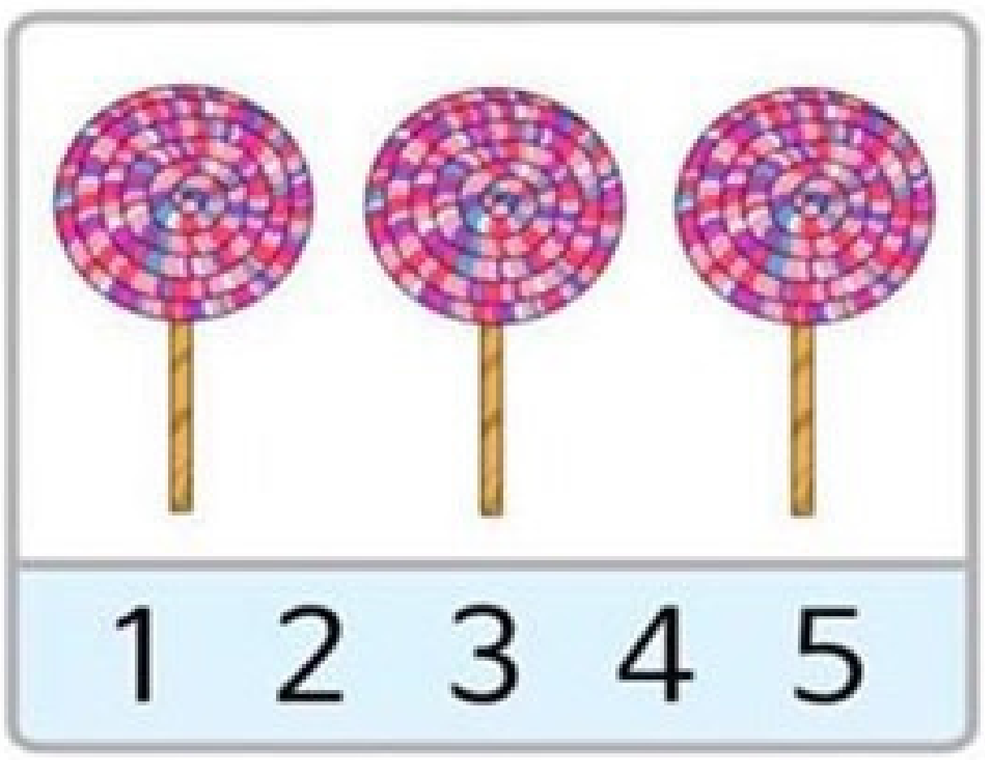

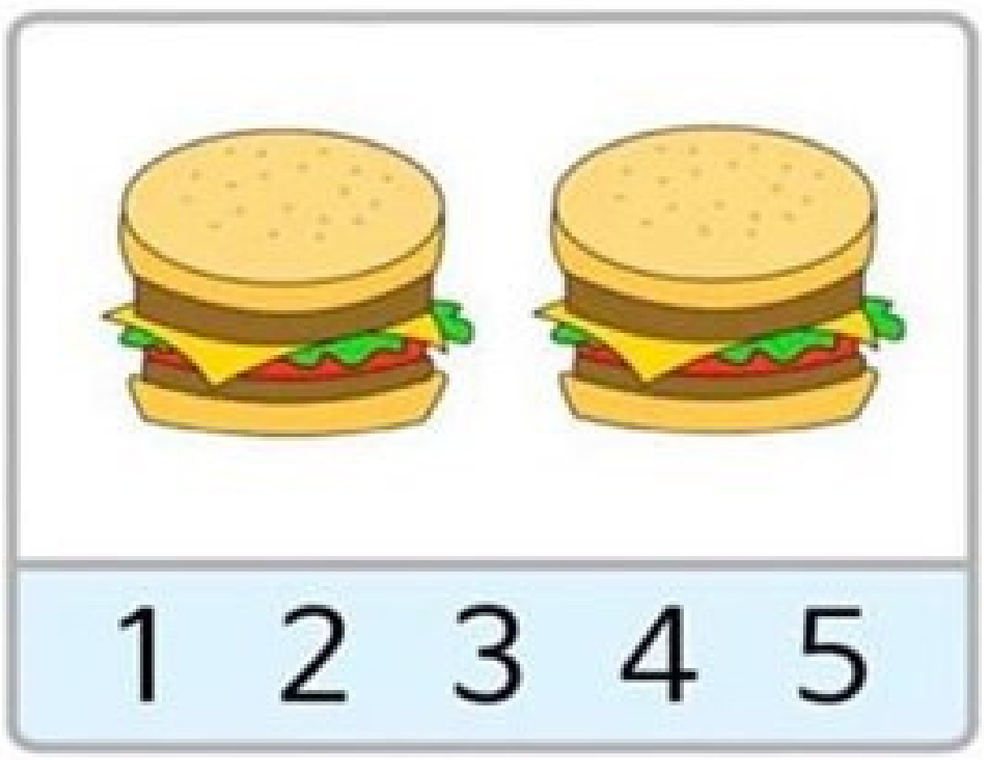

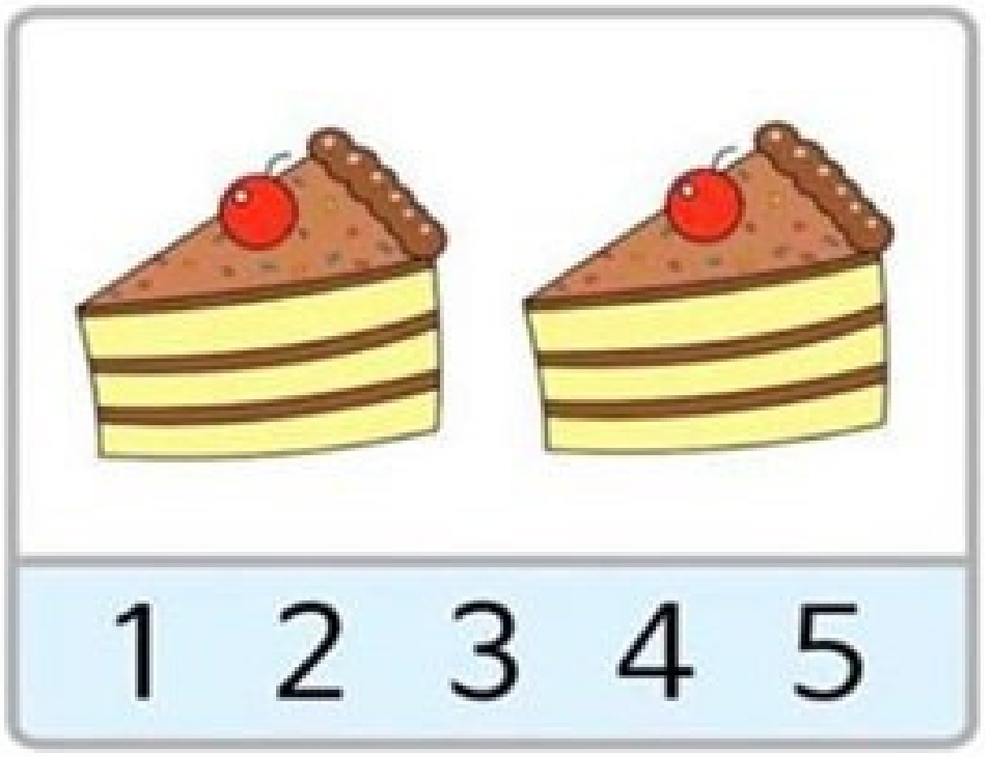

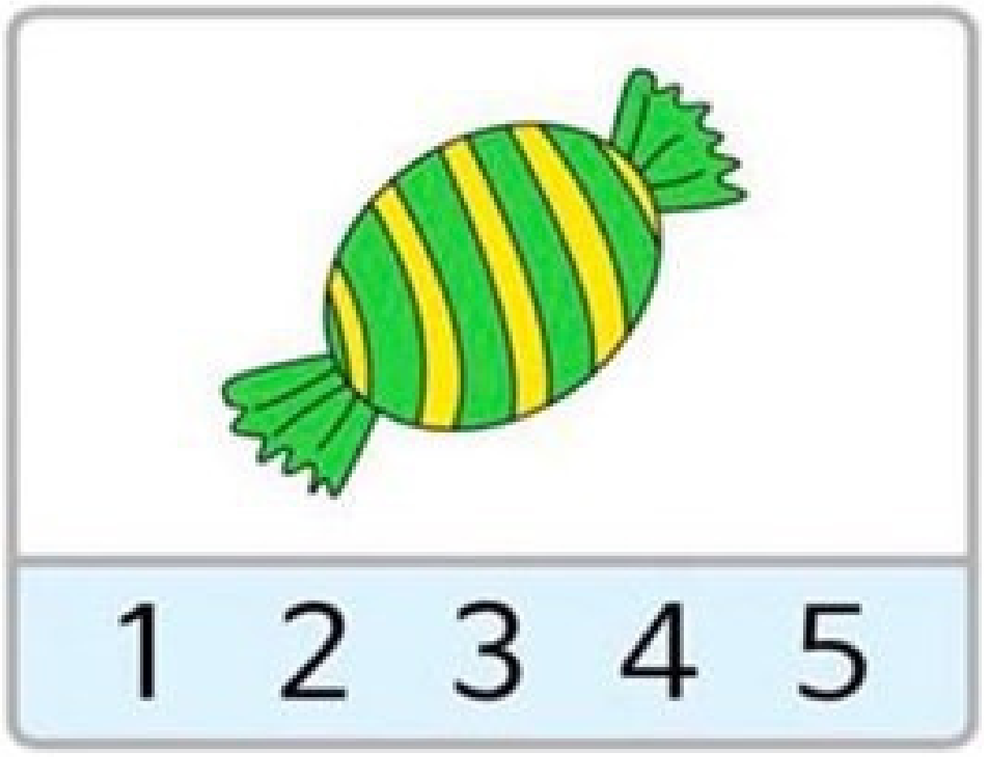

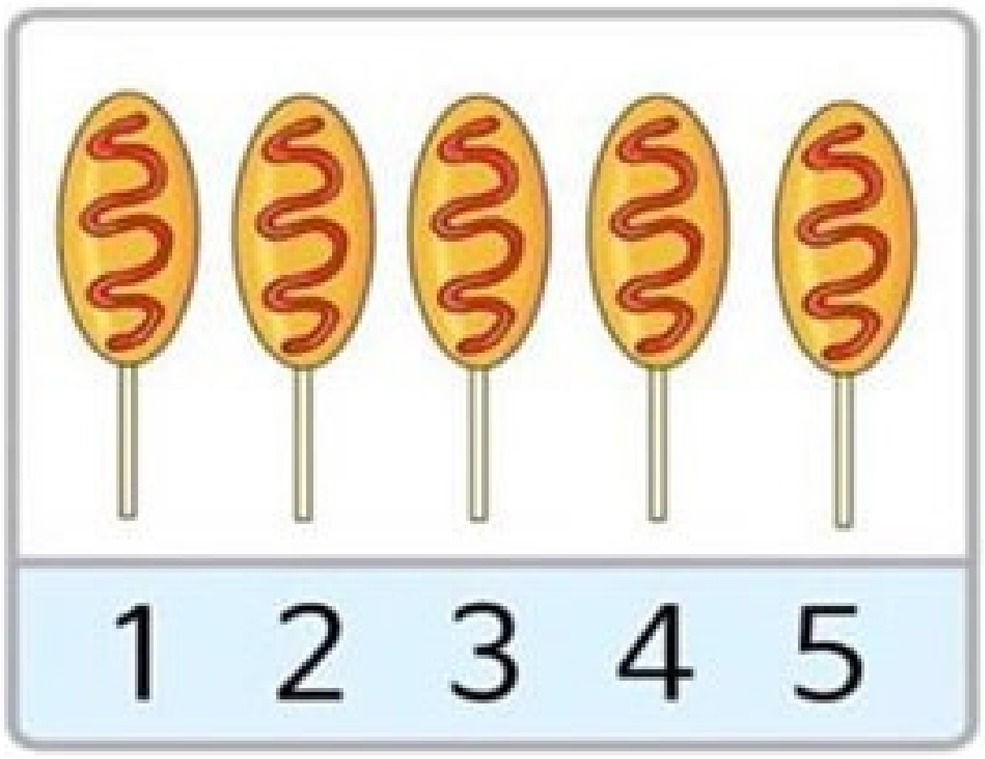

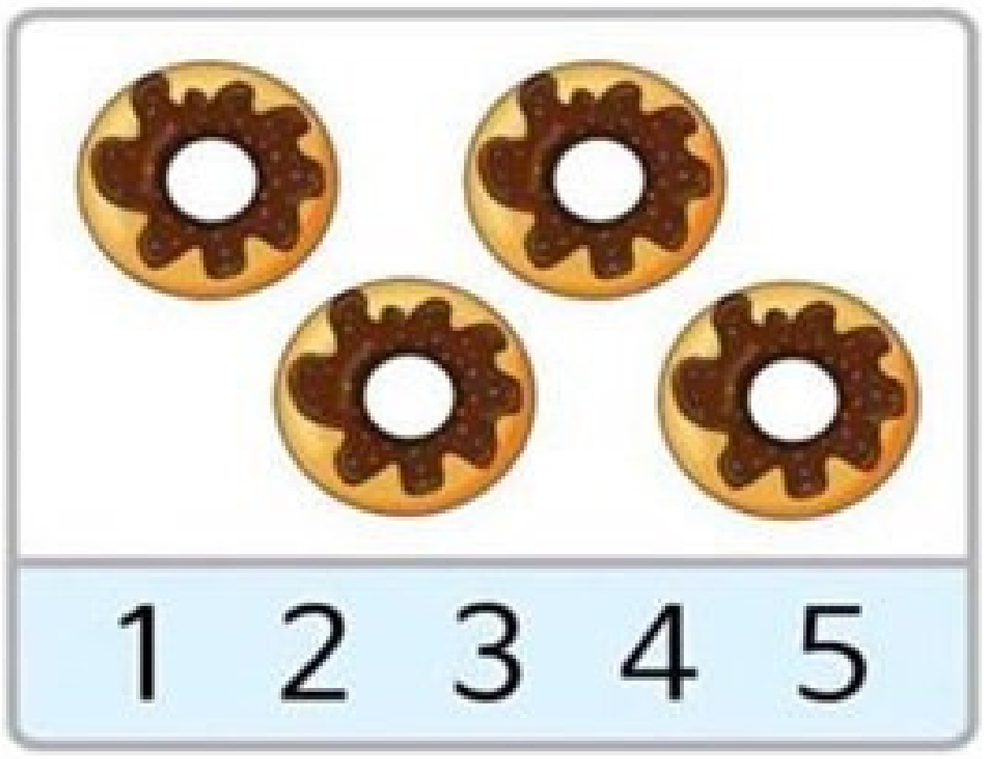

Bé hãy làm bài tập tại đây nhé:
https://www.liveworksheets.com/4-ig1093489mg